أولاً: أهم المفاهيم والمصطلحات:

التعداد السكاني	هو حصر شامل للسكان من حيث النوع والعمر ومحل الإقامة ومستوى التعليم والحالة الاجتماعية والوضع الاقتصادي.
الساعة السكانية	هي شاشة موجودة أعلى مبنى الجهاز المركزي للتعبئة العامة والإحصاء تظهر تقديرات عدد السكان المتزايد مع مرور الدقائق.
سكان الحضر	هم الذين يسكنون المدن ويعملون بالصناعة والتجارة والسياحة والخدمات التعليمية والصحية والمصرفية....
سكان الريف	هم الذين يسكنون القرى ويعملون بالزراعة وتربية الحيوانات.
البدو	هم الذين يعيشون بالصحاري المصرية ويمارسون حرفة الرعي.
الأمية الهجائية	هي عدم قدرة الفرد على القراءة أو الكتابة.
الأمية المعلوماتية (التكنولوجية)	هي عدم قدرة الفرد على تشغيل الأجهزة التكنولوجية والتواصل من خلالها أو الوصول إلى المعلومات.
اليوم الدولي لمحو الأمية	هو يوم (الثامن من شهر سبتمبر) من كل عام، وقد قامت منظمة اليونسكو بالاحتفال به لتنمية الوعي الدولي بأهمية محو الأمية.
السلطة القضائية	سلطة مستقلة تتولاها المحاكم المختلفة.
السلطة التنفيذية	يمثلها رئيس الجمهورية والحكومة والمحافظون.
السلطة التشريعية	يمثلها مجلس النواب ومجلس الشيوخ.
المجلس المحلي	مجلس منتخب يعاون المحافظ في إدارة شئون المحافظة.

ثانيًا: أكمل العبارات الآتية بما يناسبها من بنك الكلمات:

(السمسمية ـ حياة كريمة ـ السيرة الهلالية ـ الحضر ـ المنيا ـ التراث الثقافي ـ المغرب العربي ـ قنا ـ أون ـ جنوب سيناء ـ القرارات وفقًا للقوانين ـ الهيئة العامة لتعليم الكبار ـ متابعة جودة المرافق ـ أنماط السكان ـ سن القوانين ـ أسوان)

١ - ظهور المناطق العشوائية يعتبر من المشكلات التي تواجه سكان الحضر.

٢ - يؤثر عدم استواء السطح في التوزيع السكاني لمحافظة جنوب سيناء.

٣ - يُعد تحقيق التنمية الاقتصادية والتكامل بين السكان أحد نتائج تنوع أنماط السكان.

٤ - تحسين الدخل ورفع مستوى معيشة سكان الريف أحد أهداف مبادرة حياة كريمة.

٥ - يشتهر سكان الصعيد في مصر بتراث ثقافي خاص بهم وهو إنشاد السيرة الهلالية.

٦ - يطلق على القيم والتقاليد الاجتماعية التي تركها لنا الأجداد التراث الثقافي.

٧ - يتشابه سكان الإسماعيلية وبورسعيد في العزف على آلة السمسمية.

٨ - لهجة سكان واحة سيوة مشتقة من لهجة بلاد المغرب العربي.

٩ - المحافظة التي يقع بها متحف النوبة هي محافظة أسوان.

١٠ - أكثر المحافظات المصرية من حيث ارتفاع معدل الأمية هي محافظة المنيا.

١١ - أحد جهود الدولة للقضاء على مشكلة الأمية الهجائية إنشاء الهيئة العامة لتعليم الكبار.

١٢ - أول جامعة في التاريخ هي جامعة أون.

١٣ - أحد مهام الحكومة إصدار القرارات وفقًا للقوانين.

١٤ - أحد مهام مجلس النواب سن القوانين.

١٥ - تتعدد مهام المحافظ ومنها متابعة جودة المرافق.

ثالثًا: اكتب كلمة (صواب) أمام العبارة الصحيحة، وكلمة (خطأ) أمام العبارة غير الصحيحة:

١ - يعتبر تعداد ٢٠١٧م هو أول تعداد سكاني قامت به مصر. (خطأ)

٢ - تعتبر مدينة القاهرة إحدى المدن المليونية التي يرتفع بها عدد السكان. (صواب)

٣ - تطور التخطيط العمراني في المدن نتيجة الهجرة القادمة من الريف. (خطأ)

٤ - كثرة الإنجاب والزواج المبكر من المشكلات التي يعاني منها سكان الريف. (صواب)

٥ - تسعى الدولة لضبط متوسط عدد أفراد الأسرة في الريف المصري. (صواب)

٦ - يشتهر سكان الوجه البحري بإنشاد السيرة الهلالية. (خطأ)

٧ - أنشأت اليونسكو متحفًا للتراث النوبي في محافظة الأقصر. (خطأ)

٨ - احتفل المصريون القدماء بأعياد ما زلنا نحتفل بها الآن منها عيد شم النسيم. (صواب)

٩ - تستطيع الاستمتاع بأنغام السمسمية عندما تتوجه إلى مدن القناة. (صواب)

١٠ - ثاني أعلى محافظات مصر من حيث الأمية هي محافظة البحر الأحمر. (خطأ)

١١ - ينتشر الجهل والأمية نتيجة لعدم الاهتمام بالتعليم. (صواب)

١٢ - زيادة معدلات الجريمة تنتج عن انتشار البطالة. (صواب)

١٣ - تخضع السلطة التنفيذية للرقابة من السلطة التشريعية. (صواب)

١٤ - تشترك الحكومة مع رئيس الجمهورية في وضع الخطة العامة للدولة. (صواب)

١٥ - يقابل منصب الوزير في مصر القديمة منصب رئيس الوزراء حاليًا. (صواب)

رابعًا: اختر الإجابة الصحيحة مما بين القوسين:

١ - يشرف الجهاز المركزي للتعبئة العامة والإحصاء على إجراء .....

(الانتخابات البرلمانية - تعيينات المحافظين - التعداد السكاني - الانتخابات الرئاسية)

٢ - يرتفع مستوى المعيشة في الحضر نتيجة لانخفاض نسبة .....

(العشوائيات - التلوث - الازدحام - الأمية)

٣ - يشتهر بدو سيناء بتنظيم سباقات ..... (الغوص - الغناء - الهجن - العزف)

٤ - عثر على لوحة منقوشة تمثل حورس وهو يُعلم الملك أمنحتب الثالث فن .....

(التحطيب - الرسم - الغناء - النحت)

٥ - أعلى محافظات مصر من حيث الأمية محافظة .....

(بني سويف - أسيوط - المنيا - القاهرة)

٦ - عدم قدرة الفرد على القراءة والكتابة تعد .....

(بطالة - فقرًا - أمية هجائية - أمية معلوماتية)

٧ - تؤدي الأمية إلى انتشار .....

(الجهل والخرافات - التقدم التكنولوجي - المصانع - المدارس)

٨ - أول جامعة مصرية قديمة تسمى جامعة ..... (نفر - رع - حورس - أون)

٩ - استطاع المصري القديم الكتابة على أوراق نبات .....

(الكتان - السنط - البردي - الصبار)

١٠ - اخترع المصريون القدماء الكتابة .....

(اليونانية - الصينية - الهيروغليفية - المسمارية)

١١ - اهتم المصريون القدماء بالتعليم فأنشأوا .....

(المقابر - المدارس - القصور - المساكن)

١٢ - المجلس الذي يؤخذ برأيه في معاهدات الصلح يعرف بمجلس .....

(الشورى - الأمن - الدولة - الشيوخ)

١٣ - الشخص الذي يشرف على تنفيذ المشروعات التنموية في المحافظة يعرف بـ.....

(الوزير - رئيس مجلس الوزراء - المحافظ - محافظ البنك المركزي)

١٤ - السلطة القضائية سلطة مستقلة تتولاها .....

(مجلس الوزراء - مجلس النواب - مجلس الشيوخ - المحاكم المتنوعة)

١٥ - الشخص الذي يتولى منصبه عن طريق التصويت له في انتخابات عامة يعرف بـ .....

(رئيس الوزراء - الوزير - رئيس الجمهورية - المحافظ)

خامسًا: الأسئلة المقالية:

(أ) بم تفسر؟:

١ - أهمية التعداد السكاني.

- لتحديد الخدمات التي يحتاجها السكان في الحاضر والمستقبل.

٢ - محافظة جنوب سيناء أقل محافظات الجمهورية من حيث عدد السكان.

- بسبب صعوبة مظاهر السطح وندرة موارد المياه بها.

٣ - محافظة القاهرة أعلى محافظات الجمهورية من حيث عدد السكان.

• لأنها عاصمة الدولة.

٤ - زيادة عدد أفراد الأسرة بين سكان الريف عن الحضر.

• بسبب كثرة الإنجاب - الزواج المبكر للإناث.

٥ - انخفاض نسبة الأمية في المحافظات الحضرية.

• بسبب انتشار المدارس والجامعات في هذه المحافظات.

• لارتفاع مستوى المعيشة.

٦ - ظهور العشوائيات في المحافظات الحضرية.

• بسبب هجرة سكان الريف إلى المدن.

٧ - الاحتفال بعيد السياحة في واحة سيوة.

• لأنه يوافق موسم حصاد التمور والزيتون وهما المورد الرئيسي لاقتصاد الواحة.

٨ - يعتبر التراث النوبي جزءًا من الحضارة المصرية.

• لأنه امتداد للحضارة المصرية القديمة، فقد تناقل سكان النوبة اللغة النوبية عبر الأجيال وهي أقرب اللغات إلى اللغة المصرية القديمة.

٩ - كان للغة النوبية دور مهم في حرب أكتوبر ١٩٧٣م.

• حيث استخدمها الجيش كشفرة للتواصل بين قياداته والفرق العسكرية المصرية في سيناء.

١٠ - قيام اليونسكو بإنشاء متحف النوبة في ١٩٩٧م.

• لعرض التاريخ والحضارة النوبية.

١١ - أهمية التراث الثقافي بالنسبة للاقتصاد المصري.

• يؤدي إلى تنشيط السياحة وتوفير فرص العمل وزيادة الدخل القومي.

١٢ - إنشاء متحف السيرة الهلالية في محافظة قنا عام ٢٠١٥م.

• حفاظًا على تراث صعيد مصر والذي يشتهر بإنشاد السيرة الهلالية التي تقدم على لسان «الراوي» وهو يعزف على الربابة.

١٣ - أهمية الكتابة الهيروغليفية عند المصريين القدماء.

• لأنها ساعدت على تسجيل أخبارهم وأحداثهم.

١٤ - انتشار الأمية في مصر.

• بسبب الزيادة السكانية، ضعف المستوى الاقتصادي للأسر، عدم الالتحاق بالمدارس أو التسرب منها.

١٥ - أهمية الحكومة في نظام الحكم المصري.

• تقوم بمعاونة الرئيس في إدارة شئون الدولة وتشترك معه في وضع الخطة العامة للدولة والإشراف على تنفيذها، كما أنها تصدر القرارات وفق القانون، وتقوم بإعداد الموازنة العامة.

١٦ - أهمية السلطة القضائية.

• تصدر الأحكام في ضوء القوانين ليسود العدل.

١٧ - أهمية مجلس النواب في مصر.

• يقوم بسن القوانين في الدولة.

١٨ - أهمية المجلس المحلي.

• يقوم بمعاونة المحافظ في إدارة شئون المحافظة.

١٩ - أهمية منصب المحافظ.

• يقوم بإدارة شئون المحافظة وحفظ الأمن والنظام بها ومتابعة جودة المرافق والخدمات العامة كالتعليم والصحة والكهرباء والنظافة وتوفير فرص العمل لأبنائها.

(ب) ما النتائج المترتبة على ما يلي:

١ - التنوع السكاني في مصر.

• أدى التنوع إلى تحقيق التكامل بين السكان، وتبادل المنتجات وتحقيق التنمية في جميع المجالات الاقتصادية.

٢ - زيادة معدلات المواليد يوميًا.

• أدى إلى زيادة أعداد سكان مصر باستمرار.

٣ - هجرة سكان الريف إلى المدن.

• ظهور العشوائيات في المدن.

٤ - قلة الخدمات وفرص العمل بالريف المصري.

• انخفاض مستوى المعيشة.

٥ - انتشار الأمية في المجتمع.

• تؤدي الأمية إلى انتشار الجهل والخرافات بين الناس، تقلل من فرص الحصول على عمل؛ فتنتشر البطالة والفقر.

(ج) دلل على صحة العبارة:

١ - يعاني سكان الريف من مشكلات عديدة.

• الدليل هو: انخفاض مستوى المعيشة بسبب نقص الخدمات ونقص فرص العمل.

• قيام الدولة بإطلاق مبادرات لتنمية الريف مثل «حياة كريمة».

٢ - تبذل الدولة جهودًا لتحسين مستوى معيشة سكان البدو.

• الدليل هو: قيام الدولة ببناء المساكن لهم، توفير فرص العمل في مجالي الزراعة والتعدين.

٣ - تساهم سباقات الهجن في زيادة الدخل القومي.

• الدليل أنها تسهم في تنشيط السياحة من خلال حضور العديد من الوفود العربية للمشاركة.

٤ - اهتم المصريون القدماء بالتعليم.

• الدليل هو: اختراعهم للكتابة الهيروغليفية، إنشاء المدارس، إنشاء جامعة أون وهي أول جامعة في التاريخ.

٥ - قامت الدولة بالعديد من الجهود للقضاء على الأمية الهجائية.

- الدليل هو: إنشاء الهيئة العامة لتعليم الكبار ومحو الأمية عام ١٩٩٢م.
- إنشاء المدارس للاستيعاب الكامل للأطفال ومواجهة التسرب.
- إطلاق العديد من المبادرات المجتمعية، زيادة وعي الأفراد بأهمية التعليم.

٦ - يتكون نظام الحكم في مصر من عدة سُلطات.

- حيث يتكون من السلطة التنفيذية والسلطة التشريعية والسلطة القضائية.

(د) قارن بين:

١ - الفنون الشعبية في مدن القناة - الفنون الشعبية في صعيد مصر.

الفنون الشعبية في مدن القناة	الفنون الشعبية في صعيد مصر
يشتهر سكان مدن القناة بـ: • الأغاني المرتبطة بآلة السمسمية. • رقصة البمبوطية الفلكلورية الشعبية.	يشتهر سكان الصعيد بـ: • العزف على الربابة وإنشاد السيرة الهلالية. • يشتهرون بفن التحطيب.

٢ - مهام كل من: رئيس الجمهورية حديثًا - الملك (حاكم البلاد) قديمًا.

منصب رئيس الجمهورية حديثًا	منصب الملك قديمًا
• الحفاظ على أمن الوطن. • يرعى مصالح الشعب. • يمثل مصر محليًا ودوليًا.	• إدارة شئون البلاد. • عقد المعاهدات. • إصدار القوانين.

٣ - المحافظ في العصر الحديث - حاكم الإقليم قديمًا.

المحافظ في العصر الحديث	حاكم الإقليم قديمًا
الشخص المسئول عن إدارة شئون المحافظة ويقوم بـ: • حفظ الأمن والنظام بها. • متابعة جودة المرافق والخدمات العامة كالتعليم والصحة والكهرباء والنظافة. • توفير فرص عمل لأبناء المحافظة.	الشخص المسئول عن الإقليم ويقوم بـ: • الاهتمام بشئون الإقليم. • الحفاظ على أمن الإقليم. • الإشراف على تنفيذ المشروعات في الإقليم.

أولًا: أهم المفاهيم والمصطلحات:

التراث الطبيعي	يشمل المعالم أو المواقع الطبيعية الجميلة ذات القيمة العالية التي لم يتدخل الإنسان في صناعتها أو التأثير فيها.
التراث الثقافي	كل ما تركه لنا الأجداد وتم توارثه عبر الأجيال، ويشمل كلًّا من الصناعات والحرف التراثية وعادات وتقاليد الشعوب في المأكل والملبس والفنون الشعبية وكذلك الأماكن السياحية والأثرية مثل المعابد والأهرامات والقلاع والمساجد والكنائس والأديرة.
منظمة اليونسكو	هي منظمة الأمم المتحدة وتهتم بمجالات التربية والعلوم والثقافة.
البعث والخلود	العودة إلى الحياة بعد الموت وعيش حياة أبدية لا موت بعدها.
السياحة الثقافية	تتمثل في زيارة الأماكن التاريخية والثقافية.
السياحة الترفيهية	تتمثل في زيارة الأماكن الطبيعية الخلابة.
السياحة العلاجية	تتمثل في زيارة أماكن عيون المياه الكبريتية والرمال الساخنة.
سياحة المؤتمرات والمهرجانات	تتمثل في زيارة السياح لمصر لحضور المؤتمرات والمهرجانات والمعارض.

ثانيًا: أكمل العبارات الآتية بما يناسبها من بنك الكلمات:

(الآثار ـ عمر بن الخطاب ـ ضوء (فلاش) الكاميرا ـ رأس محمد ـ الزمالك ـ الغزلان ـ السد العالي ـ جبل سيناء ـ السياحة ـ الإسكندرية ـ الجيزة ـ القاهرة ـ شرم الشيخ ـ الترفيهية ـ شارع المعز ـ المؤتمرات والمهرجانات)

١ - يضم التراث الطبيعي في مصر محمية رأس محمد.

٢ - تقع محمية الغابة المتحجرة في محافظة القاهرة.

٣ - تتميز محمية وادي الريان بوجود الحيوانات البرّية كالثعالب الصحراوية و الغزلان.

٤ - ساهمت منظّمة اليونسكو في إنقاذ معبد إيزيس من الغرق بعد بناء السد العالي.

٥ - تقع منطقة «أبو مينا» في الإسكندرية.

٦ - يقع دير سانت كاترين عند سفح جبل سيناء.

٧ - المدينة التي اختارتها منظّمة اليونسكو كأفضل مدينة سلام على مستوى العالم هي شرم الشيخ.

٨ - بُني جامع عمرو بن العاص في عهد الخليفة عمر بن الخطاب رضي الله عنه.

٩ - يقع برج القاهرة في جزيرة الزمالك.

١٠ - تُعد سياحة السفاري نموذجًا للسياحة الترفيهية.

١١ - إقامة معرض القاهرة الدولي للكتاب يهدف إلى تنشيط سياحة المؤتمرات والمهرجانات.

١٢ - المصدر الأول للعملات الأجنبية في مصر هي السياحة.

١٣ - يفضل عند زيارة المناطق الأثرية عدم استخدام ضوء (فلاش) الكاميرا.

١٤ - أصدرت الدولة قوانين تُجرم الاتجار في الآثار.

١٥ - يهدف مشروع تطوير القاهرة التاريخية إلى صيانة عدة مناطق منها شارع المعز.

ثالثًا: اكتب كلمة (صواب) أمام العبارة الصحيحة، وكلمة (خطأ) أمام العبارة غير الصحيحة:

١ - يُعد مؤتمر المناخ (COP27) في مدينة شرم الشيخ سياحة ترفيهية. (خطأ)

٢ - تُعد قلعة صلاح الدين من مواقع التراث الطبيعي. (خطأ)

٣ - تُعد زيارة السياح للعيون الكبريتية في واحة سيوة سياحة علاجية. (صواب)

٤ - ساهمت منظمة اليونسكو في إنقاذ معبد أبو سمبل الكبير. (صواب)

٥ - ترجع منطقة «أبو مينا» إلى فترة الحكم اليونانية لمصر. (خطأ)

٦ - قامت الدولة بتطوير طريق الكباش في الأقصر. (صواب)

٧ - اعتبرت اليونسكو الغردقة أفضل مدينة للسلام في العالم. (خطأ)

٨ - بنى عمر بن الخطاب جامعه المعروف في حي مصر القديمة. (خطأ)

٩ - تم بناء الكنيسة المعلقة على الأبراج الجنوبية لحصن بابليون. (صواب)

١٠ - تُعد دار الأوبرا وخان الخليلي من أماكن السياحة الترفيهية. (خطأ)

١١ - يُعد الحفاظ على البيئة ومواردها الطبيعية من أهداف السياحة المستدامة. (صواب)

١٢ - تُعد السياحة أحد الأنشطة الاقتصادية التي تزيد من الدخل القومي. (صواب)

١٣ - تُعد الكتابة أو الرسم على الآثار لتخليد الذكرى أمرًا جيدًا. (خطأ)

١٤ - تنظيم التنقيب والبحث عن الآثار والإشراف عليه يُعد من مسئوليات الأفراد. (خطأ)

١٥ - تُعد مدينة القاهرة التاريخية من أبرز المدن التراثية على مستوى العالم. (صواب)

رابعًا: اختر الإجابة الصحيحة مما بين القوسين:

١ - أحد معالم التراث الطبيعي في الفيوم محمية.....

(رأس محمد - سالوجا - وادي الريان - الغابة المتحجرة)

٢ - شيدت قلعة صلاح الدين في جنوب سيناء على جزيرة .....

(شدوان - الزمالك - تيران - فرعون)

٣ - المنظمة التي اهتمت بالاحتفال بالتراث العالمي هي.....

(اليونيسيف - اليونسكو - الفاو - السياحة)

٤ - يقع معبد إيزيس على جزيرة .....

(شدوان - غزال - فيلة - الزمالك)

٥ - تتعرض منطقة «أبو مينا» لخطر .....

(ارتفاع منسوب المياه – الحرارة – تآكل التربة والمباني – الجفاف)

٦ - أحد الأديرة التي تم إدراجها على قائمة التراث العالمي وهو دير .....

(سانت كاترين - أبو مينا - الأنبا بيشوي - أبو مقار)

٧ - يُعد حصن بابليون أحد آثار الحضارة .....

(اليونانية – المصرية – الرومانية – القبطية)

٨ - تم تصميم برج القاهرة على شكل زهرة .....

(البردي – الياسمين – القرنفل – اللوتس)

٩ - أمر بنحت تمثال أبو الهول الملك .....

(خوفو – مينا – خفرع – منكاورع)

١٠ - يقع في قلب مدينة الفسطاط .....

(المتحف القومي للحضارة المصرية – المتحف الإسلامي – معبدا أبو سمبل الكبير والصغير – معبد إيزيس)

١١ - قيامك بزيارة المتاحف يُعد سياحة .....

(علاجية – ترفيهية – ثقافية – مؤتمرات)

١٢ - إحدى مناطق السياحة العلاجية .....

(الأهرامات – شارع المعز – عيون موسى – المتاحف)

١٣ - إحدى المناطق الأثرية في مدينة القاهرة منطقة .....

(الأهرامات – أبو مينا – الأزهر – جزيرة فيلة)

١٤ - يشمل تطوير منطقة القاهرة التاريخية تطوير مسار العائلة المقدسة بحي .....

(شبرا – المطرية – عابدين – المرج)

١٥ - تسعى الدولة لتطوير منطقة الأهرامات وتحويلها إلى .....

(قلعة تاريخية – متحف مفتوح – منطقة ألعاب – منطقة ترفيه)

خامسًا: الأسئلة المقالية:

(أ) بم تفسر؟:

١ - قام صلاح الدين ببناء قلعة في مدينة طابا.

• لحماية الطرق البرية والبحرية بين مصر وجيرانها، وتأمين خليج العقبة والبحر الأحمر من الأعداء.

٢ - إنشاء سور مجرى العيون.

• ليحمل المياه التي ترفعها السواقي من نهر النيل، حتى تصل إلى قلعة صلاح الدين بالقاهرة.

٣ - إدراج منطقة «رأس محمد» كمحمية طبيعية.

• لتميزها بوجود الشعاب المرجانية والأسماك الملونة والسلاحف البحرية المهددة بالانقراض والعديد من الأحياء المائية النادرة.

٤ - أهمية محمية الغابة المتحجرة.

• لأنها تحتوي على مجموعة من الأشجار المتحجرة على شكل قطع صخرية ذات مقاطع أسطوانية تتجمع مع بعضها البعض على شكل غابة.

٥ - يحافظ سكان الفيوم على محمية وادي الريان.

• لأنها تُعد مصدر دخل لهم من السياحة كما تمثل تراثًا طبيعيًا يميز محافظتهم.

٦ - أهمية إدراج المواقع الأثرية والسياحية على قائمة التراث العالمي لليونسكو.

• لأنها تزيد معرفة المواطنين بالتراث الثقافي والطبيعي في وطنهم وحمايته والمحافظة عليه.

• لتحفيز دول العالم على اتخاذ الإجراءات اللازمة لحماية المواقع التراثية الثقافية والطبيعية وتطويرها.

• لأن اليونسكو تدعم السياحة إلى مناطق التراث العالمي التي حددتها في قائمتها.

• لتعميق شعور المواطنين بالانتماء لمجتمعهم وتاريخهم.

٧ - تعرض معبدا أبو سمبل الكبير والصغير ومعبد إيزيس للغرق.

• بسبب بناء السد العالي.

٨ - اختيار مدينة القاهرة التاريخية ضمن قائمة التراث العالمي لليونسكو.

• لأنها تتميز بتعدد الآثار والمباني التاريخية التي تعبر عن تاريخها الطويل بصفتها عاصمة سياسية وثقافية وتجارية ودينية عريقة.

٩ - تصنف اليونسكو منطقة «أبو مينا» منطقةً مهددة بالخطر.

• لتعرضها لخطر تآكل التربة والمباني.

١٠ - تعتبر محمية وادي الحيتان موقع تراث طبيعي عالمي.

• لأنها تحتوي على هياكل عظمية لحيتان ضخمة وحفريات لأسماك أخرى كانت تعيش في تلك المنطقة قبل ٤٠ مليون سنة حيث كان يغطيها البحر قديمًا، كما يوجد فيها كائنات حية متنوعة كالصقور والثعالب والغزلان.

١١ - تعد مدينة شرم الشيخ من المناطق السياحية المهمة في مصر.

• لأنها تتميز بمناخها المعتدل ومناظرها الطبيعية الخلابة مثل الجبال الشاهقة، ومياه البحر الأحمر الصافية، والشعاب المرجانية الملونة.

١٢ - أمر الملك خفرع بنحت تمثال أبو الهول.

• ليكون رمزًا للقوة ولحماية الأهرامات (مقابر الملوك) من السرقة.

١٣ - منطقة مجمع الأديان منطقة سياحية مهمة.

• لأنها تضم مجموعة من الآثار الرومانية واليهودية والقبطية والإسلامية.

١٤ - سُميت الكنيسة المعلقة بهذا الاسم.

• لأنها بنيت على الأبراج الجنوبية من حصن بابليون وترتفع عدة أمتار عن سطح الأرض.

١٥ - يُعد المتحف القومي للحضارة المصرية الأول من نوعه في مصر والعالم العربي.

• لأن به قطعًا أثرية تساعد الزائر على فهم الحضارة المصرية عبر العصور المختلفة من (العصر المصري القديم واليوناني والروماني والقبطي والإسلامي حتى العصر الحديث والمعاصر).

١٦ - تُعد مكتبة الإسكندرية من أماكن السياحة الثقافية في مصر.

• لأنها تضم العديد من الكتب والمؤلفات النادرة.

١٧ - ازدهار السياحة العلاجية بمصر.

• لوجود العديد من أماكن عيون المياه الكبريتية والرمال الساخنة التي تستخدم في الاستجمام والعلاج.

١٨ - أهمية السياحة للاقتصاد المصري.

• توفر فرص عمل للشباب.

• تسهم بنحو ١٢ ٪ من إجمالي الدخل القومي.

• تُعد المصدر الأول للعملات الأجنبية.

١٩ - تدعم مصر السياحة المستدامة.

• للحفاظ على البيئة والموارد الطبيعية من خلال ترشيد استهلاك الطاقة والمياه في المنشآت السياحية.

٢٠ - قيام الدولة بتطوير منطقة الأهرامات.

• لتحويلها لمتحف مفتوح وذلك لاسترجاع الصورة التاريخية للمنطقة وتعظيم قيمتها الأثرية.

(ب) ما النتائج المترتبة على ما يلي:

١ - إدراج بعض المناطق الأثرية والسياحية على قائمة التراث العالمي لليونسكو.

• يساعد على زيادة الدخل القومي للدولة وتنمية السياحة في مصر.

٢ - اهتمام منظمة اليونسكو بآثار النوبة.

• إنقاذ المنظمة لمعبدي أبو سمبل الكبير والصغير ومعبد إيزيس من الغرق بمياه النيل بعد بناء السد العالي ونقلهما إلى موقعهما الحالي.

٣ - اعتقاد المصريين القدماء في البعث والخلود.

• بناء الأهرامات لدفن الملوك وكل الأشياء التي سوف يحتاجون إليها بعد البعث في حجرة داخل الهرم.

٤ - إصدار الدولة قوانين تجرم الاتجار بالآثار أو الاعتداء عليها.

• الحفاظ على الآثار ومنع تداولها بشكل غير قانوني.

(ج) دلل على صحة العبارة:

١ - تلعب منظمة اليونسكو دورًا مهمًا في الحفاظ على التراث العالمي.

• الدليل: تختار الأماكن الفريدة والمميزة لتكون ضمن قائمتها للتراث العالمي، ساهمت في ترميم صنعاء القديمة، وأنقذت معبدي أبو سمبل ومعبد إيزيس من الغرق، وقد خصصت يومًا عالميًا للاحتفال بالتراث.

٢ - تعدُّد أنواع السياحة على أرض مصر.

• الدليل: على ذلك أننا نجد في مصر السياحة الثقافية والسياحة الترفيهية والسياحة العلاجية وسياحة المؤتمرات والمهرجانات.

٣ - تهتم مصر بسياحة المؤتمرات والمهرجانات.

• الدليل: استضافة مصر للعديد من المؤتمرات مثل مؤتمر النقل الذكي للشرق الأوسط وإفريقيا ومؤتمر المناخ (COP27) في مدينة شرم الشيخ في نوفمبر ٢٠٢٢م.

٤ - تقوم الدولة المصرية بجهود عديدة لتنمية السياحة.

• الدليل: إنشاء وتطوير المنشآت السياحية مثل القرى السياحية والفنادق، استخدام الأساليب التكنولوجية في التسويق السياحي، تطوير وسائل النقل والمواصلات، صيانة المناطق الأثرية وترميمها، دعم السياحة المستدامة.

٥ - تقوم الدولة المصرية بجهود عديدة للحفاظ على المناطق الأثرية والسياحية.

• الدليل: إصدار قوانين تجرم الاتجار بالآثار أو الاعتداء عليها - تنظيم عملية البحث والتنقيب عن الآثار والإشراف عليها وترميم الآثار بواسطة المتخصصين وتطوير المناطق الأثرية مثل مشروع تطوير مدينة القاهرة التاريخية.

(د) ما العلاقة بين؟:

١ - الفيضان وموقع بناء الأهرامات وأبو الهول.

• بنى المصريون القدماء الأهرامات الثلاثة على هضبة مرتفعة في محافظة الجيزة غرب نهر النيل لتكون بعيدة عن الفيضان.

٢ - السياحة والبطالة.

• توفر السياحة العديد من فرص العمل مما يقلل معدل البطالة في الدولة.

مراجعة على الوحدة الثالثة

وسائل النقل والاتصال في بلدنا

أولًا: أهم المفاهيم والمصطلحات:

العربات الحربية	هي عربات تجرها الأحصنة، دخلت مصر مع غزو الهكسوس في حروبهم ضد المصريين القدماء.
النقل المستدام	هو استخدام وسائل نقل صديقة للبيئة، تستخدم مصادر طاقة نظيفة.
عصور ما قبل التاريخ	هي العصور التي بدأت قبل معرفة الإنسان للكتابة.
العصور التاريخية	هي العصور التي بدأت بعد معرفة الإنسان للكتابة.

ثانيًا: أكمل العبارات التالية بما يناسبها من بنك الكلمات:

(الملك خوفو ـ العلامات الإرشادية ـ شبرا الخيمة ـ بونت ـ مصر الرقمية ـ البخار ـ للكتابة ـ الهاتف المحمول ـ بكين ـ الجوي ـ أنفاق العبور ـ الأمامية ـ المائي ـ قرع الطبول ـ التلغراف ـ الوقت)

١ - أشهر مراكب مصر القديمة مركب الملك خوفو.

٢ - أول السيارات التي دخلت مصر كانت تعمل بطاقة البخار.

٣ - أرسلت الملكة حتشبسوت رحلات تجارية إلى بلاد بونت.

٤ - أقيم مؤتمر النقل المستدام في الصين والذي شاركت فيه مصر بمدينة بكين.

٥ - ربط مترو الأنفاق بين ثلاث مدن مصرية هي القاهرة والجيزة وشبرا الخيمة.

٦ - أسرع أنواع النقل هو النقل الجوي.

٧ - أنسب أنواع النقل للبضائع كبيرة الحجم هو النقل المائي.

٨ - يجب عدم جلوس الأطفال بالمقاعد الأمامية.

٩ - عند مرور المشاة للطريق يجب استخدام أنفاق العبور.

١٠ - أحد قواعد قيادة السيارة عدم التحدث في الهاتف المحمول.

١١ - تسمى علامات المرور التي تحدد معالم الطريق بـ العلامات الإرشادية.

١٢ - أحد سلبيات الاستخدام الخاطئ لشبكة الإنترنت إهدار الوقت.

١٣ - ظهرت الرسائل كوسيلة للتواصل عند معرفة الإنسان للكتابة.

١٤ - أحد اختراعات القرن الـ ١٩ في مجال الاتصالات التلغراف.

١٥ - لتحذير الآخرين من خطر ما في ما قبل التاريخ استخدم الإنسان قرع الطبول.

ثالثًا: اكتب كلمة (صواب) أمام العبارة الصحيحة، وكلمة (خطأ) أمام العبارة غير الصحيحة:

١ - تم إنشاء متحف هيئة السكك الحديدية بالقاهرة. (صواب)

٢ - قام البنك الأهلي بتأسيس شركة مصر للطيران. (خطأ)

٣ - دخلت السيارات مصر مع غزو الهكسوس لها. (خطأ)

٤ - مصر ثاني دول العالم إنشاءً للسكك الحديدية بعد الولايات المتحدة الأمريكية. (خطأ)

٥ - تشجع الدولة على استخدام البترول كمصدر للطاقة النظيفة. (خطأ)

٦ - ميناء دمياط يعد من أهم موانى البحر الأحمر. (خطأ)

٧ - لتقليل زمن انتظار السفن خارج الميناء تعمل الدولة على تطوير السفن. (خطأ)

٨ - يُعد عدم تجاوز السرعة المحددة من قواعد قيادة السيارات. (صواب)

٩ - اللون الأحمر في علامات المرور الضوئية يدل على ضرورة الوقوف. (صواب)

١٠ - الالتزام بقواعد المرور يحافظ على الأرواح ويقلل الحوادث. (صواب)

١١ - تحذر علامات المنع من مخاطر محتملة. (خطأ)

١٢ - ربط أول خط هاتفي بمصر بين القاهرة والسويس. (خطأ)

١٣ - يجب التأكد من المعلومات قبل نشرها على وسائل التواصل الاجتماعي. (صواب)

١٤ - أحد فوائد شبكة الإنترنت حدوث تقارب بين أفراد الأسرة داخل المنزل الواحد. (خطأ)

١٥ - استخدم الإنسان الحمام الزاجل للتواصل في عصور ما قبل التاريخ. (خطأ)

رابعًا: اختر الإجابة الصحيحة مما بين القوسين:

١ - أول من حاول الطيران هو .....

(عباس بن فرناس – الملك خوفو ـ عمرو بن العاص ـ الأخوان رايت)

٢ - أرسل الملك سنفرو رحلات تجارية لجلب خشب الأرز من بلاد .....

(بونت ـ النوبة – السودان ـ فينيقيا)

٣ - إحدى وسائل النقل ظهرت مع دخول الهكسوس مصر .....

(السيارات ـ العربات الحربية ـ الطائرات ـ السفن الخشبية)

٤ - أقدم أثر خشبي في التاريخ تم صنعه في عهد الملك .....

(مينا ـ سنفرو ـ خوفو ـ خفرع)

٥ - إحدى وسائل النقل التي تسير على الطرق المرصوفة .....

(القطارات ـ السفن –الطائرات ـ الشاحنات)

٦ - أسرع وسائل النقل هي ..... (الطائرات ـ السفن - الشاحنات ـ الدراجات)

٧ - إحدى وسائل النقل النهري ..... (القطارات ـ الشاحنات ـ القوارب ـ الطائرات)

٨ - يربط القطار الكهربائي بين مدينة العين السخنة ومدينة .....

(القاهرة ـ شبرا الخيمة ـ الجيزة ـ العلمين الجديدة)

٩ - إحدى قواعد قيادة السيارات .....

(استخدام كباري المشاة ـ جلوس الأطفال بالمقاعد الأمامية ـ الالتزام بالمسار المحدد على الطريق ـ إصدار قانون المرور)

١٠ - عند مرور سيارة إسعاف بالطريق يجب على وسائل النقل .....

(إغلاق الطريق - إفساح الطريق - تعطيل الكاميرات - مراقبة الكاميرات)

١١ - يمكن استخراج شهادة الميلاد من خلال موقع .....

(وزارة الداخلية – بنك المعرفة المصري - مصر الرقمية – وزارة الصحة)

١٢ - استخدم المصري القديم في كتابة الرسائل ورق ..... (الكتان – اللوتس – الأرز – البردي)

١٣ - استخدم الإنسان للتواصل في عصور ما قبل التاريخ .....

(الأصوات العالية – البريد – التلغراف – الحمام الزاجل)

١٤ - استُخدم في إرسال الرسائل نظرًا لسرعته ..... (الصقر – النسر – الحمام – العصفور)

خامسًا: الأسئلة المقالية:

(أ) بم تفسر؟:

١ - أهمية الدواب بالنسبة للمصريين القدماء.

- استخدم المصريون الدواب مثل «الحمار – الحصان – الجمل» في التنقل وحمل الأشياء.

٢ - كان للهكسوس دور في تطور وسائل النقل البري في مصر.

- حيث عرف المصريون القدماء العربات الحربية مع غزو الهكسوس لمصر، وقد استخدمها المصريون القدماء بعد ذلك في أغراض عديدة مثل السفر والصيد.

٣ - أهمية وسائل النقل في حياتنا.

- توفير الوقت والجهد لانتقال الأفراد والسلع من مكان إلى آخر منذ القدم.
- المساعدة في انتشار التجارة بين الدول.

٤ - أهمية السكك الحديدية في مصر.

- تُستخدم في نقل الركاب والبضائع، كما أنها تربط بين محافظات الوجه البحري والقبلي.

٥ - أهمية مترو الأنفاق.

- لأنه يقوم بربط ثلاث مدن مصرية مهمة (القاهرة- الجيزة- شبرا الخيمة).

٦ - اهتمام الدولة بإنشاء الكباري والمحاور والطرق.

- لتخفيف الضغط المروري على الطرق.

٧ - اهتمام الدولة بالنقل المستدام.

- لخفض معدلات تلوث الهواء – توفير استخدام الوقود.

٨ - إنشاء مشروع المونوريل المعلق.

- لربط العديد من المدن المصرية ببعضها بالإضافة لربطها بمترو الأنفاق.

٩ - أهمية القطار الكهربائي السريع.

- لربط مدينة العين السخنة بمدينة العلمين الجديدة مرورًا بالعاصمة الإدارية.

١٠ - أهمية الالتزام بقواعد المرور.

- المحافظة على أرواح الناس وتفادي الحوادث.

١١ - ضرورة وضع علامات إرشادية على الطرق.

- لتوضيح معالم الطريق للسائقين.

١٢ - أهمية العلامات الأرضية على الطرق.

• لتوضيح مسار تحرك السيارات على الطريق.

١٣ - أهمية العلامات الإلزامية على الطريق.

• للإشارة إلى الاتجاه الإلزامي الذي يجب أن تسير فيه السيارة أو المشاة أو الدراجات أو الحيوانات.

١٤ - ضرورة وضع علامات تحذيرية عند بعض نقاط الطريق.

• لتحذر من المخاطر المحتملة على الطريق، مثل وجود منحدر أو منطقة زراعية أو منطقة عمل.

١٥ - أهمية علامات المنع على الطريق.

• تشير إلى السلوكيات التي يجب تجنبها أثناء القيادة في بعض الأماكن مثل عدم الانتظار.

١٦ - وضع كاميرات على الطرق.

• لمعرفة مدى الالتزام بقواعد المرور وحصر أماكن الكثافات المرورية والتعامل معها.

١٧ - عدم إلقاء الحجارة على القطارات أثناء سيرها.

• لأن ذلك يسبب أضرارًا للقطار والركاب.

١٨ - استخدام الحمام الزاجل لإرسال الرسائل في العصور التاريخية.

• لأنه أسرع من الأشخاص الذين يحملون الرسائل إلى الدول المختلفة.

١٩ - تُعد شبكة الإنترنت أفضل وسائل التواصل.

• لأنها أسهل وأسرع وسيلة اتصال بين البشر في كل دول العالم عبر التطبيقات المختلفة.

٢٠ - على الرغم من الفوائد المتعددة لشبكة الإنترنت إلا أن لها أضرارًا.

من أهم الأضرار:

• وجود معلومات غير صحيحة على شبكة الإنترنت لذلك يجب أن نتأكد من صحة المعلومات قبل نشرها.

• إهدار الكثير من الوقت على شبكات التواصل الاجتماعي مما يؤثر على دراستك ويسبب التباعد الأسري.

• يحاول بعض الأشخاص الاستيلاء على حسابات غيرهم.

(ب) ما النتائج المترتبة على ما يلي؟:

١ - استخدام المصريين القدماء وسائل النقل المائي في التجارة.

أدى إلى زيادة العلاقات التجارية بين مصر والدول المجاورة مثل:

• رحلات الملك سنفرو لبلاد فينيقيا لجلب أخشاب الأرز.

• رحلات الملكة حتشبسوت لبلاد بونت لجلب البخور والأخشاب وغيرها.

٢ - الثورة الصناعية بالنسبة لوسائل النقل.

• نتج عنها اختراع الماكينات، وتطوّر صناعة السيّارات عبر الزمن.

٣ - قيام الدولة بتطوير الموانى البحرية.

- تقليل زمن انتظار السفن خارج الميناء.
- زيادة كمية البضائع المتداولة.
- تنشيط حركة التجارة.
- زيادة مساحات التخزين داخل الميناء.

٤ - الالتزام باتباع العلامات المرورية.

- تنظيم حركة المرور وتجنب الازدحام والمحافظة على أرواح الناس وتفادي الحوادث.

٥ - إهدار كثير من الوقت على شبكات التواصل الاجتماعي.

- يؤثر على مستوى الطالب الدراسي وإهمال ممارسة الهوايات المفيدة والتباعد بين أفراد الأسرة.

٦ - إنشاء الدولة موقع مصر الرقمية.

- أدى إلى سهولة استخراج الأوراق الرسمية مثل بطاقة الرقم القومي وجواز السفر.

(ج) دلل على صحة العبارة:

١ - تطورت وسائل النقل المائي على يد المصريين القدماء.

- حيث صنعوا القوارب في البداية من مجموعة من جذوع الأشجار وربطوها بالأعشاب المتينة مثل «البردي» وكان يتم تحريكها بالأقدام ثم أضافوا بعد ذلك المقاعد، واستخدام قطع خشبية للتجديف.
- وانتقل استخدامها من القنوات والأنهار إلى البحار.

٢ - تعددت محاولات الإنسان للتنقل عبر الجو.

مرت فكرة التنقل عبر الجو بعدة مراحل وهي:

- محاولة «عباس بن فرناس» الذي استخدم جناحين للطيران محاكاةً للطيور، وجاءت بعدها العديد من المحاولات.
- نجح الأخوان رايت في الطيران الحقيقي عام ١٩٠٣م، وتطورت بعد ذلك أشكال الطائرات حتى وصلت لشكلها الحالي.

٣ - قامت الدولة بالعديد من الجهود لدعم النقل المستدام.

- تحويل الكثير من السيارات للعمل بالغاز الطبيعي.
- زيادة عدد الأتوبيسات الكهربائية والأتوبيسات التي تسير بالغاز الطبيعي.
- تشجيع المواطنين على استخدام وسائل النقل الجماعي لتقليل استخدام السيارات الخاصة.

٤ - تنوع وسائل النقل في مصر.

- وسائل للنقل البري مثل «السيارات والشاحنات والقطارات».
- وسائل للنقل المائي (البحري والنهري) مثل «السفن والمراكب والأتوبيسات النهرية».
- وسائل للنقل الجوي «الطائرات».

٥ - مرت وسائل الاتصال بعدة مراحل خلال العصور التاريخية.

- تطورت وسائل الاتصال بين البشر في هذا الوقت، ومنها كتابة الرسائل على ورق البردي وإرسالها مع أشخاص ثم استخدام الحمام الزاجل لإرسال الرسائل أسرع ثم تم تأسيس البريد كوسيلة للتواصل.

٦ - لعب تطور وسائل الاتصال دورًا في تقليل البطالة.

• حيث تم استخدام شبكة الإنترنت في البحث عن فرص عمل مناسبة، والعمل عن بعد في مجالات متعددة مثل التسويق الإلكتروني وغيرها.

(د) ما العلاقة بين؟:

١ - بنك مصر والنقل الجوي.

• أنشأ بنك مصر أول شركة طيران في الشرق الأوسط، والسابعة على مستوى العالم (مصر للطيران).

٢ - الغاز الطبيعي والنقل.

• تتوسع الدولة في استخدام وسائل النقل المستدام الآمنة والحديثة لخفض معدّلات تلوّث الهواء باستخدام مصادر الوقود النظيف مثل الغاز الطبيعي.

٣ - شبكة الإنترنت والسياحة.

• أتاحت شبكة الإنترنت للناس الزيارات الافتراضية لبعض المواقع السياحية والأثرية حول العالم والتعرف عليها مما يعمل على تنشيط السياحة.

(هـ) قارن بين:

١ - مميزات وعيوب النقل المائي.

مميزات النقل المائي	عيوب النقل المائي
• أرخص وسائل النقل. • يستخدم في نقل البضائع كبيرة الحجم وثقيلة الوزن.	• يُعد النقل المائي بطيئًا.

٢ - مميزات وعيوب النقل الجوي.

مميزات النقل الجوي	عيوب النقل الجوي
• يستخدم في نقل الركاب والبضائع سريعة التلف. • يتميز بالسرعة والانتشار وتخطي المرتفعات والبحار.	• تكلفة استخدامه مرتفعة مقارنة بوسائل النقل الأخرى.

٣ - أوجه التشابه والاختلاف بين النقل البحري - النقل النهري في مصر.

التشابه	الاختلاف
• يستخدمان في نقل البضائع كبيرة الحجم وثقيلة الوزن. • يستخدمان في نقل الأفراد.	• النقل النهري يتم عبر نهر النيل. • النقل البحري يتم عبر قناة السويس وموانى البحرين المتوسط والأحمر.

أطلس الخرائط

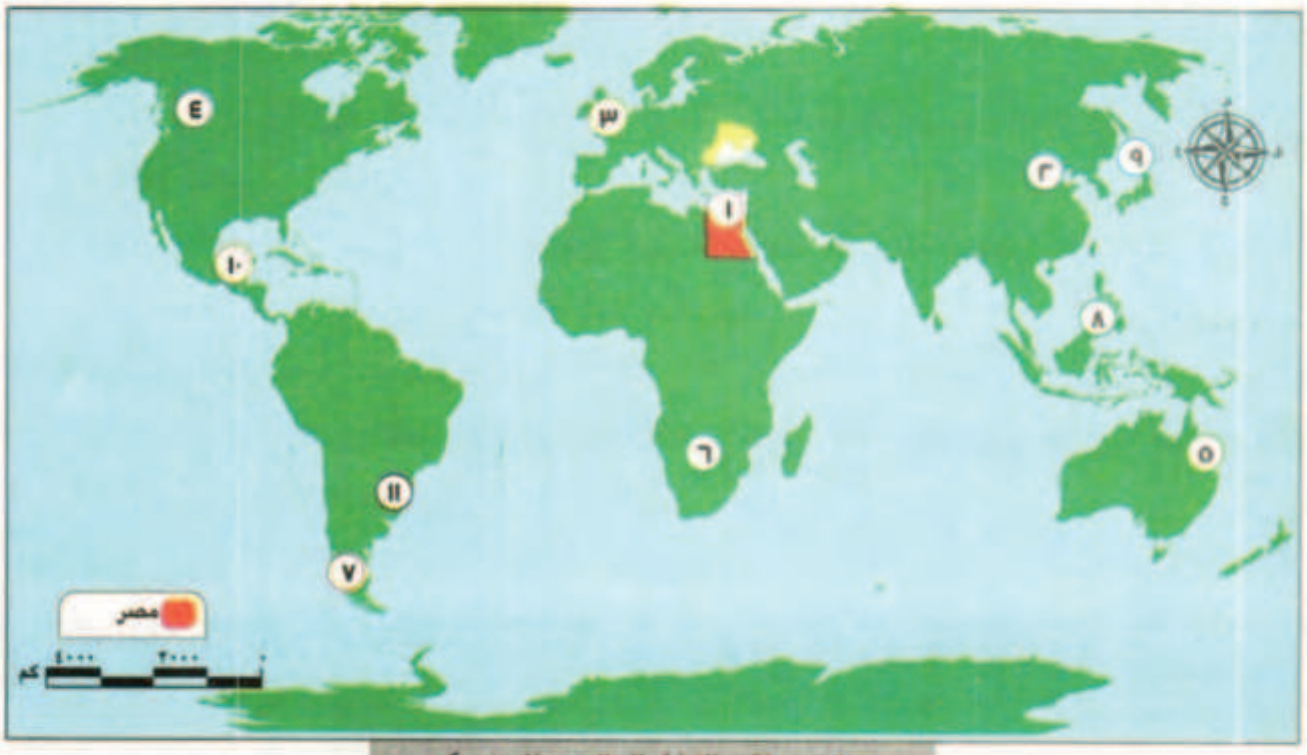

بعض مواقع التراث العالمي لليونسكو

١ مصر

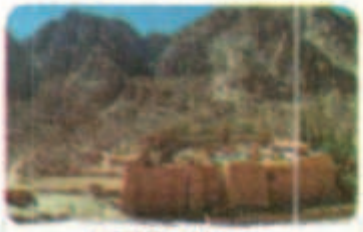

دير سانت كاترين
(شبه جزيرة سيناء)

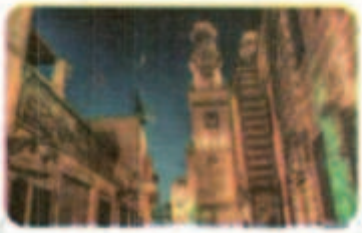

القاهرة التاريخية

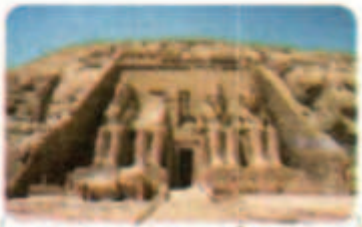

معبد أبو سمبل الكبير
(أسوان)

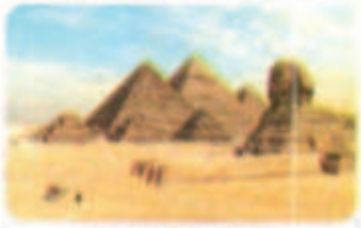

منطقة الأهرامات
(من الجيزة إلى دهشور)

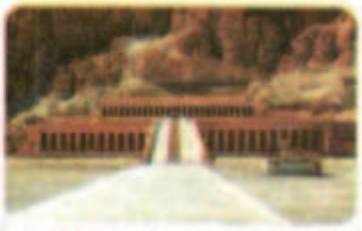

الدير البحري (مدينة طيبة)

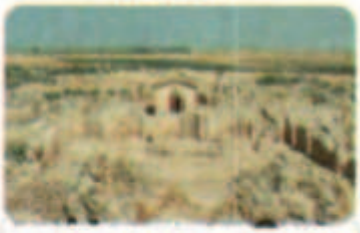

منطقة «أبو مينا» (الإسكندرية)

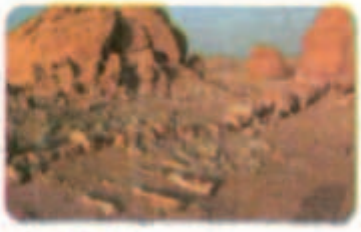

وادي الحيتان (الفيوم)

٢ الصين

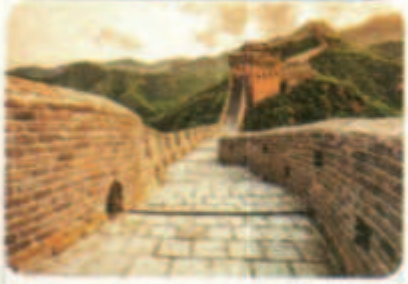

سور الصين العظيم

٣ إنجلترا

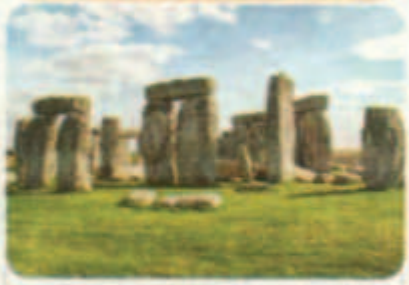

نصب ستونهنج

٤ كندا

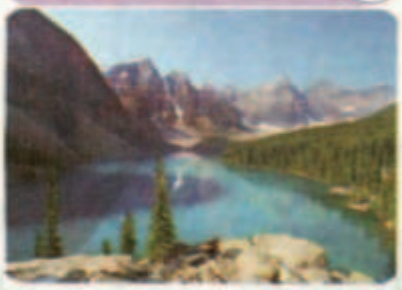

منتزه بانف الوطني

٥ أستراليا

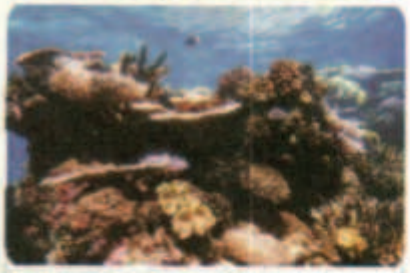

الحاجز المرجاني العظيم

٦ زيمبابوي وزامبيا

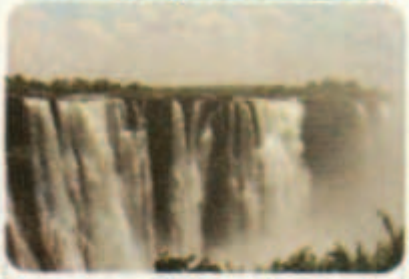

شلالات فيكتوريا (الحدود بين زيمبابوي وزامبيا)

٧ الأرجنتين

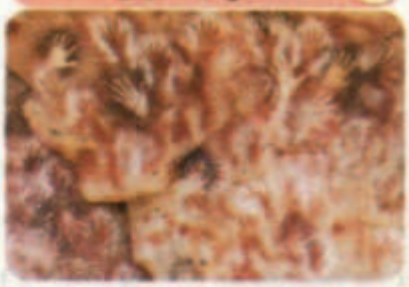

كهف دي لاس مانوس

٨ الفلبين

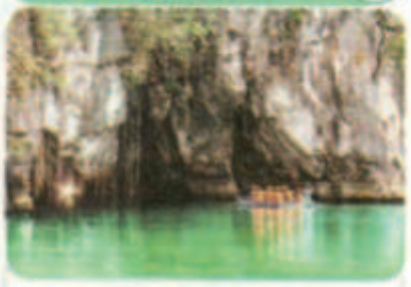

منتزه نهر بورتو برينسيسا الجوفي

٩ اليابان

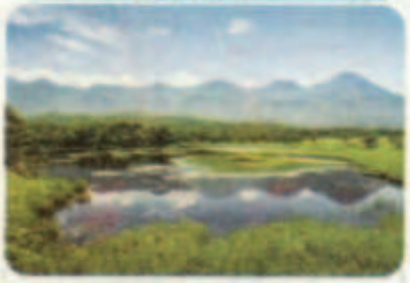

حديقة شيريتوكو الوطنية

١٠ المكسيك

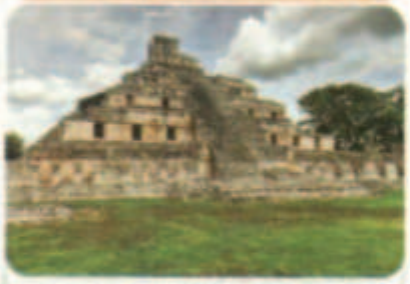

موقع كالاكمول الأثري

١١ البرازيل

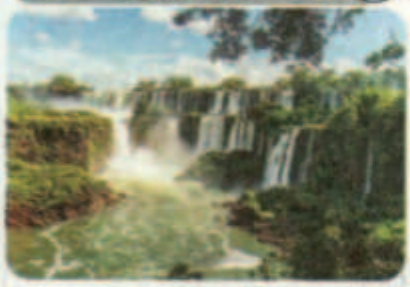

منتزه إيغواسو الوطني

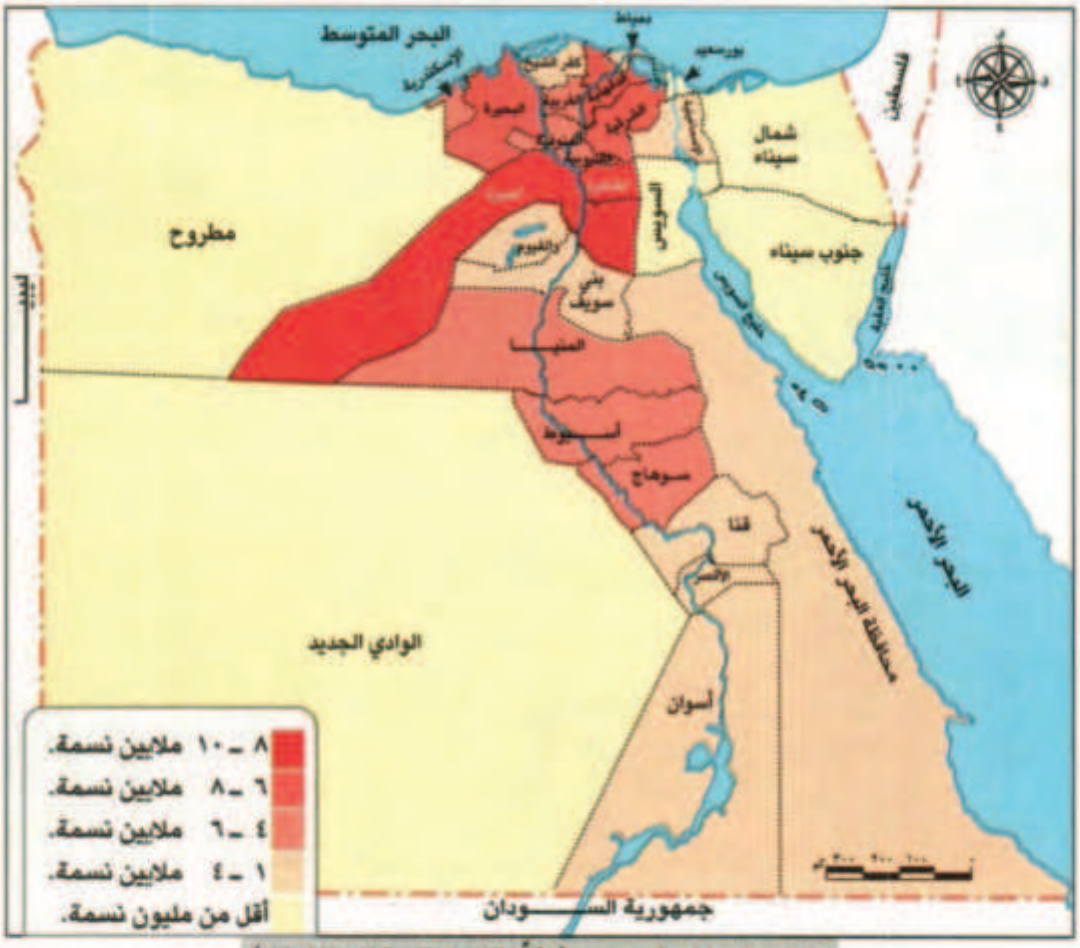

توزيع السكان في مصر (وفقًا للتعداد السكاني ٢٠١٧م)

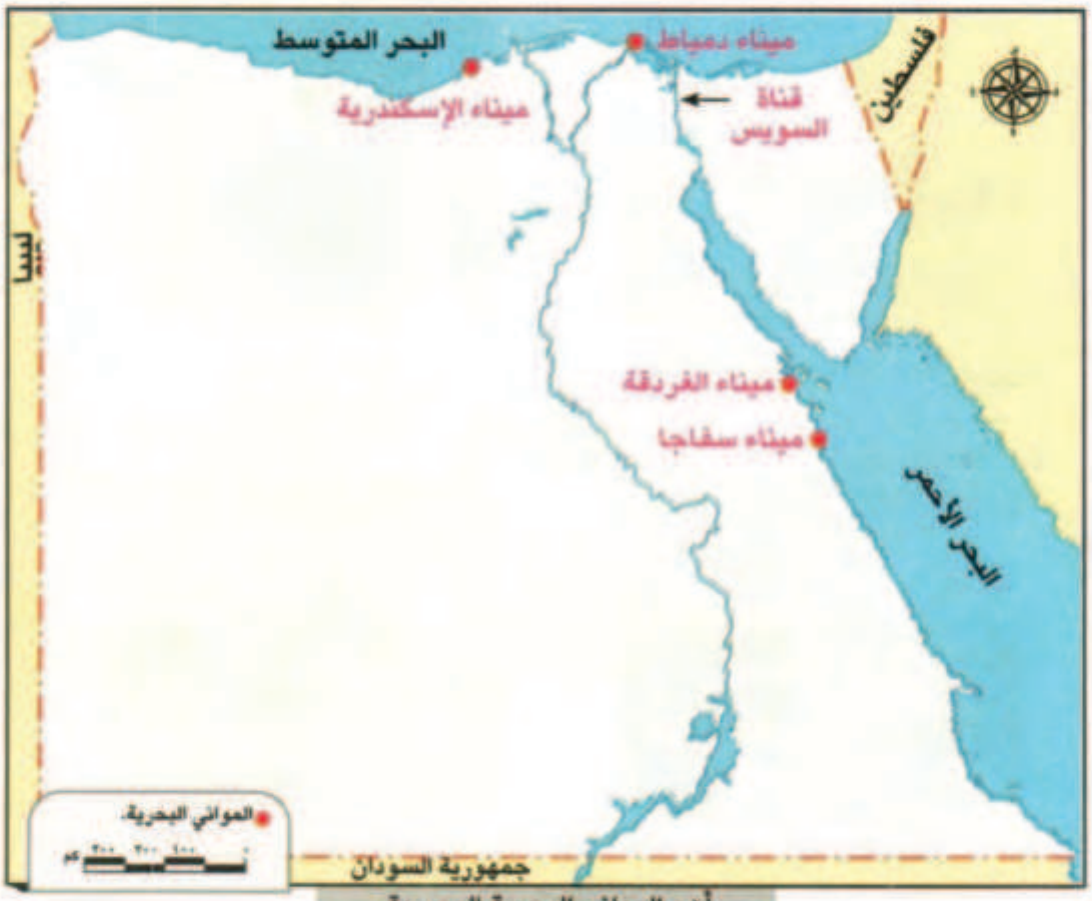

أهم الموانى البحرية المصرية

شبه جزيرة سيناء

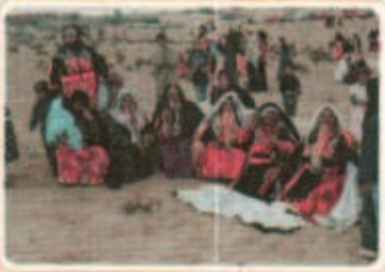

مدن القناة

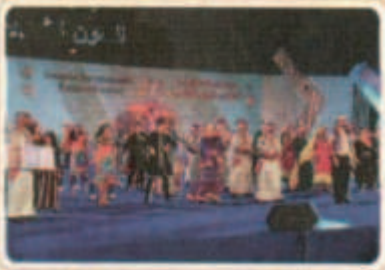

واحة سيوة

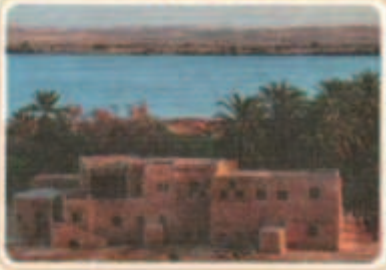

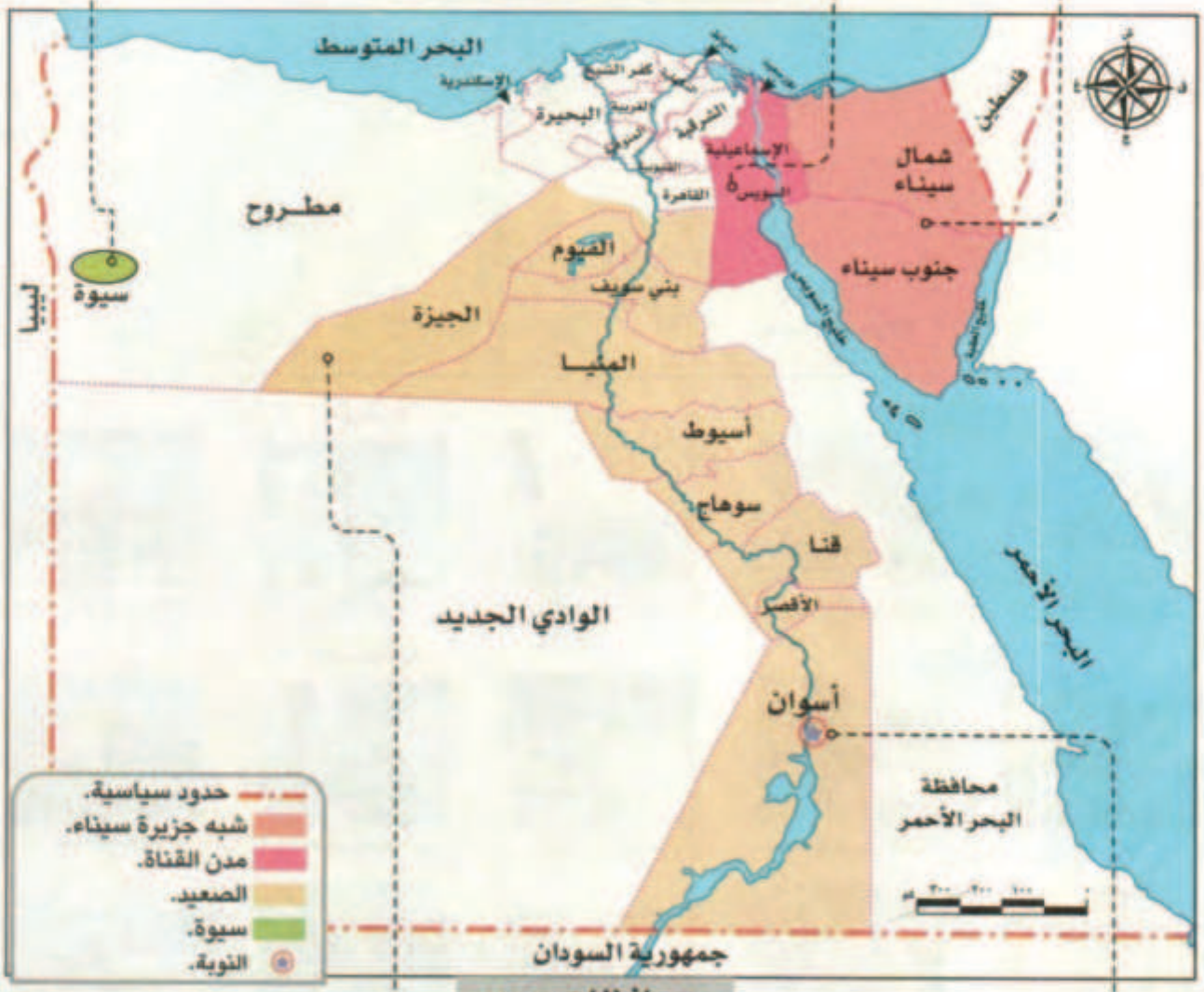

محافظات مصر

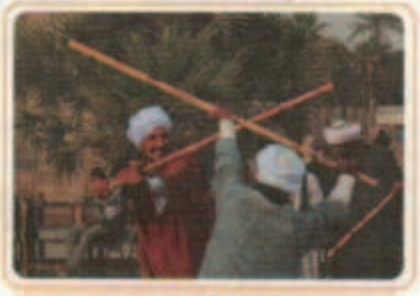

الصعيد

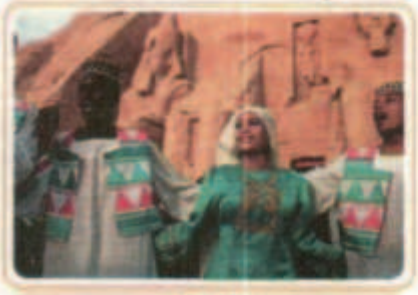

النوبة

بعض المعالم الأثرية في مصر

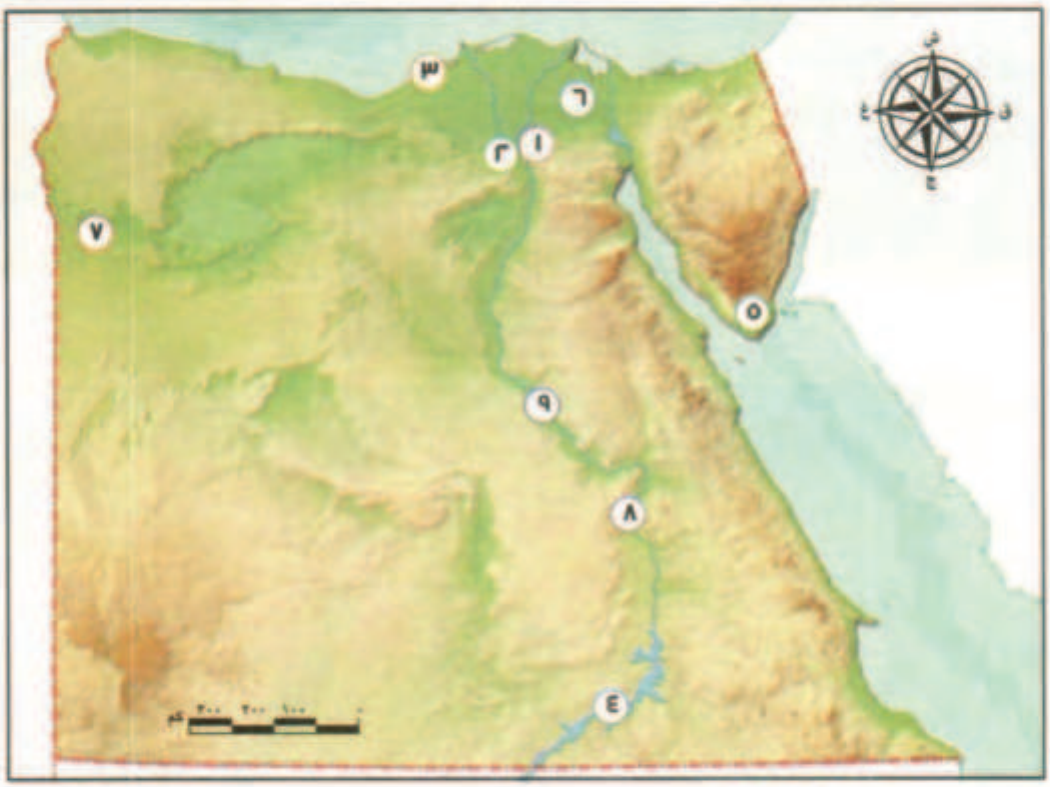

١ القاهرة

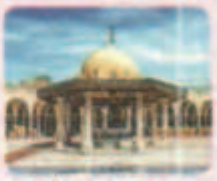
مسجد عمرو بن العاص

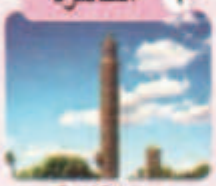
برج القاهرة

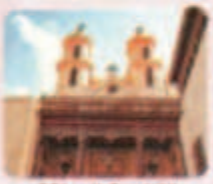
الكنيسة المعلقة

٢ الجيزة

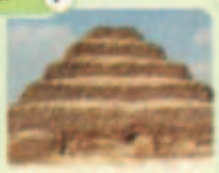
هرم سقارة المدرج

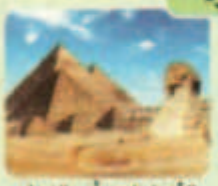
الأهرامات وأبو الهول

٣ الإسكندرية

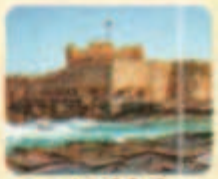
قلعة قايتباي

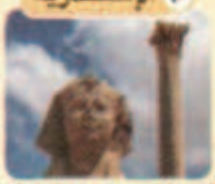
السيرابيوم وعمود السواري

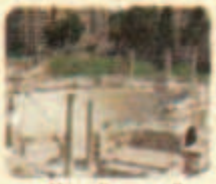
المسرح الروماني

٤ أسوان

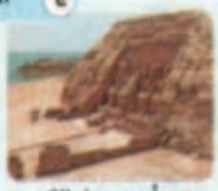
معبد أبو سمبل الكبير

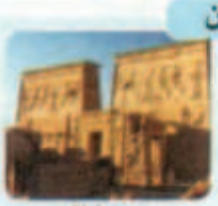
معبد فيلة

٥ جنوب سيناء

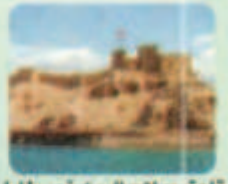
قلعة صلاح الدين في طابا

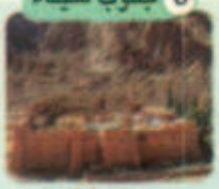
دير سانت كاترين

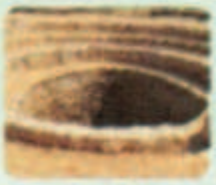
عيون موسى

٦ الشرقية

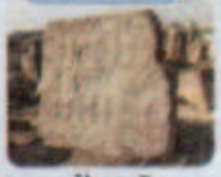
تل بسطة

٧ مطروح

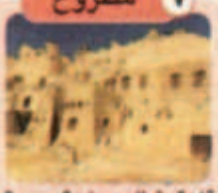
قلعة شالي بواحة سيوة

٨ الأقصر

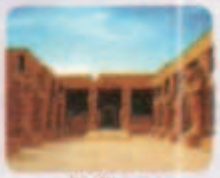
معبد الكرنك

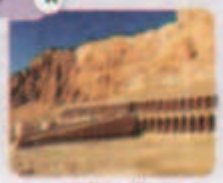
معبد الدير البحري

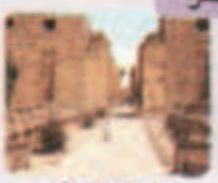
طريق الكباش

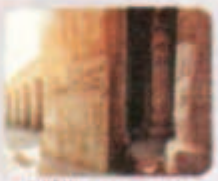
معبد رمسيس الثالث

٩ أسيوط

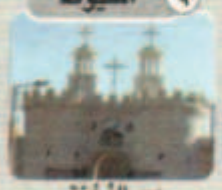
دير المُحَرَّق

الوحدة الأولى

المراجعة العامة
الدرس الأول
أنماط سكان بلدنا

التعداد السكانى:

المقصود به
عملية حصر شامل للسكان لتحديد الخدمات التى يحتاجها السكان فى الحاضر والمستقبل.

المسئول عن إجرائه
الجهاز المركزى للتعبئة العامة والإحصاء.

مدة إجرائه
مصر من أقدم الدول التى أجرت حصرًا للسكان، ويتم كل عشر سنوات.

- **محافظة جنوب سيناء** أقل محافظات الجمهورية سكانًا بسبب: صعوبة مظاهر سطحها، وندرة موارد المياه فيها.
- **محافظة القاهرة** أعلى محافظات الجمهورية سكانًا لأنها العاصمة.

أنماط السكان فى مصر:

	سكان الحضر	سكان الريف	سكان الصحراء
يسكنون	المدن؛ ويوجد أربع محافظات (القاهرة، الإسكندرية، السويس، بورسعيد).	القرى.	يعيشون فى الصحارى المصرية ويطلق عليهم البدو.
يعملون فى	الصناعة والتجارة والسياحة والخدمات.	الزراعة وتربية الحيوانات.	حرفة الرعى.
نسبتهم ونسبة الأمية	٤٢,٤٪ من إجمالى السكان فى مصر. تنخفض نسبة الأمية بسبب: - انتشار المدارس، وارتفاع مستوى المعيشة.	٥٧,٦٪ من سكان مصر. ترتفع نسبة الأمية مقارنة بسكان الحضر.	ضئيلة جدًا من إجمالى عدد سكان مصر.
المشكلات	هجرة سكان الريف إلى المدن تؤدى إلى زيادة الضغط على الخدمات فى المدن وظهور العشوائيات.	- زيادة عدد أفراد الأسرة. - انخفاض مستوى المعيشة.	الترحال (التنقل من مكان إلى آخر وعدم الاستقرار).
مواجهة الدولة للمشكلات	تنفيذ المشروع القومى لتطوير العشوائيات.	- توعية الشباب بأهمية تنظيم الأسرة وتقليل الإنجاب. - إطلاق مبادرات لتنمية الريف، مثل مبادرة «حياة كريمة».	العمل على استقرارهم وتحسين مستوى معيشتهم من خلال: - بناء المساكن. - توفير فرص العمل فى مجالى الزراعة والتعدين.

- يساعد تنوع السكان فى: تحقيق التكامل بين السكان، وتبادل المنتجات، وتحقيق التنمية فى جميع المجالات الاقتصادية.

الدرس الثانى
التراث الثقافى لسكان بلدنا

التراث الثقافى المصرى:

- يتمثل فى كل ما تركه لنا الأجداد من: أماكن تاريخية وأثرية - فنون شعبية - صناعات حرفية - قيم وتقاليد اجتماعية.

أمثلة للتراث الثقافى المصرى:

واحة سيوة

١- يرتبط تراثها بالبيئة التى يعيشون فيها.
٢- يحتفل سكانها فى منتصف أكتوبر بعيد حصاد التمور والزيتون، ويطلق عليه عيد السياحة.
٣- يرتدى السكان الملابس المحلية، ويرددون الأغانى التراثية، ويقيمون الموائد.

النوبة

١- يعد تراثها امتدادًا للحضارة الفرعونية القديمة.
٢- يحتفل سكانها يوم ٧ يوليو من كل عام باليوم العالمى للنوبة؛ لإحياء التراث والحضارة النوبية.
٣- يرتدى السكان الملابس المحلية، ويرددون الأغانى التراثية النوبية.
٤- ينفرد أهلها بالتحدث باللغة النوبية.
٥- أنشأت منظمة «اليونسكو» متحف النوبة فى أسوان.

مدن القناة

١- تتمثل فى (السويس والإسماعيلية وبورسعيد).
٢- يشتهر سكانها بالأغانى المرتبطة بآلة السمسمية، ويؤدون رقصة فلكلورية (شعبية) تعرف باسم «البمبوطية».

صعيد مصر

١- يشتهر بإنشاد السيرة الهلالية؛ لذلك تم إنشاء متحف السيرة الهلالية فى قنا.
٢- يشتهر بفن التحطيب الذى نشأ فى مصر القديمة.
٣- تم إدراج التحطيب كفن تراثى على قائمة التراث العالمى لليونسكو.

أهمية التراث المصرى:

١- المساهمة فى تنشيط السياحة.
٢- توفير فرص عمل للشباب.
٣- زيادة الدخل القومى.
- وذلك من خلال إقامة المهرجانات والمعارض والمتاحف.

حة ضوئيا بـ CamScanner

الدرس الثالث

نماذج للمشكلات الاجتماعية فى بلدنا

المشكلات الاجتماعية التى تعيق خطط التنمية:

١ الأمية

الأمية الهجائية

تعريفها:
عدم قدرة الفرد على القراءة أو الكتابة.

أسبابها:
- الزيادة السكانية.
- عدم التحاق جميع الأطفال بالمدارس، أو تسرب بعض التلاميذ منها.

وذلك نتيجة: ضعف المستوى الاقتصادى للأسرة.

نتائجها:
- تقلل من فرص الحصول على عمل.
- انتشار الجهل والخرافات بين الناس.
- تؤثر سلبًا فى برامج التنمية المستدامة، وتدنى الاقتصاد القومى.

الأمية المعلوماتية

تعريفها:
عدم قدرة الفرد على تشغيل الأجهزة التكنولوجية والتواصل من خلالها أو الوصول إلى المعلومات.

أعلى المحافظات أمية	- المنيا. - بنى سويف.
أقل المحافظات أمية	- البحر الأحمر. - بورسعيد. - الوادى الجديد.

٢ الفقر

٣ البطالة

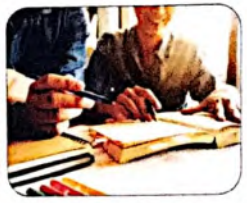

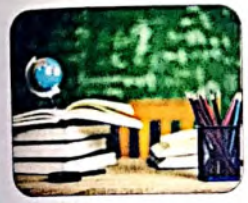

ترتبط مشكلة البطالة بمشكلتى الفقر والأمية.
- ترتفع بين الإناث أكثر من الذكور.
- تزداد فى الحضر عن الريف.

جهود مصر للقضاء على الأمية:

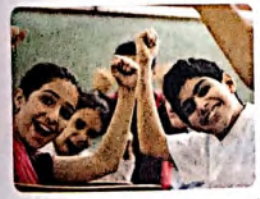

- إنشاء الهيئة العامة لتعليم الكبار ومحو الأمية عام ١٩٩٢م.
- إنشاء العديد من المدارس للاستيعاب الكامل للأطفال.
- إطلاق العديد من المبادرات المجتمعية للمشاركة فى تنفيذ برامج محو الأمية.
- زيادة وعى الأفراد بأهمية التعليم من خلال وسائل الإعلام المختلفة.

- ينتج عن البطالة مشكلات تهدد أمن واستقرار المجتمع، وتزيد معدلات الجريمة.

موقع التفوق AltFwok.com

الدرس الرابع

نظام الحكم فى بلدنا

إدارة شئون الدولة:

تتمثل إدارة شئون الدولة فى:

١- السلطة التنفيذية

١- رئيس الجمهورية:
- يتولى الرئاسة عن طريق التصويت له فى انتخابات عامة.
- مسئول عن أمن الوطن ورعاية مصالح الشعب.
- يمثل مصر محليًا ودوليًا.

٢- الحكومة:
تعاون رئيس الجمهورية، وتتكون من:
رئيس مجلس الوزراء - الوزراء.
- تشترك مع رئيس الجمهورية فى وضع الخطة العامة للدولة، والإشراف على تنفيذها.
- إعداد الموازنة العامة للدولة.
- إصدار القرارات وفقًا للقانون.

٣- المحافظ:
رئيس الجمهورية يقوم بتعيينه، وهو مسئول عن:
- إدارة شئون المحافظة، وحفظ الأمن والنظام بها.
- متابعة جودة المرافق والخدمات العامة.
- الإشراف على تنفيذ المشروعات التنموية فى المحافظة.
- توفير فرص العمل لأبنائها، ويعاونه المجلس المحلى.

٢- السلطة التشريعية:

- مجلس النواب:
١- يسن القوانين فى الدولة.
٢- يتكون من ٥٩٦ عضوًا.
٣- يتم انتخاب ٩٥ ٪ من النواب، ويختار الرئيس ٥٪ منهم.

- مجلس الشيوخ:
يؤخذ رأيه فى: معاهدات الصلح، ومشروعات القوانين، والاقتراحات الخاصة بتعديل المواد.

٣-

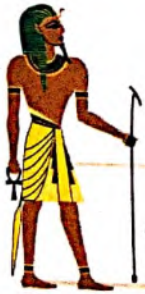

السلطة القضائية:

١- سلطة مستقلة تتولاها المحاكم المتنوعة.
٢- تصدر الأحكام فى ضوء القانون ليسود العدل.

نظام الحكم فى مصر القديمة:

- مصر أقدم الدول التى وضعت نظامًا للحكم.
- كان على رأس نظام الحكم: الفرعون (حاكم البلاد) - الوزير (رئيس الإدارة المركزية) - رؤساء الإدارات (الوزارات حاليًا).

ممسوحة ضوئيا بـ CamScanner

الوحدة الثانية

الدرس الأول
تراثنا الوطنى

اليوم العالمى للتراث:

• خصصت منظمة (اليونسكو) يوم ١٨ إبريل من كل عام ليكون يوم التراث العالمى لتوعية شعوب العالم بضرورة حماية التراث الطبيعى والثقافى.

التراث
ينقسم إلى

التراث الطبيعى

يشمل المواقع الطبيعية الجميلة ذات القيمة العالمية، والتى لم يتدخل الإنسان فى صناعتها أو التأثير فيها.

مثل

محمية الغابات المتحجرة: توجد فى حى شرق المعادى فى محافظة القاهرة.
- وتوجد فيها مجموعة من الأشجار المتحجرة على شكل قطع صخرية أسطوانية.

محمية وادى الريان:
توجد فى محافظة الفيوم.
- تتميز بـ: المناظر الطبيعية المميزة.
- سجلتها الحكومة المصرية محمية طبيعية للحفاظ عليها.
- سكان الفيوم يحافظون عليها ويمنعون صيد الحيوانات البرية الموجودة فيها.

التراث الثقافى

يشمل الصناعات والحرف التراثية، عادات وتقاليد الشعوب والأماكن السياحية والأثرية ذات القيمة العظيمة.

مثل

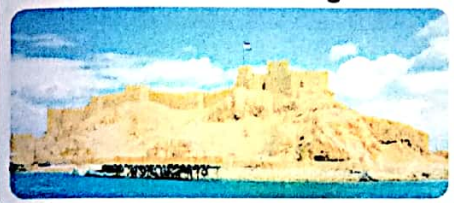

قلعه صلاح الدين: توجد فى جزيرة فرعون فى مدينة طابا فى محافظة جنوب سيناء.
- وهى إحدى القلاع التى تحمل اسم القائد صلاح الدين.
- وقد بُنيت هذه القلعة لـ:
• حماية الطرق البرية والبحرية لمصر.
• تأمين خليج العقبة والبحر الأحمر من الأعداء.

قائمة التراث العالمى

فائدتها:

- تساعد المواطنين على:
١- زيادة معرفتهم بالتراث الثقافى والطبيعى فى وطنهم.
٢- تعميق شعورهم بالانتماء.
٣- تحفيز دول العالم على اتخاذ الإجراءات اللازمة لحماية المواقع التراثية الثقافية والطبيعية وتطويرها.

دور اليونسكو:

- تدعم السياحة فى مناطق التراث العالمى التى حددتها فى قائمتها، ويساعد ذلك على زيادة الدخل القومى للدولة.
- تقدم المساعدة إلى الدول للحفاظ على الأماكن التراثية المهددة بالخطر.
- المساهمة فى ترميم بعض المدن القديمة.

موقع التفوق AltFwok.com

الدرس الثانى
الأماكن التراثية فى بلدنا

المواقع المصرية المسجلة على قائمة التراث العالمى:

تتعدد المواقع التراثية المصرية المسجلة على قائمة التراث العالمى لليونسكو، ومنها:

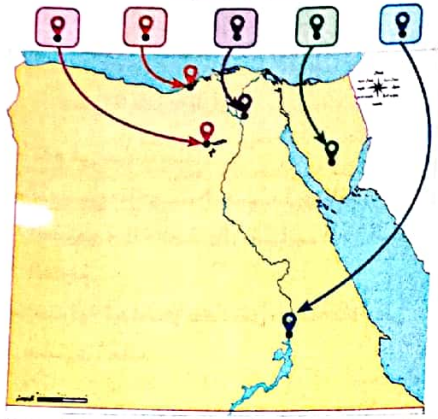

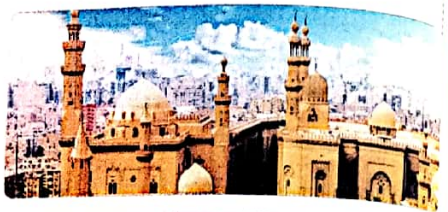

القاهرة التاريخية

- أهم وأكبر المدن التراثية فى العالم.
- تتميز بتعدد الآثار والمبانى التاريخية التى تعبر عن تاريخها.

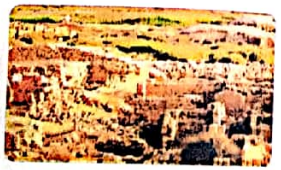

منطقة أبو مينا

- تقع فى الإسكندرية بجوار مدينة برج العرب.
- يرجع تاريخها إلى فترة الحكم الرومانى لمصر، وتعد مزارًا دينيًا وأثريًا.
- صنفتها اليونسكو منطقة مهددة بخطر تآكل التربة والمبانى.

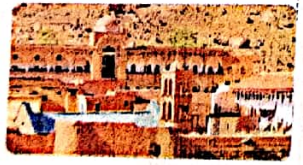

دير سانت كاترين والمنطقة المحيطة به

- يقع فى محافظة جنوب سيناء عند سفح جبل سيناء.
- يعد من أقدم الأديرة فى مصر.

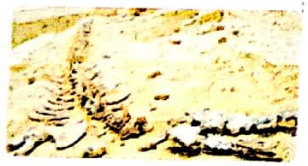

وادى الحيتان

- يقع فى الفيوم وكان يغطيه البحر قديمًا.
- توجد فيه هياكل وعظام لحيتان ضخمة وحفريات لأسماك أخرى كانت تعيش قبل ٤٠ مليون سنة.
- توجد به كائنات حية.

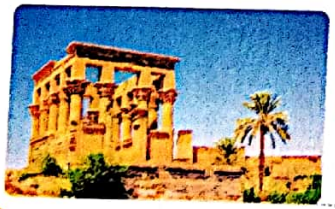

آثار النوبة

- يضم هذا الموقع أماكن أثرية مثل: معبدى أبو سمبل ومعبد إيزيس فى جزيرة فيلة.
- ساهمت منظمة اليونسكو فى إنقاذهما من الغرق بعد بناء السد العالى، وتم نقلها إلى موقعها الحالى.

CamScanner

الدرس الثالث

الأماكن السياحية والأثرية فى بلدنا

- مصر بلد سياحى له تاريخ عريق يرجع إلى أكثر من ٧٠٠٠ سنة.
- قام على أرضها الكثير من الحضارات.

بعض الأماكن السياحية والأثرية فى مصر:

مدينة شرم الشيخ

- تقع فى جنوب سيناء.
- تتميز بمناخها المعتدل ومناظرها الطبيعية الخلابة والشعاب المرجانية الملونة.
- اختارتها اليونسكو كأفضل مدينة سلام على مستوى العالم.

الأهرامات وأبو الهول

- بنى المصريون القدماء الأهرامات الثلاثة (خوفو - خفرع - منكاورع) على هضبة مرتفعة فى الجيزة؛ لأنهم كانوا يعتقدون فى البعث والخلود.
- نحت الملك خفرع تمثال أبو الهول على شكل رأس إنسان وجسم أسد؛ ليكون رمزًا للقوة، بهدف حماية الأهرامات (مقابر الملوك) من السرقة.

مجمع الأديان

- يقع فى حى مصر القديمة فى القاهرة.
- يضم مجموعة من الآثار الرومانية واليهودية والقبطية والإسلامية، مثل: حصن بابليون والكنيسة المعلقة، والمعبد اليهودى، وجامع عمرو بن العاص.

برج القاهرة

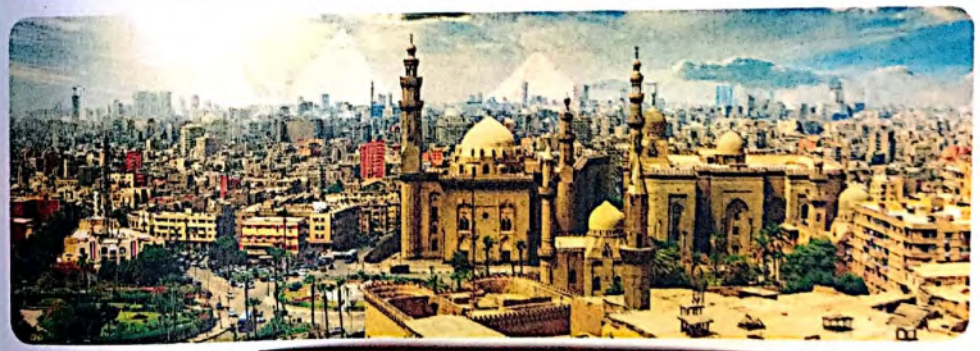

- يقع فى جزيرة الزمالك فى نهر النيل.
- من أبرز المعالم السياحية الحديثة فى القاهرة.
- صممه المهندس الراحل نعوم شبيب على شكل زهرة اللوتس التى تعد رمزًا من رموز الحضارة المصرية القديمة.

موقع التفوق AltFwok.com

الدرس الرابع

السياحة واقتصاد بلدنا

أنواع السياحة فى مصر

السياحة الثقافية

تتمثل فى:
- زيارة الأماكن التاريخية والثقافية، مثل: (الأهرامات - شارع المعز - خان الخليلى - دار الأوبرا المصرية - مكتبة الإسكندرية).

السياحة الترفيهية

تتمثل فى:
- زيارة الأماكن الطبيعية الخلابة، مثل: التنزه عبر نهر النيل.
- زيارة المدن الشاطئية مثل: دهب وشرم الشيخ والغردقة فى البحر الأحمر - مرسى مطروح والعلمين على شواطئ البحر المتوسط، ورحلات السفارى فى الصحارى المصرية.

السياحة العلاجية

تتمثل فى:
- زيارة مناطق العيون الكبريتية والرمال الساخنة للعلاج والاستجمام مثل: جنوب سيناء وواحة سيوة.

سياحة المؤتمرات والمهرجانات

تتمثل فى:
- حضور المؤتمرات أو المعارض أو المهرجانات.
- استضافت مصر الكثير من المؤتمرات العالمية مثل: مؤتمر النقل الذكى للشرق الأوسط وإفريقيا - مؤتمر المناخ (cop27) فى مدينة شرم الشيخ.
- أهم المعارض السنوية: معرض القاهرة الدولى للكتاب.
- المهرجانات مثل (مهرجان الإسماعيلية للفنون الشعبية - مهرجان الموسيقى العربية).

أهمية السياحة فى مصر

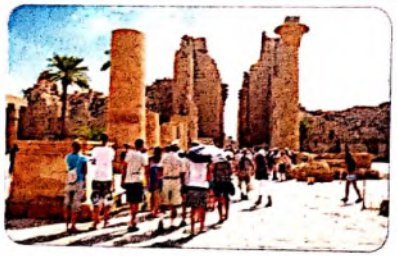

تسهم السياحة فى دعم الاقتصاد المصرى، حيث:
- توفر فرص عمل للشباب.
- تعد المصدر الأول للعملات الأجنبية.
- تُسهم بنحو ١٢٪ من إجمالى الدخل القومى.

تنمية السياحة فى مصر

- إنشاء وتطوير المنشآت السياحية مثل القرى والفنادق.
- صيانة المناطق الأثرية وترميمها.
- استخدام الأساليب التكنولوجية فى التسويق السياحى.
- تطوير وسائل النقل والمواصلات.
- مصر تقوم بدعم السياحة المستدامة؛ للحفاظ على البيئة والموارد الطبيعية، من خلال ترشيد استهلاك الطاقة والمياه، والتعامل الآمن مع المخلفات، والاعتماد على الطاقة النظيفة.

CamScanner ممسوحة ضوئيا بـ

الدرس الخامس
مسئوليتنا نحو تراث بلدنا

السلوكيات الواجب اتباعها للحفاظ على الآثار المصرية:

- التصرف بشكل جيد فى المواقع الأثرية والسياحية.
- اتباع قواعد النظافة والأمن داخلها.
- لا يفضل استخدام ضوء (فلاش) الكاميرا عند التقاط الصور.
- عدم لمس القطع الأثرية أو الوقوف ملاصقين لها أو تناول الطعام والشراب بجانبها.
- عدم تلويث الآثار بالكتابة عليها أو خدشها أو أخذ قطعة منها إلى المنزل أو حتى التقاط الصور غير المناسبة بجوارها.
- علينا أن نحسن معاملة السياح فى هذه الأماكن وتقديم المساعدة لهم إذا طلبوا المساعدة.

جهود الدولة للحفاظ على الآثار المصرية:

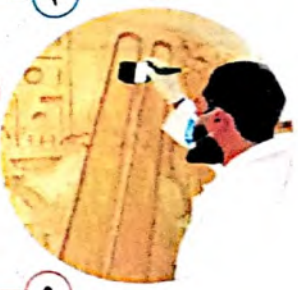

١. صيانة المناطق الأثرية، وترميمها.
٢. إصدار قوانين تجرم الاتجار بها والاعتداء عليها.
٣. تنظيم عملية البحث والتنقيب عن الآثار والإشراف عليها.
٤. تنفيذ عمليات ترميمها بواسطة المتخصصين.
٥. التخطيط لمشروعات تطوير المناطق الأثرية، مثل: مشروع تطوير مدينة القاهرة التاريخية.
٦. وقد نفذت الدولة أعمال الصيانة والترميم فى: (منطقة الأزهر - الغورية - الدرب الأحمر - ترميم مسجد أحمد بن طولون - مشروع تطوير شارع المعز).

موقع التفوق AltFwok.com

الوحدة الثالثة

الدرس الأول
تطور وسائل النقل وتأثيرها فى المجتمع

إن وسائل النقل تغيرت عبر الزمن، وبفضل العلم تطورت وسائل النقل وظهرت اكتشافات حديثة سهلت عملية السفر والتنقل.

أولًا النقل البرى

١
- استخدم المصريون القدماء الدواب فى التنقل وحمل الأشياء، مثل: الحصان.

٢
- العربة الحربية التى يجرها الحصان، تستخدم فى: السفر والصيد.
- دخلت إلى مصر مع غزو الهكسوس لها.

٣
السكك الحديدية المصرية:
- أنشأت مصر أول خطوط للسكك الحديدية فى إفريقيا والشرق الأوسط والثانية عالميًا بعد المملكة المتحدة.
- تستخدم فى نقل الركاب والبضائع.

السيارات:
- دخلت إلى مصر فى عهد الخديوى توفيق.
- بعد الثورة الصناعية التى اعتمدت على استخدام طاقة البخار ونتج عنها اختراع الماكينات.

ثانيًا النقل المائى

النقل النهرى
- استخدم المصريون القدماء القوارب كوسيلة نقل نهرى لنقل الأفراد والبضائع.
- كانت تصنع من جذوع الأشجار، ويتم ربطها بالأعشاب المتينة، مثل: البردى.
- أشهر المراكب «مركب خوفو»، عثر عليه فى الجهة الجنوبية لهرم خوفو وحاليًا فى المتحف المصرى الكبير وانتقلت القوارب من القنوات والأنهار إلى البحار.

النقل البحرى
- استخدموا القوارب والسفن فى: نقل الركاب - الاحتفالات - التجارة.

أمثلة على الرحلات التجارية:
- رحلات الملك سنفرو إلى بلاد فينيقيا لجلب أخشاب الأرز.
- رحلات الملكة حتشبسوت إلى بلاد بونت لجلب البخور والأخشاب وغيرها من منتجات هذه البلاد.

ثالثًا النقل الجوى

محاولة «عباس بن فرناس» الذى استخدم جناحين للطيران كمحاكاة لحركة الطيور.

حتى نجح «الأخوان رايت» فى الطيران الحقيقى عام ١٩٠٣ م. وتطورت بعد ذلك أشكال الطائرات.

شركة مصر للطيران:
- هى إحدى مؤسسات بنك مصر.
- تعد أول شركة طيران فى الشرق الأوسط، والسابعة على مستوى العالم.

أهمية وسائل النقل

١- وفرت الوقت والجهد لانتقال الأفراد والسلع من مكان لآخر. ٢- ساعدت على التبادل التجارى والتواصل الحضارى بين الدول.

CamScanner ممسوحة ضوئيا بـ

الدرس الثانى
أنواع وسائل النقل فى حياتى

النقل المستدام

يعنى استخدام وسائل نقل صديقة للبيئة تسير باستخدام مصادر طاقة نظيفة مثل: الغاز الطبيعى والكهرباء والطاقة الشمسية.

أنواع وسائل النقل

النقل الجوى

مميزاته وعيوبه

يُستخدم فى نقل الركاب والبضائع سريعة التلف.

المميزات:
- يتميز بالسرعة والانتشار.
- تخطى المرتفعات والبحار.

العيوب:
- تكلفة استخدامه مرتفعة مقارنة بالوسائل الأخرى.

المطارات فى مصر

يوجد فى مصر العديد من المطارات الدولية مثل: «مطار القاهرة الدولى - مطار برج العرب فى الإسكندرية - مطار أسوان».

النقل المائى

بواسطة:
«السفن - المراكب - الأتوبيسات النهرية».

أهميته:
١- يعد أرخص وسائل النقل لكنه بطىء.
٢- يستخدم فى نقل البضائع كبيرة الحجم وثقيلة الوزن.

١ النقل النهرى

يستخدم فى:
- نقل المواد الخام اللازمة للصناعة.
- نقل الركاب أو النزهات النيلية.

٢ النقل البحرى

يتم عن طريق:
قناة السويس - موانئ مصر على:
- ساحل البحر المتوسط مثل: الإسكندرية ودمياط.
- ساحل البحر الأحمر مثل: الغردقة وسفاجا.

النقل البرى

١ على السكك الحديدية

القطارات:
- قطارات «نقل البضائع - نقل الركاب».
- التى تربط بين الوجهين البحرى والقبلى.

مترو الأنفاق:
- يربط بين ثلاث مدن مصرية هى: (القاهرة والجيزة وشبرا الخيمة فى القليوبية).
- تعد مصر أول دولة عربية وإفريقية أنشأت مترو الأنفاق.
- الخط الأول لمترو أنفاق القاهرة هو أول خط مترو فى إفريقيا والشرق الأوسط.

٢ على الطرق المرصوفة

السيارات والأتوبيسات:
- لنقل الركاب.

الشاحنات:
- لنقل البضائع.

جهود الدولة فى:

- تطوير الطرق المرصوفة: إنشاء طرق بمواصفات عالمية - إنشاء الكبارى والمحاور لتخفيف الضغط المرورى، وتقليل الحوادث، وخفض زمن الرحلة.
- تطوير الموانئ: بهدف (تقليل زمن انتظار السفن خارج الميناء - زيادة كمية البضائع المتداولة).
- للتوسع فى استخدام النقل المستدام: خفض معدلات تلوث الهواء - تشجيع المواطنين على استخدام وسائل النقل الجماعى - توفير استخدام الوقود بتحويل السيارات لتعمل بالغاز الطبيعى، وزيادة الأتوبيسات الكهربائية.
- تسعى الدولة إلى إنهاء مشروع القطار الكهربائى السريع والمونوريل.

الدرس الثالث
قواعد وأخلاقيات استخدام وسائل النقل

اليوم العالمى للمرور هو الموافق ٤ مايو من كل عام.

من قواعد قيادة السيارات

- اتباع علامات المرور.
- عدم استخدام الهاتف المحمول أو تناول أى طعام أو شراب أثناء القيادة.
- عدم تجاوز السرعة المحددة.
- تحرك سائق السيارة فى مساره المحدد على الطريق.

قواعد المشاة

- الانتباه إلى إشارات المرور عند عبور الطريق.
- العبور من المكان المخصص لعبور المشاة.
- استخدام كبارى المشاة أو أنفاق العبور.
- السير دائمًا على الرصيف المخصص للمشاة.

علامات المرور

١- علامات أرضية: وهى خطوط مرسومة على الأرض توضح مسار تحرك السيارة على الطريق.

٢- علامات إرشادية: توضح معالم الطريق للسائق مثل: مركز إسعاف.

٣- علامات إلزامية: وهى تشير إلى الاتجاه الإلزامى الذى يجب أن تسير فيه (الطريق الإجبارى).

٤- علامات تحذيرية: تحذر من المخاطر المحتملة مثل: منطقة عمل.

٥- علامات المنع: وهى تشير إلى السلوكيات التى يجب تجنبها أثناء القيادة مثل: ممنوع الانتظار.

٦- علامات ضوئية: وهى تنقسم إلى:
علامات ضوئية دائرية: تضىء باللون «الأحمر أو الأصفر أو الأخضر» لتنظيم حركة مرور السيارات.
علامات ضوئية على شكل إنسان: تضىء باللون «الأحمر أو الأخضر» لتنظيم عبور المشاة.

جهود الدولة لتنظيم حركة المرور

- إصدار قانون المرور
- وضع ملصقات إلكترونية جديدة على كل سيارة، لمعرفة مدى الالتزام بقواعد المرور، وحصر أماكن الكثافات المرورية والتعامل معها
- وضع كاميرات على الطرق

آداب استخدام وسائل النقل

- عدم استخدام المقاعد المخصصة لكبار السن أو المرضى أو النساء الحوامل وذوى الاحتياجات الخاصة.
- عدم جلوس الأطفال فى المقاعد الأمامية للسيارة أو إخراج أجسادهم من النوافذ.
- عدم الكتابة على وسائل النقل.
- عدم إلقاء الحجارة على القطارات أثناء السير.
- إفساح الطريق لسيارة الإسعاف.

وذلك لـ: (الحفاظ على أرواح الناس - التقليل من الحوادث).

موقع التفوق AltFwOK.com

CamScanner ممسوحة ضوئيا بـ

الدرس الرابع
تطور وسائل الاتصال وتأثيرها فى المجتمع

تواصل الناس قديمًا:

قبل معرفة الإنسان الكتابة

- عصور ما قبل التاريخ:
- تم استخدام (الدخان - الأصوات - قرع الطبول) لإرسال الإشارات للآخرين بهدف تحذيرهم من خطر أو الإعلان عن مكانه.

بعد معرفة الإنسان الكتابة

- العصور التاريخية.
- تطورت وسائل الاتصال عبر التاريخ إلى:
  - كتابة رسائل على ورق البردى.
  - استخدام الحمام الزاجل.
  - البريد.

اختراعات القرنين التاسع عشر والعشرين:

- لعبت الاختراعات دورًا فى تطور العالم مثل:
  - اختراع التليغراف.
  - اختراع الهاتف. وكان أول خط هاتفى فى مصر عام ١٨٨١م بين القاهرة والإسكندرية، وقد تغير شكله عبر الزمن حتى وصل إلى شكله الحالى.

شبكة الإنترنت:

- اختراع الإنترنت جعل العالم قرية صغيرة؛ ومن فوائدها:
  - أصبح التواصل أسهل وأسرع بين البشر فى كل دول العالم.
  - البحث عن فرص عمل مناسبة.
  - سهَّل التواصل مع الزملاء والمعلمين للمناقشة.
  - تم توفير العديد من أنواع الترفيه مثل: الألعاب الإلكترونية.
  - سرعة الحصول على المعلومات.
  - العمل عن بعد فى مجالات متعددة مثل: التسوق الإلكترونى.

موقع مصر الرقمية:

- المؤسسات الحكومية تسعى للتحول الرقمى فى مختلف هيئات ومؤسسات الدولة وتوفير الخدمات الإلكترونية للمواطنين مثل:

استخراج الأوراق الرسمية من خلال موقع بوابة مصر الرقمية.

مكافحة الجرائم الإلكترونية من خلال وزارة الداخلية.

سلبيات شبكة الإنترنت:

- إهدار الكثير من الوقت على شبكات التواصل الاجتماعى.
- التباعد بينك وبين أفراد أسرتك.
- وجود معلومات غير صحيحة على شبكة الإنترنت.
- إهمال ممارسة الهوايات.

أنواع المصادر على شبكة الإنترنت

مصادر موثوقة مثل: الكتب - المجلات المتخصصة - المكتبات الرقمية الجامعية

مصادر غير موثوقة: هى المصادر المجهولة التى لا يُعرف كاتبها على وجه التحديد

هيئات مؤثرة وشخصيات مصرية

هيئات مؤثرة

الجهاز المركزى للتعبئة العامة والإحصاء

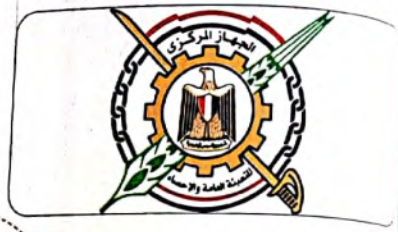

مهامه:

يقوم بجمع البيانات ومعالجتها وتحليلها ونشر الإحصاءات والتقارير السنوية الخاصة بأجهزة الدولة.

ومن أهم مسئولياته القومية: إجراء التعدادات السكانية كل عشر سنوات، وكان آخر تعداد عام ٢٠١٧م.

منظمة اليونسكو

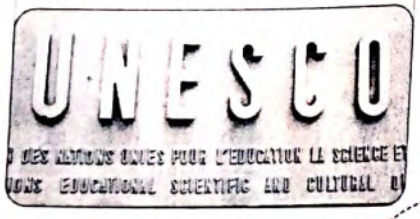

الهدف من إنشائها:

- تتمثل رسالتها فى: إرساء السلام ونبذ الكراهية والعنف من خلال التعاون الدولى فى مجال التربية والعلوم والثقافة.
- تسهم برامجها فى تحقيق أهداف التنمية المستدامة.
- تعمل على توفير فرص التعليم الجيد لجميع الأفراد.
- القضاء على الفقر والمساواة بين الجنسين.

شخصيات مصرية

الملك خوفو

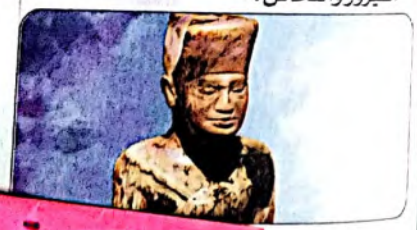

أعماله:

- صاحب الهرم الأكبر (هرم خوفو) الموجود فى محافظة الجيزة.
- بنى الهرم ليكون مقبرة له، ويعد شاهدًا على عظمة المصريين القدماء.
- نشطت التجارة فى عهده.
- أرسل بعثات إلى سيناء بهدف الحصول على الفيروز والنحاس.

الملكة حتشبسوت

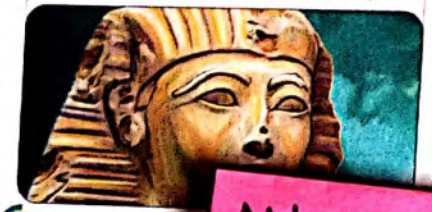

أعمالها:

- أعادت فتح المحاجر والمناجم فى سيناء.
- أرسلت الرحلات البحرية للتجارة مع الدول المجاورة.
- اهتمت بإصلاح أوضاع البلاد الداخلية.
- أسهمت فى مجال العمارة، حيث أنشأت معبد حتشبسوت (الدير البحرى).

AltFwok.com موقع التفوق

CamScanner حة ضوئيا بـ

بنك أسئلة المتميز الشامل في مادة «الدراسات الاجتماعية»

على مقررات الفصل الدراسي الثاني

السؤال الأول اختر الإجابة الصحيحة

١ تم تشييد القلاع والحصون في مصر قديمًا بهدف ..... .

أ حماية البلاد ب جذب السياح ج توفير المساكن د توفير حياة كريمة

٢ المصدر الأول للعملات الأجنبية فى مصر يتثمل في النشاط.....

أ الزراعي ب الرعوى ج الصناعي د السياحى

٣ عند زيارتك لأحد المناطق الأثرية عليك الالتزام .....

أ تصوير القطع الأثرية ب التقاط الصور بجوار الآثار ج حسن معاملة السياح د كتابة عبارات تذكارية على الآثار

٤ أسهمت منظمة اليونسكو في إنقاذ إحدى المناطق الأثرية في مصر من الغرق

أ معبد أبو سمبل ب دير سانت كاترين ج منطقة أبو مينا د وادى الريان

٥ إذا أردت زيارة أحد مواقع التراث الطبيعي في القاهرة فإنك سوف تتوجه لزيارة ..... .

أ برج القاهرة ب محمية الغابة المتحجرة ج قلعة صلاح الدين د محمية وادى الريان

٦ إذا أردت الاستمتاع بشكل هياكل الحيتان التي تكونت في مصر منذ ٤٠ مليون سنة فإنك ستزور إحدى المحميات الطبيعية في محافظة وهي .....

أ القاهرة ب البحيرة ج الفيوم د أسوان

٧ إذا أردت التمتع بالمناظر الخلابة والشعاب المرجانية فعليك زيارة مدينة.....

أ مرسى مطروح ب شرم الشيخ ج الاسكندرية د العلمين

٨ يمثل حضور والدك مؤتمر النقل الذكي نموذج لـ .....

أ السياحة الترفيهية ب السياحة الثقافية ج سياحة المؤتمرات والمهرجانات د السياحة العلاجية

٩ يقع دير سانت كاترين في محافظة .....

أ شمال سيناء ب جنوب سيناء ج البحر الأحمر د مرسى مطروح

١٠ المنظمة التى خصصت يوما عالميا للتوعية بحماية التراث الوطني هى منظمة ..... .

أ اليونسيف ب السياحة ج الفاو د اليونسكو

١١ تنصح زميلك عند زيارته لأحد الأماكن الأثرية بأن يقوم بـ .....

أ تصوير القطع الأثرية ب تناول الأطعمة والمشروبات ج تسجيل زيارته على قطعة أثرية د المحافظة على نظافة المكان

يمكنكم الحصول على المذكرات والاختبارات من خلال مسح رمز الـ QR Code أو من خلال صفحة "المتميز - أ/ محمود سعيد".
® يرجى مراعاة حقوق صاحب المحتوى عند النشر.
El.Motamyez.School

١٢ من المواقع التراثية المسجلة على خريطة التراث العالمي لليونسكو في مصر .....

أ وادي الحيتان ب السد العالي ج برج القاهرة د الحاجز المرجاني

١٣ إذا أردت دعوة أصدقائك الأجانب لمعرفة الجوانب الثقافية لمصر فإنك تقترح عليهم زيارة.....

أ شواطئ البحر الاحمر ب دار الاوبرا ج حديقة الأزهر د شرم الشيخ

١٤ إذا رغب أحد أصدقائك فى قضاء إجازة ترفيهية فيمكنك توجيهه لزيارة

أ مدن البحر الأحمر ب جامع احمد بن طولون ج مجمع الاديان د معرض القاهرة الدولى للكتاب

١٥ الشخص الذي يعانى من بعض الأمراض الجلدية يمكنه زيارة.....

أ واحة سيوة ب الجيزة ج مدينة الأسكندرية د مدينة القاهرة

١٦ إذا قمت بتخطيط لرحلة سياحية لمناطق السياحة العلاجية فى مصر فإنك تختار

أ عيون موسي بسيناء ب مكتبة الأسكندرية ج المتحف المصرى د خان الخليلى

١٧ إذا أردت زيارة أحد مناطق التراث الثقافي في طابا فإنك سوف تتوجه لزيارة .....

أ محمية راس محمد ب الاهرامات ج قلعة قايتباى د قلعة صلاح الدين

١٨ تستهدف المدونة العالمية لأخلاقيات السياحة تحقيق ....

أ السياحة الثقافية ب السياحة المستدامة ج السياحة المؤقتة د السياحة الدينية

١٩ تبذل الدولة جهودًا كبيرة للحفاظ على المناطق الأثرية منها.....

أ تشجيع الاتجار في الآثار ب ترميم المناطق الأثرية ج استبدال الآثار بالمناطق السكنية د تشجيع السكان للبحث عن الآثار

٢٠ مجموع الدخول التي تحققها الأنشطة الاقتصادية والخدمات بمصر يطلق عليها الدخل.....

أ الحقيقي ب المتوسط ج الدولي د القومى

٢١ تجرى جمهورية مصر العربية تعدادها السكاني كل ..... .

أ خمس سنوات ب عشر سنوات ج عشرين سنة د خمسة وعشرين سنة

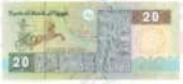

٢٢ تتضمن العملة الورقية التي أمامك وسيلة نقل أخذها المصريون القدماء عن .

أ الفرس ب الروم ج الهكسوس د الانجليز

٢٣ إذا أردت تصدير مصادر الطاقة عبر موانئ البحر المتوسط فعليك بالتوجه إلى ميناء

أ سفاجا ب دمياط ج السويس د الغردقة

٢٤ وضعت الدولة كاميرات على الطرق وملصقات إلكترونية على كل سيارة بهدف .

أ تنظيم عبور المشاه ب مراقبة حوادث الطرق ج حصر أماكن الكثافات السكانية د حصر أماكن الكثافات المرورية

٢٥ تنصح زميل لك باستخدام النقل المائي وذلك لأنه .....

أ أرخص وسائل النقل ب أغلى وسائل النقل ج أسرع وسائل النقل د انتشاره بكل محافظات مصر

يمكنكم الحصول على المذكرات والاختبارات من خلال مسح رمز الـ QR Code أو من خلال صفحة "المتميز - أ/ محمود سعيد".
® يرجى مراعاة حقوق صاحب المحتوى عند النشر.
El.Motamyez.School

٢٦ فشل الجيش الإسرائيلي فى فك الشفرة المصرية المستخدمة فى حرب أكتوبر ١٩٧٣م بسبب ارسالها باللغة

أ الهيروغليفية ب الأمازيغية ج اليونانية د النوبية

٢٧ .....يؤخذ رأيه في معاهدات الصلح والاقتراحات الخاصة بتعديل الدستور

أ المجلس المحلي ب مجلس الدفاع ج مجلس النواب د مجلس الشيوخ

٢٨ إذا دُعيت إلى إلقاء ندوة لشباب الريف فمن الأفضل أن يكون موضوعها عن ..... .

أ أهمية تنظيم الأسرة ب أهمية حرفة الرعي ج ضرورة الهجرة إلى المدن د ضرورة زيادة حجم الأسرة الريفية

٢٩ المحافظة التي يقع بها مينائي الغردقة وسفاجا هي محافظة .....

أ البحر الاحمر ب مطروح ج جنوب سيناء د القاهرة

٣٠ عدم قدرة أحد جيرانك على القراءة والكتابة تعرف بالأمية

أ التكنولوجية ب البصرية ج الهجائية د النفسية

٣١ إذا كنت ترغب في نقل بضائع كبيرة الحجم وثقيلة الوزن فعليك باختيار.....

أ النقل البرى ب النقل المائى ج النقل الجوى د الشاحنات

٣٢ تسعى مصر للقضاء على الأمية الهجائية لذا أنشأت

أ الهيئة القومية للتامين الاجتماعى ب الهيئة العامة للاستعلامات ج الهيئة العامة لتعليم الكبار د مركز دعم واتخاذ القرار

٣٣ أرسل الملك سنفرو رحلاته التجارية إلى بلاد فينيقيا باستخدام.....

أ السيارات ب السفن ج الطائرات د القطارات

٣٤ الجهة المسئولة عن سن قوانين لحماية الأطفال ومنع استغلالهم هي.

أ السلطة القضائية ب السلطة التشريعية ج السلطة التنفيذية د السلطة المحلية

٣٥ تعد السكك الحديدية المصرية ثاني خطوط تم مدها عالميًا بعد خطوط السكك الحديدية في.....

أ المملكة المتحدة ب المملكة الأردنية ج فرنسا د الولايات المتحدة

٣٦ أتوقع أن المسئول عن إصدار قرار إعلان الحرب في حالة تعرض البلاد لأخطار خارجية هو .....

أ رئيس الوزراء ب رئيس الجمهورية ج وزير الدفاع د المجلس المحلى

٣٧ تؤدى مشكلات الأمية والفقر والبطالة إلى ارتفاع

أ متوسط عمر الافراد ب معدل الرفاهية ج معدل الادخار د معدل الجريمة

٣٨ أرسلت حتشبسوت رحلاتها التجارية إلى بلاد.....

أ فينيقيا ب بونت ج السودان د اليونان

٣٩ إذا أرادت الدولة جمع بيانات عن سكانها لتلبية احتياجاتهم في المستقبل فعليها إجراء ..... .

أ حصر للاحتياجات ب تعداد سكانى ج حصر للوفيات د حصر للمتقدمين للخدمة العسكرية

يمكنكم الحصول على المذكرات والاختبارات من خلال مسح رمز الـ QR Code أو من خلال صفحة "المتميز - أ/ محمود سعيد".
® يرجى مراعاة حقوق صاحب المحتوى عند النشر.
El.Motamyez.School

٤٠ للمحافظة على البيئة من التلوث علينا استخدام مصادر الطاقة النظيفة مثل .....

أ البترول ب البنزين ج الطاقة الشمسية د الفحم

٤١ احتفل المصريون القدماء بكثير من الأعياد التي ما زلنا نحتفل بها حتى اليوم، مثل الاحتفال بعيد

أ الفطر ب الأم ج شم النسيم د راس السنة الميلادية

٤٢ تطوير الموانئ البحرية يساعد على .....

أ تنشيط التجارة ب تنوع المحاصيل ج ترشيد المياه د اكتشاف مصادر الطاقة

٤٣ النشاط الاقتصادي الأصلي لسكان البدو هو .....

أ الزراعة ب الصناعة ج التجارة د الرعى

٤٤ تطوير الطريق الدائري دليل على جهود الدولة بتطوير طرق النقل ....

أ البحري ب النهري ج البرى د الجوى

٤٥ وسيلة نقل دخلت إلى مصر في عهد الخديوي توفيق وكانت تعمل بالبخار هي

أ البواخر ب الطائرات ج القوارب د السيارات

٤٦ إذا أردت تصدير السلع الزراعية عبر موانئ البحر الأحمر فعليك بالتوجه إلى ميناء

أ الاسكندرية ب دمياط ج بورتوفيق د الغردقة

٤٧ استخدم المصريون القدماء وسائل النقل المائي مثل ....

أ البراخر ب الغواصات ج ناقلات النفط د القوارب

٤٨ يعتمد اقتصاد واحة سيوة على

أ الزراعة والصناعة ب الزراعة والسياحة ج السياحة والتجارة د الزراعة والتجارة

٤٩ المحافظة الاقل سكانا فى جمهورية مصر العربية هى .....

أ الوادي الجديد ب جنوب سيناء ج أسوان د شمال سيناء

٥٠ مشكلة الأمية في مصر من المشكلات ..... .

أ الاقتصادية ب السياسية ج الاجتماعية د النفسية

٥١ أكثر المشكلات الاجتماعية المنتشرة فى مصر هي.....

أ الأمية ب البطالة ج الزواج المبكر د التلوث

٥٢ يتم إجراء حصر شامل للسكان فى مصر كل عشر سنوات عن طريق ..... .

أ وزارة الصحة والسكان ب الجهاز المركزى للتعبئة العامة والإحصاء ج الجهاز المركزي للرقابة الإدارية د الجهاز المركزى للمحاسبات

٥٣ تشترك مع رئيس الجمهورية في وضع الخطة العامة للدولة .....

أ الحكومة ب السلطة التشريعية ج السلطة القضائية د المجلس المحلى

يمكنكم الحصول على المذكرات والاختبارات من خلال مسح رمز الـ QR Code أو من خلال صفحة "المتميز - أ/ محمود سعيد".
® يرجى مراعاة حقوق صاحب المحتوى عند النشر.
El.Motamyez.School

٥٤ تم مد أول خط سكك حديد في مصر بين القاهرة و.....

أ السويس ب الجيزة ج الإسكندرية د المنيا

٥٥ متابعة جودة الخدمات والمرافق في محافظتي من مهام .....

أ رئيس الوزراء ب الوزراء ج المحافظ د رئيس الجمهورية

٥٦ تنتشر رقصة البمبوطية بين سكان محافظة .....

أ الإسكندرية ب قنا ج القاهرة د السويس

٥٧ يقوم باستجواب الوزراء في حالة وجود مشكلة في وزاراتهم ..... .

أ رئيس الحكومة ب رئيس الدولة ج المجلس المحلى د مجلس النواب

٥٨ الجهة المسئولة عن سن القوانين في مصر هي.....

أ مجلس النواب ب المجلس المحلى ج دار القضاء العالى د مجلس الوزراء

٥٩ عند التخطيط لنزهة نيلية أنت وأسرتك فتنصح باستخدام.....

أ دراجة بخارية ب السيارة ج الغواصة د الأتوبيس النهرى

٦٠ يعد التراث النوبي في محافظة أسوان امتدادًا للحضارة

أ المصرية القديمة ب الرومانية ج اليونانية د الإسلامية

٦١ عندما تريد الإقامة في محافظة حضرية فعليك التوجه إلى محافظة.....

أ الوادي الجديد ب بورسعيد ج الجيزة د المنيا

٦٢ ثاني أعلى محافظات مصر من حيث نسبة الأمية محافظة

أ المنيا ب البحر الأحمر ج القاهرة د بنى سويف

٦٣ يتولى رئيس الجمهورية الرئاسة عن طريق .....

أ التعين ب الانتخاب ج التوريث د التحكيم

٦٤ مصر أولى دول إفريقيا والشرق الأوسط استخدامًا لـ

أ السيارات ب الطائرات ج القطارات د السفن

٦٥ يمثل السلطة التشريعية في مصر .....

أ مجلس الوزراء ب مجلس النواب ج المجلس المحلى د مجلس الدولة

السؤال الثاني

ضع علامة (√) أمام العبارات الصحيحة وعلامة (×) أمام العبارات غير الصحيحة

١ تساعدنا قائمة التراث العالمي على معرفة مواقعنا التراثية الثقافية والطبيعية . ( )

٢ تعد صيانة منطقة الأهرامات من مشروعات تطوير التراث العمراني بالقاهرة. ( )

٣ تم إنشاء القلاع لحماية البلاد من الأعداء وهي تعد من مناطق التراث الطبيعي ( )

يمكنكم الحصول على المذكرات والاختبارات من خلال مسح رمز الـ QR Code أو من خلال صفحة "المتميز - أ/ محمود سعيد".
® يرجى مراعاة حقوق صاحب المحتوى عند النشر.
El.Motamyez.School

٤ تراعى المدونة العالمية لأخلاقيات السياحة حقوق ذوى الاحتياجات الخاصة والأطفال والشيوخ. ( )

٥ معبد الدير البحري من أقدم الأديرة الدينية في مصر. ( )

٦ التعامل الآمن مع المخلفات بالمنشآت السياحية يضر السياحة المستدامة. ( )

٧ يرجع تاريخ منطقة أبو مينا بالإسكندرية إلى الحضارة المصرية القديمة. ( )

٨ كلما اتسع النشاط السياحي فى الدولة كلما ازدادت نسبة البطالة . ( )

٩ إذا قمت بزيارة معرض الكتاب الدولي فأنت بذلك تقوم بسياحة المؤتمرات والمهرجانات. ( )

١٠ تختار اليونسكو بعض الأماكن الفريدة والمميّزة لتكون ضمن قائمة التراث العالمي . ( )

١١ عند زيارتك لمدينة دهب على ساحل البحر الأحمر فأنت تقوم بسياحة علاجية. ( )

١٢ ساهمت منظمة اليونسكو في إنقاذ معبدا أبو سمبل من الغرق بعد بناء السد العالى. ( )

١٣ إذا أرادت الدولة الحفاظ على المصدر الأول للعملات الأجنبية فعليها بدعم الأنشطة السياحية. ( )

١٤ تعد مدينة طيبة من المواقع التراثية المسجلة على خريطة التراث العالمي. ( )

١٥ كلما تطورت أساليب التسويق السياحي ووسائل المواصلات زادت الأنشطة السياحية. ( )

١٦ تخيل أنك ذهبت في رحلة إلى معبد الكرنك فأنت بذلك تقوم بزيارة منطقة للتراث الثقافي ( )

١٧ تمثل زيارتك لمكتبة الإسكندرية نوع من السياحة الترفيهية. ( )

١٨ إذا كنت مسؤلاً عن تنشيط السياحة فى مصر فعليك تطوير وسائل النقل والمنشآت الفندقية. ( )

١٩ يعد تناول الطعام والشراب بجوار المناطق الأثرية أمر مقبول . ( )

٢٠ حماية الشعاب المرجانية فى مصر تدعم السياحة المستدامة. ( )

٢١ استخدام ضوء الكاميرا عند التقاط الصور يمكن أن يؤثر سلبًا على الأماكن الأثرية . ( )

٢٢ زيارة السائحين لمعبد الأقصر، تعد زيارة لمنطقة تراث طبيعي. ( )

٢٣ إذا ذهبت في رحلة إلى منطقة وادى الحيتان في الفيوم فأنت بذلك تكون قمت بزيارة منطقة تراث طبيعي. ( )

٢٤ منطقة القاهرة التاريخية من أهم وأكبر المدن التراثية في العالم. ( )

٢٥ تضم منطقة وادي الحيتان مجموعة من الأشجار المتحجرة على شكل قطع صخرية . ( )

٢٦ الشخص الذى يحتاج إلى علاج واستجمام عليه زيارة العيون الكبريتية بسيوة. ( )

٢٧ عند زيارتك لشواطئ الإسكندرية فإنك تقوم بسياحة ترفيهية . ( )

٢٨ عند زيارتك لأهرامات الجيزة وشارع المعز وخان الخليلي فأنت تقوم بسياحة دينية. ( )

٢٩ عند زيارتك لمعرض القاهرة الدولى للكتاب فأنت تقوم بسياحة علاجية . ( )

٣٠ توضح علامات المرور الأرضية مسار تحرك السيارات . ( )

يمكنكم الحصول على المذكرات والاختبارات من خلال مسح رمز الـ QR Code أو من خلال صفحة "المتميز - أ/ محمود سعيد".
® يرجى مراعاة حقوق صاحب المحتوى عند النشر.
El.Motamyez.School

٣١ يختلف توزيع سكان مصر بين المحافظات . ( )

٣٢ تشير العلامة المرورية 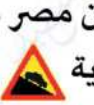 إلى أحد العلامات المرورية التحذيرية . ( )

٣٣ أدى الزواج المبكر إلى زيادة نسبة السكان في الريف بمصر . ( )

٣٤ لتشجيع النقل المستدام يمكنك أن تقترح على والدك استخدام سيارته الخاصة بدلا من وسائل النقل الجماعي. ( )

٣٥ أنشأت منظمة اليونسكو متحف النوبة بمحافظة جنوب سيناء ( )

٣٦ ترتب على إنشاء الكباري والمحاور زيادة زمن رحلة الوصول بين الأماكن. ( )

٣٧ تتشابه لهجات السكان في كل البيئات المصرية ( )

٣٨ أسس بنك مصر أول شركة طيران في العالم ( )

٣٩ يشتهر سكان سيناء بإقامة سباقات الهجن. ( )

٤٠ تعد السفن أول وسيلة نقل مائي عرفها المصري القديم ( )

٤١ تزداد نسبة الأمية بين الاناث عن الذكور ( )

٤٢ يمثل مجلس النواب السلطة التشريعية بينما يمثل مجلس الشيوخ السلطة القضائية في مصر . ( )

٤٣ تمثل الامية مشكلة اقتصادية تواجه المجتمع المصري . ( )

٤٤ يساعد وجود نواب يمثلون الشباب والمرأة على تقدم المجتمع . ( )

٤٥ تقلل الاميه من فرص العمل المتاحة امام الفرد ( )

٤٦ يمثل رئيس الجمهورية السلطة القضائية في مصر. ( )

٤٧ يقابل منصب رئيس الوزراء حاليا منصب رئيس الإدارة المركزية قديما . ( )

٤٨ استخدم المصريون القدماء الكتابة الهيروغليفية فى تسجيل اخبارهم وانجازاتهم ( )

٤٩ كان الوزير على رأس نظام الحكم في مصر القديمة. ( )

٥٠ يرجع ارتفاع نسبة الامية الهجائية بين الشعب المصرى الى التحاق جميع الاطفال بالمدارس ( )

٥١ يختار رئيس الجمهورية نصف أعضاء مجلس النواب. ( )

٥٢ تزداد نسبة البطالة والأميه فى الحضر عن الريف ( )

٥٣ يمكن لمجلس النواب توجيه استجواب لأحد أعضاء الحكومة. ( )

٥٤ تتشابه مظاهر احتفالنا بعيد شم النسيم حاليًا مع احتفال أجدادنا المصريين القدماء ( )

٥٥ تعد الحكومة جزء من السلطة التنفيذية. ( )

٥٦ يتنوع التراث الثقافي لسكان مصر بتنوع المناطق التي يعيشون فيها ( )

٥٧ تعد الدراجة البخارية من وسائل النقل النظيفة. ( )

٥٨ يعمل معظم سكان الحضر بالتجارة والصناعة والخدمات الأخرى . ( )

٥٩ يعد مركب خوفو أقدم أثر مصنوع من الخشب في التاريخ الإنساني. ( )

يمكنكم الحصول على المذكرات والاختبارات من خلال مسح رمز الـ QR Code أو من خلال صفحة "المتميز - أ/ محمود سعيد".
® يرجى مراعاة حقوق صاحب المحتوى عند النشر.
El.Motamyez.School

٦٠ تسببت هجرة سكان المدن إلى الريف في ظهور العشوائيات حول المدن. ( )

٦١ عندما تستخدم الدولة وسائل نقل صديقة للبيئة فهى تحقق مفهوم النقل المستدام. ( )

٦٢ يمثل سكان الحضر أكثر من نصف سكان مصر. ( )

٦٣ يتميز النقل المائى عن غيره بأنه أسرع ولكنه مرتفع التكلفة. ( )

٦٤ يساعد تنظيم الأسرة على زيادة عدد الأطفال لدى الأسرة . ( )

٦٥ يربط القطار الكهربائي بين العين السخنة والعلمين مروزا بالعاصمة الإدارية الجديدة . ( )

٦٦ كلما زادت نسبة الامية زادت معها فرصه الحصول على عمل ( )

٦٧ إذا كنت قائد سيارة ورأيت تلك العلامة المرورية فعليك عدم التوقف نهائيا . ( )

٦٨ اذا استطاع زميلك تشغيل الاجهزة التكنولوجية والتواصل من خلالها فهو يعانى من الامية المعلوماتية . ( )

٦٩ يمكنك عبور الطريق إذا كانت إشارة المرور الضوئية الدائرية لونها أخضر . ( )

٧٠ يمثل أعضاء مجلس النواب جميع فئات المجتمع المصري. ( )

٧١ تختص الحكومة بسن قوانين لحماية البيئة من التلوث . ( )

٧٢ يشرف المحافظ على المشروعات القومية بالدولة ( )

٧٣ استخدم المصريون القدماء جذوع الأشجار المربوطة بالأعشاب المتينة في صناعة القوارب. ( )

٧٤ أخذ الهكسوس العربات الحربية عن المصريين القدماء . ( )

٧٥ تعد مصر أولى الدول عربيًا وإفريقيًا في إنشاء مترو الأنفاق. ( )

٧٦ يمكنك استخدام النقل الجوي عندما تريد نقل بضائع سريعة التلف. ( )

٧٧ إذا رأيت العلامة المرورية على الطريق فهذا يعني وجود محطة وقود . ( )

٧٨ إذا كنت قائد سيارة و رأيت إشارة المرور الضوئية الدائرية لونها أخضر فعليك التوقف فوزا . ( )

٧٩ تساعد علامات المرور الضوئية على شكل إنسان على تنظيم عبور المشاة . ( )

٨٠ تظهر الساعة السكانية نتائج التعداد السكانى الذى يتم اجراءه كل عشر سنوات . ( )

٨١ يقيم معظم السكان الذين يعملون بالزراعة في المدن ( )

٨٢ يعانى معظم سكان الريف من انخفاض الدخل ومستوى المعيشة . ( )

٨٣ يتوزع السكان على كل محافظات مصر بالتساوي ( )

٨٤ تساعد الحكومة رئيس الجمهورية في إدارة شئون البلاد. ( )

٨٥ لعبت اللغة الأمازيغية دورًا مهمًا في الانتصار في حرب أكتوبر ( )

٨٦ يساعد الاهتمام بالتراث الثقافي على زيادة عدد السائحين لمصر ( )

٨٧ اذا كنت من سكان محافظة المنيا فانت تسكن فى أعلى محافظات مصر حيث نسبة الامية ( )

٨٨ تقتصر مشكلة الاميه الهجائية على جمهورية مصر العربية ( )

يمكنكم الحصول على المذكرات والاختبارات من خلال مسح رمز الـ QR Code أو من خلال صفحة "المتميز - أ/ محمود سعيد".
® يرجى مراعاة حقوق صاحب المحتوى عند النشر.
El.Motamyez.School

٨٩ تخضع السلطة التنفيذية للرقابة من السلطة التشريعية. ( )

٩٠ يقتصر تمثيل الشعب المصري في المجالس النيابية على الشباب. ( )

٩١ تشترك الحكومة مع رئيس الجمهورية في وضع الخطة العامة للدولة. ( )

٩٢ كانت طائرة الأخوين رايت أول طائرة في التاريخ. ( )

٩٣ لتحقيق النقل المستدام قامت مصر بتحويل السيارات التى تعمل بالغاز الطبيعي إلى بنزين. ( )

٩٤ تزداد نسبة سكان الريف فى مصر عن نسبة سكان الحضر . ( )

السؤال الثالث اكمل العبارات التالية بالاجابة المناسبة من بنك الكلمات

١

(متحف مفتوح - السياحة - القاهرة - الإسكندرية - سوري مجري العيون - فرص عمل)

١ بنى صلاح الدين.....لتوصيل مياه النيل عبر السواقى إلى القلعة.

٢ من أهم المدن التراثية في العالم مدينة.....

٣ توفر السياحة .....للشباب

٤ تعد .....المصدر الأول للعملات الأجنبية في مصر

٥ تخطط الدولة لتطوير منطقة الأهرامات بهدف تحويلها إلى.....

٢

(توفيق - المعلوماتية - الجهاز المركزي للتعبئة العامة والاحصاء - التحذيرية - حاكم - الهجائية)

١ العلامات.....هى التي تحذر من المخاطر المحتملة

٢ كان الفرعون في مصر قديماً يعين ..... لكل إقليم .

٣ دخلت أول سيارة مصر في عهد الخديوى.....

٤ الجهة المسئولة عن إجراء التعداد السكاني في مصر هي .....

٥ الأمية ..... هي عدم قدرة الفرد على تشغيل الأجهزة الإلكترونية.

٣

(١٠ - الهيروغليفية - أون - مجلس النواب - رئيس الجمهورية - القاهرة - ٥ - السويس)

١ تعتبر محافظة ..... أعلي محافظات مصر سكاناً .

٢ اخترع المصريون القدماء الكتابة .....

٣ يختار رئيس الجمهورية ..... % من أعضاء مجلس النواب .

٤ الجهة المسئولة عن سن القوانين هي .....

٥ تعتبر جامعة ..... هي أول جامعة في التاريخ .

يمكنكم الحصول على المذكرات والاختبارات من خلال مسح رمز الـ QR Code أو من خلال صفحة "المتميز - أ/ محمود سعيد".
® يرجى مراعاة حقوق صاحب المحتوى عند النشر.
El.Motamyez.School

٤

(خوفو - كثرة الانجاب - الريف - الحكومة - السمسمية - الحضر)

١) يمثل سكان ..... نسبة ٥٧,٦ % من عدد السكان في مصر .
٢) يشتهر سكان محافظات القناة باستخدام آلة.....
٣) ..... من أسباب الزيادة السكانية في مصر .
٤) يعد مركب الملك.....هو أقدم أثر خشبي في التاريخ
٥) تعاون.....رئيس الدولة وتتكون الحكومة من رئيس الوزاراء و الوزراء .

٥

(البري - رئيس الجمهورية - الجوي - الوزارات - انسان - السياحة - دائرية)

١) أسرع وسائل النقل هو النقل.....
٢) يقوم ..... بتعيين المحافظين .
٣) تنقسم العلامات الضوئية إلى علامات ضوئية.....وعلامات ضوئية على شكل.....
٤) يقابل الإدارات المركزية في مصر القديمة حالياُ .....
٥) يحتفل سكان واحة سيوة بحصاد التمور والزيتون في عيد .....

٦

(البمبوطية - السيرة الهلالية - السلطة القضائية - الجوي - المنيا - المائي - المدن)

١) تعد محافظة ..... أعلي محافظات مصر في نسبة الأمية .
٢) يستخدم النقل.....فى نقل البضائع ثقيلة الوزن وكبيرة الحجم
٣) يشتهر سكان الصعيد بإنشاد.....
٤) يتجه سكان الريف الي الهجرة الي .....
٥) ..... هي سلطة مستقلة تتولاها المحاكم المتنوعة .

السؤال الرابع — أكتب ما تشير إليه العبارات التالية

١) كان يقوم بتعيين حاكم لكل إقليم في مصر قديماً . ( )
٢) سياحة تتمثل في زيارة المدن الشاطئية مثل مدينة دهب . ( )
٣) حصر شامل للسكان لتحديد الخدمات التي يحتاجونها . ( )
٤) منطقة في الاسكندرية تعد مزاراً دينيا مهددة بالتآكل ( )
٥) أقل محافظات مصر سكاناً بسبب صعوبة مظاهر سطحها . ( )
٦) المواقع الطبيعية الجميلة ذات القيمة العالمية التي يتدخل الإنسان فى صنعها . ( )
٧) هو الدخل الذي تحققه جميع الأنشطة الاقتصادية في عام واحد ( )
٨) عيد يجذب السياح فى واحة سيوة ( )

٩ هي علامات توضح معالم الطريق للسائق ( )
١٠ سياحة تعتمد على زيارة العيون الكبريتية والرمال الساخنه للعلاج أو الاستجمام ( )
١١ هي عربات تجرها الأحصنة ودخلت مصر مع غزو الهكسوس ( )
١٢ عدم القدرة على القراءة أو الكتابة ( )
١٣ تُظهر تقديرات لعدد سكان مصر ( )
١٤ يشتهر بإنشادها صعيد مصر على لسان الراوي ( )
١٥ مدينة تعد من أقدم المدن التاريخية وأكبرها فى العالم ( )
١٦ منطقة أثرية تمتد من ابو سمبل الى فيلة . ( )
١٧ متحف تم إنشاءه فى اسوان . ( )
١٨ الأماكن السياحية والأثرية ذات القيمة العظيمة مثل المعابد والأهرامات والمساجد ( )
١٩ دير يقع فى محافظة جنوب سيناء ( )
٢٠ عدم قدرة الفرد على تشغيل الأجهزة التكنولوجية والتواصل من خلالها ( )
٢١ قائمة تساعد على معرفة المواطنين بالتراث الثقافي والطبيعي فى وطنهم ( )
٢٢ الذين يسكنون الصحارى المصرية و يعملون بحرفة الرعي . ( )
٢٣ إحدى القلاع التى بنيت فى طابا لحماية الطرق البريه والبحرية لمصر ( )
٢٤ كان بنائه سبباً فى إنقاذ اليونسكو لمعبد ابو سمبل ( )
٢٥ منطقة كان يغطيها البحر قديماً وتحتوى على حفريات لأسماك وهياكل وعظام لحيتان ضخمة . ( )
٢٦ سياحة تدعمها مصر للحفاظ على البيئة والموارد الطبيعية ( )
٢٧ مناطق ظهرت بسبب هجرة سكان الريف للمدن ( )
٢٨ هي علامات تشير إلى السلوكيات التي يجب تجنبها أثناء القيادة، ( )
٢٩ عملية حصر شامل للسكان تجريه الدولة كل عشر سنوات ( )
٣٠ هي منظمة الأمم المتحدة للتربية والعلوم والثقافة ( )
٣١ يعبر عن كل ما تركه لنا الاجداد من اماكن تاريخيه وفنون وصناعات ( )
٣٢ مسئول عن أمن الوطن ورعاية مصالح الشعب . ( )
٣٣ سلطة مستقله تتولاها المحاكم المتنوعة ( )
٣٤ أعلي محافظات مصر سكاناً لأنها العاصمة . ( )
٣٥ محمية توجد فى شرق المعادى بمحافظة القاهرة ( )
٣٦ يسكنون الصحاري ويمارسون حرفة الرعي . ( )
٣٧ سياحة تعتمد على زيارة مصر لحضور المؤتمرات او المعارض او المهرجانات . ( )

يمكنكم الحصول على المذكرات والاختبارات من خلال مسح رمز الـ QR Code أو من خلال صفحة "المتميز - أ/ محمود سعيد".
® يرجى مراعاة حقوق صاحب المحتوى عند النشر.
El.Motamyez.School

٣٨ سياحة تعتمد على زيارة الاماكن التاريخية والثقافية مثل اهرامات الجيزة ( )

٣٩ تقليل عدد الاطفال فى الأسرة الواحدة ( )

٤٠ سلطة تتمثل فى رئيس مجلس الوزراء والوزراء ( )

٤١ مسئول عن الحفاظ علي الامن داخل الإقليم . ( )

٤٢ مناطق ظهرت بسبب هجرة سكان الريف الي المدن . ( )

٤٣ الجهة المسئولة عن اجراء التعداد السكاني . ( )

٤٤ هي زيارة أماكن عيون المياه الكبريتية والرمال الساخنة ( )

٤٥ هي علامات تحذر من المخاطر المحتملة ( )

٤٦ مبادرة أطلقتها الدولة لتنمية الريف ( )

٤٧ اقدم الاديرة ويقع جنوب سيناء عند سفح جبل سيناء ( )

٤٨ اكبر واهم المدن التراثية فى العالم لتعدد آثارها ومبانيها التاريخية ( )

٤٩ يمثل السلطة التشريعية ويقوم بسن القوانين في الدولة ( )

السؤال الخامس صل من العمود (أ) بما يناسبه من العمود (ب)

١

	(أ)		(ب)
١	مبادرة أطلقتها الدولة لتنمية الريف	أ	الأمية
٢	تشتهر لديهم سباقات الهجن	ب	منطقة أبو مينا
٣	نجحا في الطيران الحقيقي عام ١٩٠٣م	جـ	حياة كريمة
٤	صنفتها اليونسكو بأنها مهددة بخطر تأكل التربة والمباني.	د	الأخوان رايت
٥	ينتشر بسببها الجهل والخرافات بين الناس	هـ	بدو سيناء

٢

	(أ)		(ب)
١	سياحة تتمثل في زيارة الأماكن الطبيعية الخلابة	أ	طاقة البخار
٢	طاقة كانت السيارات عندما دخلت مصر تعمل بها	ب	مترو الأنفاق
٣	من أنواع النقل البرى وتعد مصر الأولى إفريقيا وعربيا في إنشائه	جـ	تنظيم الأسرة
٤	تعمل الدولة على تنفيذ هذا المشروع لتقليل الأطفال في الأسرة الواحدة	د	السياحة الترفيهية

يمكنكم الحصول على المذكرات والاختبارات من خلال مسح رمز الـ QR Code أو من خلال صفحة "المتميز - أ/ محمود سعيد".
® يرجى مراعاة حقوق صاحب المحتوى عند النشر.
El.Motamyez.School

٣

	(أ)		(ب)
١	لعبت دورا مهما في انتصار الجيش المصري في حرب أكتوبر عام ١٩٧٣ م.	أ	توت
٢	محمية توجد في محافظة جنوب سيناء عند التقاء خليج السويس بالعقبة	ب	اللغة النوبية
٣	حاول استخدام جناحين للطيران كمحاكاة لحركة الطيور	جـ	السياحة
٤	المصدر الأول للعملات الأجنبية في مصر	د	عباس بن فرناس
٥	أول شهور السنة المصرية القديمة	هـ	محمية رأس محمد

٤

	(أ)		(ب)
١	لعبت دورا مهما في انتصار الجيش المصري في حرب أكتوبر عام ١٩٧٣ م.	أ	توت
٢	محمية توجد في محافظة جنوب سيناء عند التقاء خليج السويس بالعقبة	ب	اللغة النوبية
٣	حاول استخدام جناحين للطيران كمحاكاة لحركة الطيور	جـ	السياحة
٤	المصدر الأول للعملات الأجنبية في مصر	د	عباس بن فرناس
٥	أول شهور السنة المصرية القديمة	هـ	محمية رأس محمد

السؤال السادس بم تفسر

١ أهمية منطقة ابو ميناء كموقع تراث عالمي

.....

٢ اكتب تفسيرًا واحدًا لمنع التقاط صور بالقرب من القطع الأثرية.

.....

٣ أهمية السياحة في مصر

.....

٤ إدراج منطقة وادي الحيتان على قائمة التراث عالمي

.....

٥ اكتب تفسيرًا واحدًا لاهتمام الدولة بالمناطق الأثرية.

يمكنكم الحصول على المذكرات والاختبارات من خلال مسح رمز الـ QR Code أو من خلال صفحة "المتميز - أ/ محمود سعيد".
® يرجى مراعاة حقوق صاحب المحتوى عند النشر.
El.Motamyez.School

.....

٦ منطقة أبو ميناء مهددة بالخطر

.....

٧ بناء القلاع والحصون في مناطق مختلفة في مصر قديمًا

.....

٨ اكتب تفسيرًا واحدًا لاهتمام الدولة بتطوير منطقة الأهرامات.

.....

٩ اكتب تفسيرًا واحدًا لاهتمام الدولة بتطوير مدينة القاهرة التاريخية

.....

١٠ اكتب تفسيرًا واحدًا لإصدار الدولة بعض القوانين الخاصة بالآثار.

.....

١١ تسجيل الحكومة المصرية منطقة وادي الريان كمحمية طبيعية ؟

.....

١٢ اهتمام سكان الفيوم بمنطقة وادي الريان ؟

.....

١٣ أهمية قائمة التراث العالمي ؟

.....

١٤ اكتب تفسيرًا واحدًا لأهمية وسائل النقل في حياة الشعوب.

.....

١٥ احتفال منظمة اليونسكو باليوم الدولى لمحو الأمية في الثامن من شهر سبتمبر من كل عام

.....

١٦ اهمية مجلس الشيوخ

.....

١٧ تسمية عيد الحصاد بواحة سيوة بعيد السياحة

.....

١٨ اكتب تفسيرًا واحدًا لأهمية السكك الحديدية.

.....

يمكنكم الحصول على المذكرات والاختبارات من خلال مسح رمز الـ QR Code أو من خلال صفحة "المتميز - أ/ محمود سعيد".
® يرجى مراعاة حقوق صاحب المحتوى عند النشر.
El.Motamyez.School

١٩ أهمية التعداد السكاني لمصر

.....

٢٠ أهمية منصب المحافظ

.....

٢١ اكتب تفسيرًا واحدًا لاهتمام مصر بإنشاء الكبارى والطرق.

.....

٢٢ تنوع التراث الثقافي المصري ؟

.....

٢٣ اكتب تفسيرا واحدا لإصدار الدولة لقانون المرور

.....

٢٤ انخفاض عدد سكان محافظة جنوب سيناء

.....

٢٥ اكتب تفسيرًا واحدًا لاهتمام مصر بتطوير الموانئ البحرية.

.....

٢٦ أهمية التراث الثقافي المصري

.....

٢٧ اكتب تفسيرًا واحدًا لأهمية مجلس النواب المصري ؟

.....

٢٨ انتشار الأمية بين سكان مصر

.....

٢٩ ضرورة الالتزام بقواعد وآداب المرور

.....

٣٠ أهمية منصب رئيس الجمهورية ؟

.....

٣١ نشاط السياحة في واحة سيوة في شهر أكتوبر من كل عام ؟

.....

٣٢ لزيادة حجم الأسرة في الريف عن الحضر ؟

.....

السؤال السابع اجب عن الاسئلة الاتية بما هو مطلوب

١ ما العلاقة بين السد العالي وآثار النوبة؟

.....

٢ اكتب مقترحًا واحدًا للحفاظ على المناطق الأثرية

.....

٣ حدد سببًا واحدًا لضرورة زيارتك لمحافظة جنوب سيناء

.....

٤ اكتب سببًا واحدًا لقدوم السياح لزيارة بلادنا.

.....

٥ استبعد المكان الذى لا ينتمى للمجموعة التالية مع ذكر السبب ؟
(دير سانت كاترين – منطقة أبو مينا - معبد أبو سمبل - المتحف المصرى الكبير)

.....

٦ ماذا تتوقع اذا اهملت الدولة المناطق التراثية بها

.....

٧ ماذا يحدث إذا لم يتم تفعيل قوانين معاقبة التعدي على المناطق الأثرية والسياحية؟

.....

٨ اكتب دليلاً واحدًا على اهتمام سكان محافظة الفيوم بمحمية وادي الريان ؟

.....

٩ اكتب دليلاً واحدًا على الجهود التي تبذلها الدولة للحفاظ على المناطق الأثرية والسياحية.

.....

١٠ اكتب نتيجة واحدة ترتبت على اهتمام اليونسكو بمناطق التراث العالمي التي حددتها على قائمتها؟

.....

١١ اكتب دليلاً واحدًا على جهود الدولة في تطوير منطقة الأهرامات.

.....

١٢ اكتب مقترحا واحدًا للحفاظ على المناطق الأثرية والسياحية في مصر.

.....

١٣ اكتب دليلاً واحدًا على اهتمام اليونسكو بالمناطق التراثية حول العالم ؟

.....

١٤ اكتب دليلًا واحدًا على دعم مصر للسياحة المستدامة

.....

يمكنكم الحصول على المذكرات والاختبارات من خلال مسح رمز الـ QR Code أو من خلال صفحة "المتميز - أ/ محمود سعيد".
® يرجى مراعاة حقوق صاحب المحتوى عند النشر.
El.Motamyez.School

١٥ ماذا يحدث إذا ارتفعت درجات الحرارة وزاد منسوب المياه في المناطق الآثرية بمصر ؟

.....

١٦ ما المقصود بالتراث الطبيعي؟

.....

١٧ اكتب دليلاً واحدًا على اهتمام الدولة بتطوير مدينة القاهرة التاريخية.

.....

١٨ استبعد المكان الذي لا ينتمي للمجموعة التالية مع ذكر السبب ؟
(الغابة المتحجرة - وادى الحيتان - برج القاهرة - محمية نبق)

.....

١٩ اكتب دليلًا واحدًا على اهتمام مصر بالتنمية السياحية

.....

٢٠ اكتب نتيجة واحده ترتبت على استخدام وسائل النقل المستدام

.....

٢١ اكتب دليلا واحدا على اهمية الجهاز المركزي للتعبئة العامة والأحصاء بمصر ؟

.....

٢٢ ما العلاقة بين التراث الثقافي والاقتصاد المصري؟

.....

٢٣ اكتب نتيجة واحدة ترتبت على اهتمام الدولة بالتراث الثقافي ؟

.....

٢٤ اكتب حالة واحدة يفضل فيها استخدام النقل المائي

.....

٢٥ اكتب نتيجة واحدة ترتبت على انتشار الأمية في مصر ؟

.....

٢٦ اكتب نتيجة واحدة ترتبت على الثورة الصناعية .

.....

٢٧ اكتب نتيجة واحدة ترتبت على تأسيس نظام حكم قوي وثابت في مصر القديمة ؟

.....

٢٨ اكتب دليلاً واحدًا على أهمية منصب الفرعون في مصر القديمة ؟

.....

٢٩ ما العلاقة بين زيادة استخدام السيارات والبيئة؟

.....

يمكنكم الحصول على المذكرات والاختبارات من خلال مسح رمز الـ QR Code أو من خلال صفحة "المتميز - أ/ محمود سعيد".
® يرجى مراعاة حقوق صاحب المحتوى عند النشر.
El.Motamyez.School

٣٠ اكتب أهم استخدامات السفن في مصر القديمة.

.....

٣١ اكتب حالة واحدة يفضل فيها استخدام النقل الجوى

.....

٣٢ اكتب دليلاً واحدًا على أن مصر تدعم النقل المستدام .

.....

٣٣ اكتب مقترحًا للحد من هجرة سكان الريف إلى المدن ؟

.....

٣٤ ماذا يحدث اذا لم تهتم الدولة بوضع كاميراتعلى الطرق

.....

٣٥ ماذا يحدث إذا تم القضاء على مشكلة الأمية في مصر؟

.....

٣٦ دلل على أن فن التحطيب له أصول مصرية قديمة ؟

.....

٣٧ اكتب دليلا واحدا على صحة العبارة التالية (تبذل الدولة المصرية جهودا كبيرة لتنظيم حركة المرور وتقليل حوادث الطرق) ؟

.....

٣٨ اكتب دليلاً واحدًا على اهتمام المصريين القدماء بالتعليم ؟

.....

السؤال الثامن

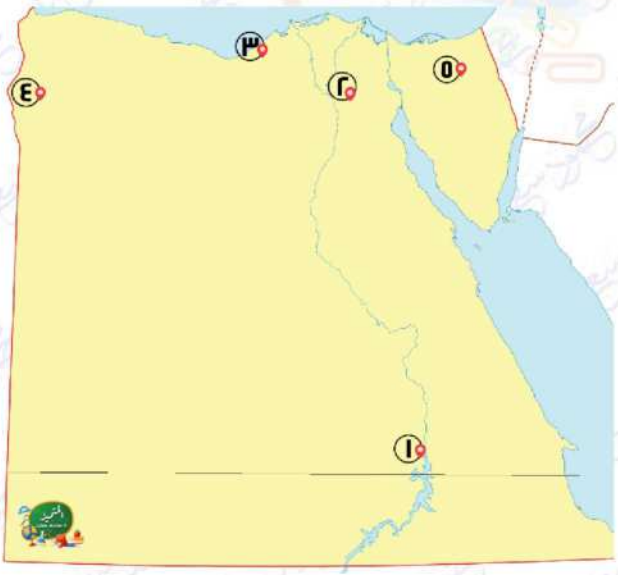

اكتب مدلول الارقام علي الخريطة

١

١ محافظة أنشئ بها متحف النوبة.....

٢ محافظة يوجد بها محمية تضم أشجار متحجرة

.....

٣ منطقة تراثية معرضة لخطر تآكل التربة والمباني

.....

٤ منطقة تشتهر بعيد حصاد التمور والزيتون

.....

٥ محافظة تشتهر بسباقات الهجن .....

يمكنكم الحصول على المذكرات والاختبارات من خلال مسح رمز الـ QR Code أو من خلال صفحة "المتميز - أ/ محمود سعيد".
® يرجى مراعاة حقوق صاحب المحتوى عند النشر.
El.Motamyez.School

٢

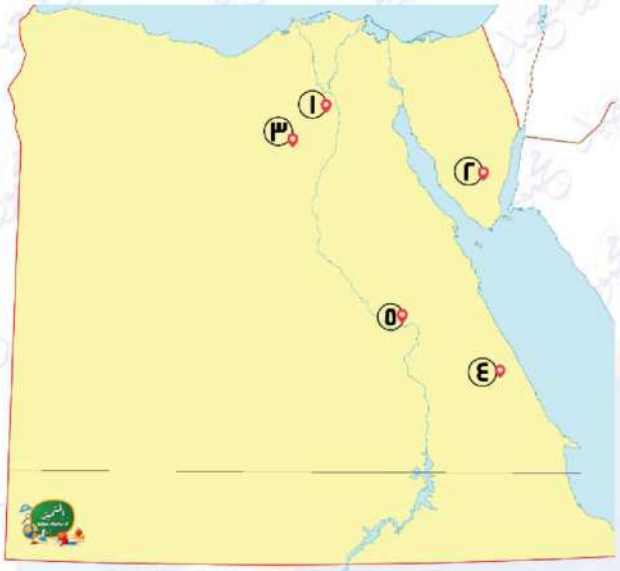

١ محافظة يوجد بها تمثال أبو الهول .....

٢ اقل محافظات مصر سكانا .....

٣ محافظة يوجد بها محمية وادي الريان .....

٤ محافظة تنخفض بها نسبة الامية .....

٥ محافظة يقع فيها متحف السيرة الهلالية .....

٣

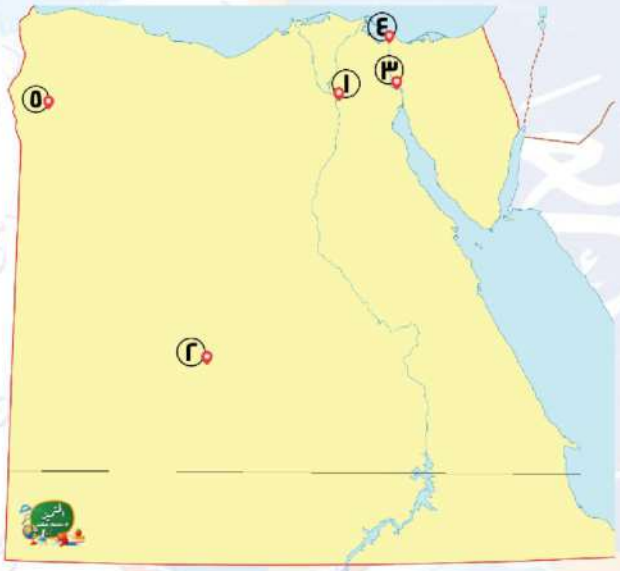

١ اعلي محافظات مصر من حيث عدد السكان .....

٢ محافظة صحراوية يقل سكانها عن مليون نسمة .....

٣ قناة .....

٤ محافظة تشتهر بألة السمسمية .....

٥ يحتفل سكانها بعيد السياحة واحة .....

٤

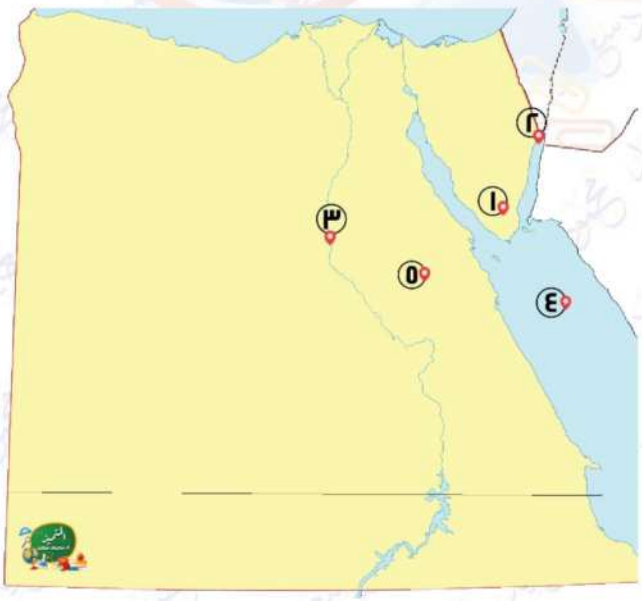

١ اقدم الاديرة المصرية .....

٢ منطقة تراث ثقافي .....

٣ نهر .....

٤ البحر .....

٥ الصحراء .....

يمكنكم الحصول على المذكرات والاختبارات من خلال مسح رمز الـ QR Code أو من خلال صفحة "المتميز - أ/ محمود سعيد".
® يرجى مراعاة حقوق صاحب المحتوى عند النشر.
El.Motamyez.School

٥

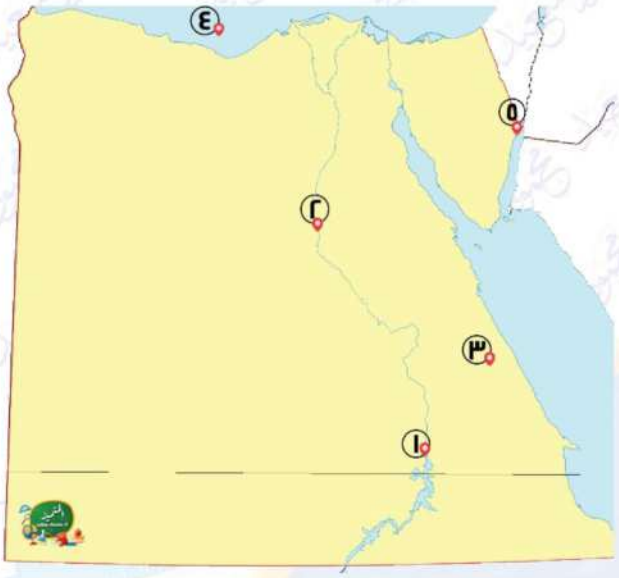

١ اقرب اللغات للغة المصرية القديمة هي لغة أهل.
.....

٢ اعلي محافظات مصر من حيث نسبة الامية .....

٣ اقل محافظات مصر من حيث نسبة الامية
.....

٤ البحر .....

٥ مدينة يوجد بها قلعة صلاح الدين .....

٦

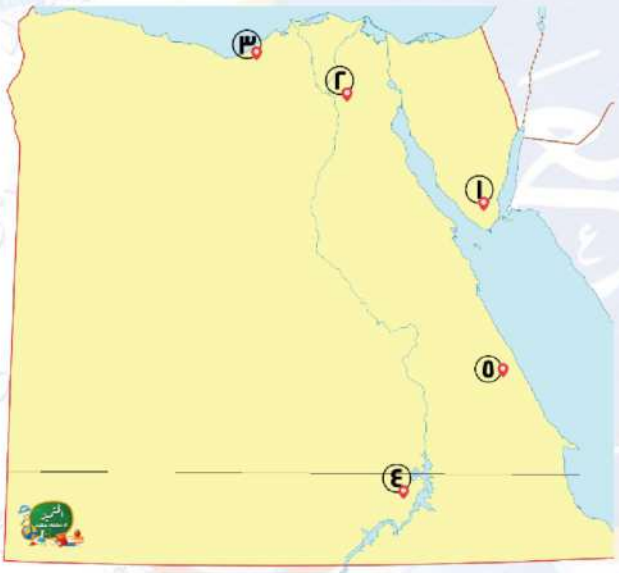

١ محافظة بها موقع أثري مسجل على قائمة التراث العالمي .....

٢ واحدة من اكبر المدن التراثية في العالم .....

٣ مدينة تشتهر بالسياحة الشاطئية .....

٤ معابد انقذتها منظمة اليونسكو .....

٥ محافظة يقع ميناءا الغردقة وسفاجا .....

انتهت الأسئلة مع أطيب الأمنيات بالنجاح والتوفيق

يمكنكم الحصول على المذكرات والاختبارات من خلال مسح رمز الـ QR Code أو من خلال صفحة "المتميز - أ/ محمود سعيد".
® يرجى مراعاة حقوق صاحب المحتوى عند النشر.
El.Motamyez.School

الصف الرابع الابتدائي ٢٠٢٣

بنك أسئلة

المتميز

أ/ محمود سعيد

الاجابات النموذجية لبنك أسئلة

الدراسات الاجتماعية

الفصل الدراسي الثاني

4 الصف الرابع

اعداد

أ / محي الدين سمير أ / اسلام عطية

El.Motamyez.School

يمكنكم الحصول على المذكرات والاختبارات من خلال مسح رمز الـ QR Code
أو من خلال صفحة "المتميز - أ/ محمود سعيد".
® يرجى مراعاة حقوق صاحب المحتوى عند النشر.

بنك أسئلة المتميز الشامل في مادة «الدراسات الاجتماعية»

على مقررات الفصل الدراسي الثاني

السؤال الأول اختر الإجابة الصحيحة

١ تم تشييد القلاع والحصون في مصر قديمًا بهدف ..... .

أ حماية البلاد ب جذب السياح ج توفير المساكن د توفير حياة كريمة

٢ المصدر الأول للعملات الأجنبية فى مصر يتثمل في النشاط.....

أ الزراعي ب الرعوى ج الصناعي د السياحى

٣ عند زيارتك لأحد المناطق الأثرية عليك الالتزام .....

أ تصوير القطع الأثرية ب التقاط الصور بجوار الآثار ج حسن معاملة السياح د كتابة عبارات تذكارية على الآثار

٤ أسهمت منظمة اليونسكو في إنقاذ إحدى المناطق الأثرية في مصر من الغرق

أ معبد أبو سمبل ب دير سانت كاترين ج منطقة أبو مينا د وادى الريان

٥ إذا أردت زيارة أحد مواقع التراث الطبيعي في القاهرة فإنك سوف تتوجه لزيارة ..... .

أ برج القاهرة ب محمية الغابة المتحجرة ج قلعة صلاح الدين د محمية وادى الريان

٦ إذا أردت الاستمتاع بشكل هياكل الحيتان التي تكونت في مصر منذ ٤٠ مليون سنة فإنك ستزور إحدى المحميات الطبيعية في محافظة وهي .....

أ القاهرة ب البحيرة ج الفيوم د أسوان

٧ إذا أردت التمتع بالمناظر الخلابة والشعاب المرجانية فعليك زيارة مدينة.....

أ مرسى مطروح ب شرم الشيخ ج الاسكندرية د العلمين

٨ يمثل حضور والدك مؤتمر النقل الذكي نموذج لـ .....

أ السياحة الترفيهية ب السياحة الثقافية ج سياحة المؤتمرات والمهرجانات د السياحة العلاجية

٩ يقع دير سانت كاترين في محافظة .....

أ شمال سيناء ب جنوب سيناء ج البحر الأحمر د مرسى مطروح

١٠ المنظمة التى خصصت يوما عالميا للتوعية بحماية التراث الوطني هى منظمة ..... .

أ اليونسيف ب السياحة ج الفاو د اليونسكو

١١ تنصح زميلك عند زيارته لأحد الأماكن الأثرية بأن يقوم بـ .....

أ تصوير القطع الأثرية ب تناول الأطعمة والمشروبات ج تسجيل زيارته على قطعة أثرية د المحافظة على نظافة المكان

يمكنكم الحصول على المذكرات والاختبارات من خلال مسح رمز الـ QR Code أو من خلال صفحة "المتميز - أ/ محمود سعيد".
® يرجى مراعاة حقوق صاحب المحتوى عند النشر.
El.Motamyez.School

١٢ من المواقع التراثية المسجلة على خريطة التراث العالمي لليونسكو في مصر .....

أ وادي الحيتان ب السد العالي ج برج القاهرة د الحاجز المرجاني

١٣ إذا أردت دعوة أصدقائك الأجانب لمعرفة الجوانب الثقافية لمصر فإنك تقترح عليهم زيارة.....

أ شواطئ البحر الاحمر ب دار الاوبرا ج حديقة الأزهر د شرم الشيخ

١٤ إذا رغب أحد أصدقائك فى قضاء إجازة ترفيهية فيمكنك توجيهه لزيارة

أ مدن البحر الأحمر ب جامع احمد بن طولون ج مجمع الاديان د معرض القاهرة الدولى للكتاب

١٥ الشخص الذي يعانى من بعض الأمراض الجلدية يمكنه زيارة.....

أ واحة سيوة ب الجيزة ج مدينة الأسكندرية د مدينة القاهرة

١٦ إذا قمت بتخطيط لرحلة سياحية لمناطق السياحة العلاجية فى مصر فإنك تختار

أ عيون موسي بسيناء ب مكتبة الأسكندرية ج المتحف المصرى د خان الخليلى

١٧ إذا أردت زيارة أحد مناطق التراث الثقافي في طابا فإنك سوف تتوجه لزيارة .....

أ محمية راس محمد ب الاهرامات ج قلعة قايتباى د قلعة صلاح الدين

١٨ تستهدف المدونة العالمية لأخلاقيات السياحة تحقيق ....

أ السياحة الثقافية ب السياحة المستدامة ج السياحة المؤقتة د السياحة الدينية

١٩ تبذل الدولة جهودًا كبيرة للحفاظ على المناطق الأثرية منها.....

أ تشجيع الاتجار في الآثار ب ترميم المناطق الأثرية ج استبدال الآثار بالمناطق السكنية د تشجيع السكان للبحث عن الآثار

٢٠ مجموع الدخول التي تحققها الأنشطة الاقتصادية والخدمات بمصر يطلق عليها الدخل.....

أ الحقيقي ب المتوسط ج الدولي د القومى

٢١ تجرى جمهورية مصر العربية تعدادها السكاني كل ..... .

أ خمس سنوات ب عشر سنوات ج عشرين سنة د خمسة وعشرين سنة

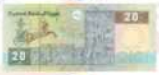

٢٢ تتضمن العملة الورقية التي أمامك وسيلة نقل أخذها المصريون القدماء عن .

أ الفرس ب الروم ج الهكسوس د الانجليز

٢٣ إذا أردت تصدير مصادر الطاقة عبر موانئ البحر المتوسط فعليك بالتوجه إلى ميناء

أ سفاجا ب دمياط ج السويس د الغردقة

٢٤ وضعت الدولة كاميرات على الطرق وملصقات إلكترونية على كل سيارة بهدف .

أ تنظيم عبور المشاه ب مراقبة حوادث الطرق ج حصر أماكن الكثافات السكانية د حصر أماكن الكثافات المرورية

٢٥ تنصح زميل لك باستخدام النقل المائي وذلك لأنه .....

أ أرخص وسائل النقل ب أغلى وسائل النقل ج أسرع وسائل النقل د انتشاره بكل محافظات مصر

يمكنكم الحصول على المذكرات والاختبارات من خلال مسح رمز الـ QR Code أو من خلال صفحة "المتميز - أ/ محمود سعيد".
® يرجى مراعاة حقوق صاحب المحتوى عند النشر.
El.Motamyez.School

٢٦ فشل الجيش الإسرائيلي فى فك الشفرة المصرية المستخدمة فى حرب أكتوبر ١٩٧٣م بسبب ارسالها باللغة

أ الهيروغليفية ب الأمازيغية ج اليونانية د النوبية

٢٧ .....يؤخذ رأيه في معاهدات الصلح والاقتراحات الخاصة بتعديل الدستور

أ المجلس المحلي ب مجلس الدفاع ج مجلس النواب د مجلس الشيوخ

٢٨ إذا دُعيت إلى إلقاء ندوة لشباب الريف فمن الأفضل أن يكون موضوعها عن ..... .

أ أهمية تنظيم الأسرة ب أهمية حرفة الرعي ج ضرورة الهجرة إلى المدن د ضرورة زيادة حجم الأسرة الريفية

٢٩ المحافظة التي يقع بها مينائي الغردقة وسفاجا هي محافظة .....

أ البحر الاحمر ب مطروح ج جنوب سيناء د القاهرة

٣٠ عدم قدرة أحد جيرانك على القراءة والكتابة تعرف بالأمية

أ التكنولوجية ب البصرية ج الهجائية د النفسية

٣١ إذا كنت ترغب في نقل بضائع كبيرة الحجم وثقيلة الوزن فعليك باختيار.....

أ النقل البرى ب النقل المائى ج النقل الجوى د الشاحنات

٣٢ تسعى مصر للقضاء على الأمية الهجائية لذا أنشأت

أ الهيئة القومية للتامين الاجتماعى ب الهيئة العامة للاستعلامات ج الهيئة العامة لتعليم الكبار د مركز دعم واتخاذ القرار

٣٣ أرسل الملك سنفرو رحلاته التجارية إلى بلاد فينيقيا باستخدام.....

أ السيارات ب السفن ج الطائرات د القطارات

٣٤ الجهة المسئولة عن سن قوانين لحماية الأطفال ومنع استغلالهم هي.

أ السلطة القضائية ب السلطة التشريعية ج السلطة التنفيذية د السلطة المحلية

٣٥ تعد السكك الحديدية المصرية ثاني خطوط تم مدها عالميًا بعد خطوط السكك الحديدية في.....

أ المملكة المتحدة ب المملكة الأردنية ج فرنسا د الولايات المتحدة

٣٦ أتوقع أن المسئول عن إصدار قرار إعلان الحرب في حالة تعرض البلاد لأخطار خارجية هو .....

أ رئيس الوزراء ب رئيس الجمهورية ج وزير الدفاع د المجلس المحلى

٣٧ تؤدى مشكلات الأمية والفقر والبطالة إلى ارتفاع

أ متوسط عمر الافراد ب معدل الرفاهية ج معدل الادخار د معدل الجريمة

٣٨ أرسلت حتشبسوت رحلاتها التجارية إلى بلاد.....

أ فينيقيا ب بونت ج السودان د اليونان

٣٩ إذا أرادت الدولة جمع بيانات عن سكانها لتلبية احتياجاتهم في المستقبل فعليها إجراء ..... .

أ حصر للاحتياجات ب تعداد سكانى ج حصر للوفيات د حصر للمتقدمين للخدمة العسكرية

يمكنكم الحصول على المذكرات والاختبارات من خلال مسح رمز الـ QR Code أو من خلال صفحة "المتميز - أ/ محمود سعيد".
® يرجى مراعاة حقوق صاحب المحتوى عند النشر.
El.Motamyez.School

٤٠ للمحافظة على البيئة من التلوث علينا استخدام مصادر الطاقة النظيفة مثل .....

أ البترول ب البنزين ج الطاقة الشمسية د الفحم

٤١ احتفل المصريون القدماء بكثير من الأعياد التي ما زلنا نحتفل بها حتى اليوم، مثل الاحتفال بعيد

أ الفطر ب الأم ج شم النسيم د راس السنة الميلادية

٤٢ تطوير الموانئ البحرية يساعد على .....

أ تنشيط التجارة ب تنوع المحاصيل ج ترشيد المياه د اكتشاف مصادر الطاقة

٤٣ النشاط الاقتصادي الأصلي لسكان البدو هو .....

أ الزراعة ب الصناعة ج التجارة د الرعى

٤٤ تطوير الطريق الدائري دليل على جهود الدولة بتطوير طرق النقل ....

أ البحري ب النهري ج البرى د الجوى

٤٥ وسيلة نقل دخلت إلى مصر في عهد الخديوي توفيق وكانت تعمل بالبخار هي

أ البواخر ب الطائرات ج القوارب د السيارات

٤٦ إذا أردت تصدير السلع الزراعية عبر موانئ البحر الأحمر فعليك بالتوجه إلى ميناء

أ الاسكندرية ب دمياط ج بورتوفيق د الغردقة

٤٧ استخدم المصريون القدماء وسائل النقل المائي مثل ....

أ البراخر ب الغواصات ج ناقلات النفط د القوارب

٤٨ يعتمد اقتصاد واحة سيوة على

أ الزراعة والصناعة ب الزراعة والسياحة ج السياحة والتجارة د الزراعة والتجارة

٤٩ المحافظة الاقل سكانا فى جمهورية مصر العربية هى .....

أ الوادي الجديد ب جنوب سيناء ج أسوان د شمال سيناء

٥٠ مشكلة الأمية في مصر من المشكلات ..... .

أ الاقتصادية ب السياسية ج الاجتماعية د النفسية

٥١ أكثر المشكلات الاجتماعية المنتشرة فى مصر هي.....

أ الأمية ب البطالة ج الزواج المبكر د التلوث

٥٢ يتم إجراء حصر شامل للسكان فى مصر كل عشر سنوات عن طريق ..... .

أ وزارة الصحة والسكان ب الجهاز المركزى للتعبئة العامة والإحصاء ج الجهاز المركزي للرقابة الإدارية د الجهاز المركزى للمحاسبات

٥٣ تشترك مع رئيس الجمهورية في وضع الخطة العامة للدولة .....

أ الحكومة ب السلطة التشريعية ج السلطة القضائية د المجلس المحلى

يمكنكم الحصول على المذكرات والاختبارات من خلال مسح رمز الـ QR Code أو من خلال صفحة "المتميز - أ/ محمود سعيد".
® يرجى مراعاة حقوق صاحب المحتوى عند النشر.
El.Motamyez.School

٥٤ تم مد أول خط سكك حديد في مصر بين القاهرة و.....

أ السويس ب الجيزة ج الإسكندرية د المنيا

٥٥ متابعة جودة الخدمات والمرافق في محافظتي من مهام .....

أ رئيس الوزراء ب الوزراء ج المحافظ د رئيس الجمهورية

٥٦ تنتشر رقصة البمبوطية بين سكان محافظة .....

أ الإسكندرية ب قنا ج القاهرة د السويس

٥٧ يقوم باستجواب الوزراء في حالة وجود مشكلة في وزاراتهم ..... .

أ رئيس الحكومة ب رئيس الدولة ج المجلس المحلى د مجلس النواب

٥٨ الجهة المسئولة عن سن القوانين في مصر هي.....

أ مجلس النواب ب المجلس المحلى ج دار القضاء العالى د مجلس الوزراء

٥٩ عند التخطيط لنزهة نيلية أنت وأسرتك فتنصح باستخدام.....

أ دراجة بخارية ب السيارة ج الغواصة د الأتوبيس النهرى

٦٠ يعد التراث النوبي في محافظة أسوان امتدادًا للحضارة

أ المصرية القديمة ب الرومانية ج اليونانية د الإسلامية

٦١ عندما تريد الإقامة في محافظة حضرية فعليك التوجه إلى محافظة.....

أ الوادي الجديد ب بورسعيد ج الجيزة د المنيا

٦٢ ثاني أعلى محافظات مصر من حيث نسبة الأمية محافظة

أ المنيا ب البحر الأحمر ج القاهرة د بنى سويف

٦٣ يتولى رئيس الجمهورية الرئاسة عن طريق .....

أ التعين ب الانتخاب ج التوريث د التحكيم

٦٤ مصر أولى دول إفريقيا والشرق الأوسط استخدامًا لـ

أ السيارات ب الطائرات ج القطارات د السفن

٦٥ يمثل السلطة التشريعية في مصر .....

أ مجلس الوزراء ب مجلس النواب ج المجلس المحلى د مجلس الدولة

السؤال الثاني

ضع علامة (√) أمام العبارات الصحيحة وعلامة (×) أمام العبارات غير الصحيحة

١ تساعدنا قائمة التراث العالمي على معرفة مواقعنا التراثية الثقافية والطبيعية . ✓

٢ تعد صيانة منطقة الأهرامات من مشروعات تطوير التراث العمراني بالقاهرة. ✗

٣ تم إنشاء القلاع لحماية البلاد من الأعداء وهي تعد من مناطق التراث الطبيعي ✗

يمكنكم الحصول على المذكرات والاختبارات من خلال مسح رمز الـ QR Code أو من خلال صفحة "المتميز - أ/ محمود سعيد".
® يرجى مراعاة حقوق صاحب المحتوى عند النشر.
El.Motamyez.School

٤ تراعى المدونة العالمية لأخلاقيات السياحة حقوق ذوى الاحتياجات الخاصة والأطفال والشيوخ. ✓

٥ معبد الدير البحري من أقدم الأديرة الدينية في مصر. ✗

٦ التعامل الآمن مع المخلفات بالمنشآت السياحية يضر السياحة المستدامة. ✗

٧ يرجع تاريخ منطقة أبو مينا بالإسكندرية إلى الحضارة المصرية القديمة. ✗

٨ كلما اتسع النشاط السياحي فى الدولة كلما ازدادت نسبة البطالة . ✗

٩ إذا قمت بزيارة معرض الكتاب الدولي فأنت بذلك تقوم بسياحة المؤتمرات والمهرجانات. ✓

١٠ تختار اليونسكو بعض الأماكن الفريدة والمميّزة لتكون ضمن قائمة التراث العالمي . ✓

١١ عند زيارتك لمدينة دهب على ساحل البحر الأحمر فأنت تقوم بسياحة علاجية. ✗

١٢ ساهمت منظمة اليونسكو في إنقاذ معبدا أبو سمبل من الغرق بعد بناء السد العالى. ✓

١٣ إذا أرادت الدولة الحفاظ على المصدر الأول للعملات الأجنبية فعليها بدعم الأنشطة السياحية. ✓

١٤ تعد مدينة طيبة من المواقع التراثية المسجلة على خريطة التراث العالمي. ✓

١٥ كلما تطورت أساليب التسويق السياحي ووسائل المواصلات زادت الأنشطة السياحية. ✓

١٦ تخيل أنك ذهبت في رحلة إلى معبد الكرنك فأنت بذلك تقوم بزيارة منطقة للتراث الثقافي ✓

١٧ تمثل زيارتك لمكتبة الإسكندرية نوع من السياحة الترفيهية. ✗

١٨ إذا كنت مسؤلاً عن تنشيط السياحة فى مصر فعليك تطوير وسائل النقل والمنشآت الفندقية. ✓

١٩ يعد تناول الطعام والشراب بجوار المناطق الأثرية أمر مقبول . ✗

٢٠ حماية الشعاب المرجانية فى مصر تدعم السياحة المستدامة. ✓

٢١ استخدام ضوء الكاميرا عند التقاط الصور يمكن أن يؤثر سلبًا على الأماكن الأثرية . ✓

٢٢ زيارة السائحين لمعبد الأقصر، تعد زيارة لمنطقة تراث طبيعي. ✗

٢٣ إذا ذهبت في رحلة إلى منطقة وادى الحيتان في الفيوم فأنت بذلك تكون قمت بزيارة منطقة تراث طبيعي. ✓

٢٤ منطقة القاهرة التاريخية من أهم وأكبر المدن التراثية في العالم. ✓

٢٥ تضم منطقة وادي الحيتان مجموعة من الأشجار المتحجرة على شكل قطع صخرية . ✗

٢٦ الشخص الذى يحتاج إلى علاج واستجمام عليه زيارة العيون الكبريتية بسيوة. ✓

٢٧ عند زيارتك لشواطئ الإسكندرية فإنك تقوم بسياحة ترفيهية . ✓

٢٨ عند زيارتك لأهرامات الجيزة وشارع المعز وخان الخليلي فأنت تقوم بسياحة دينية. ✗

٢٩ عند زيارتك لمعرض القاهرة الدولى للكتاب فأنت تقوم بسياحة علاجية . ✗

٣٠ توضح علامات المرور الأرضية مسار تحرك السيارات . ✓

يمكنكم الحصول على المذكرات والاختبارات من خلال مسح رمز الـ QR Code أو من خلال صفحة "المتميز - أ/ محمود سعيد".
® يرجى مراعاة حقوق صاحب المحتوى عند النشر.
El.Motamyez.School

٣١ يختلف توزيع سكان مصر بين المحافظات . ✓

٣٢ تشير العلامة المرورية 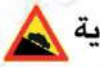 إلى أحد العلامات المرورية التحذيرية . ✓

٣٣ أدى الزواج المبكر إلى زيادة نسبة السكان في الريف بمصر . ✓

٣٤ لتشجيع النقل المستدام يمكنك أن تقترح على والدك استخدام سيارته الخاصة بدلا من وسائل النقل الجماعي. ✗

٣٥ أنشأت منظمة اليونسكو متحف النوبة بمحافظة جنوب سيناء ✗

٣٦ ترتب على إنشاء الكباري والمحاور زيادة زمن رحلة الوصول بين الأماكن. ✗

٣٧ تتشابه لهجات السكان في كل البيئات المصرية ✗

٣٨ أسس بنك مصر أول شركة طيران في العالم ✗

٣٩ يشتهر سكان سيناء بإقامة سباقات الهجن. ✓

٤٠ تعد السفن أول وسيلة نقل مائي عرفها المصري القديم ✗

٤١ تزداد نسبة الأمية بين الاناث عن الذكور ✓

٤٢ يمثل مجلس النواب السلطة التشريعية بينما يمثل مجلس الشيوخ السلطة القضائية في مصر . ✗

٤٣ تمثل الامية مشكلة اقتصادية تواجه المجتمع المصري . ✗

٤٤ يساعد وجود نواب يمثلون الشباب والمرأة على تقدم المجتمع . ✓

٤٥ تقلل الأميه من فرص العمل المتاحة امام الفرد ✓

٤٦ يمثل رئيس الجمهورية السلطة القضائية في مصر. ✗

٤٧ يقابل منصب رئيس الوزراء حاليا منصب رئيس الإدارة المركزية قديما . ✓

٤٨ استخدم المصريون القدماء الكتابة الهيروغليفية فى تسجيل اخبارهم وانجازاتهم ✓

٤٩ كان الوزير على رأس نظام الحكم في مصر القديمة. ✗

٥٠ يرجع ارتفاع نسبة الامية الهجائية بين الشعب المصرى الى التحاق جميع الاطفال بالمدارس ✗

٥١ يختار رئيس الجمهورية نصف أعضاء مجلس النواب. ✗

٥٢ تزداد نسبة البطالة والأميه فى الحضر عن الريف ✗

٥٣ يمكن لمجلس النواب توجيه استجواب لأحد أعضاء الحكومة. ✓

٥٤ تتشابه مظاهر احتفالنا بعيد شم النسيم حاليًا مع احتفال أجدادنا المصريين القدماء ✓

٥٥ تعد الحكومة جزء من السلطة التنفيذية. ✓

٥٦ يتنوع التراث الثقافي لسكان مصر بتنوع المناطق التي يعيشون فيها ✓

٥٧ تعد الدراجة البخارية من وسائل النقل النظيفة. ✗

٥٨ يعمل معظم سكان الحضر بالتجارة والصناعة والخدمات الأخرى . ✓

٥٩ يعد مركب خوفو أقدم أثر مصنوع من الخشب في التاريخ الإنساني. ✓

يمكنكم الحصول على المذكرات والاختبارات من خلال مسح رمز الـ QR Code أو من خلال صفحة "المتميز - أ/ محمود سعيد".
® يرجى مراعاة حقوق صاحب المحتوى عند النشر.
El.Motamyez.School

٦٠ تسببت هجرة سكان المدن إلى الريف في ظهور العشوائيات حول المدن. ✗

٦١ عندما تستخدم الدولة وسائل نقل صديقة للبيئة فهى تحقق مفهوم النقل المستدام. ✓

٦٢ يمثل سكان الحضر أكثر من نصف سكان مصر. ✗

٦٣ يتميز النقل المائى عن غيره بأنه أسرع ولكنه مرتفع التكلفة. ✗

٦٤ يساعد تنظيم الأسرة على زيادة عدد الأطفال لدى الأسرة . ✗

٦٥ يربط القطار الكهربائي بين العين السخنة والعلمين مروزا بالعاصمة الإدارية الجديدة . ✓

٦٦ كلما زادت نسبة الامية زادت معها فرصه الحصول على عمل ✗

٦٧ إذا كنت قائد سيارة ورأيت تلك العلامة المرورية فعليك عدم التوقف نهائيا . ✗

٦٨ اذا استطاع زميلك تشغيل الاجهزة التكنولوجية والتواصل من خلالها فهو يعانى من الامية المعلوماتية . ✗

٦٩ يمكنك عبور الطريق إذا كانت إشارة المرور الضوئية الدائرية لونها أخضر . ✗

٧٠ يمثل أعضاء مجلس النواب جميع فئات المجتمع المصري. ✓

٧١ تختص الحكومة بسن قوانين لحماية البيئة من التلوث . ✗

٧٢ يشرف المحافظ على المشروعات القومية بالدولة ✗

٧٣ استخدم المصريون القدماء جذوع الأشجار المربوطة بالأعشاب المتينة في صناعة القوارب. ✓

٧٤ أخذ الهكسوس العربات الحربية عن المصريين القدماء . ✗

٧٥ تعد مصر أولى الدول عربيًا وإفريقيًا في إنشاء مترو الأنفاق. ✓

٧٦ يمكنك استخدام النقل الجوي عندما تريد نقل بضائع سريعة التلف. ✓

٧٧ إذا رأيت العلامة المرورية على الطريق فهذا يعني وجود محطة وقود . ✗

٧٨ إذا كنت قائد سيارة و رأيت إشارة المرور الضوئية الدائرية لونها أخضر فعليك التوقف فوزا . ✗

٧٩ تساعد علامات المرور الضوئية على شكل إنسان على تنظيم عبور المشاة . ✓

٨٠ تظهر الساعة السكانية نتائج التعداد السكانى الذى يتم اجراءه كل عشر سنوات . ✗

٨١ يقيم معظم السكان الذين يعملون بالزراعة في المدن ✗

٨٢ يعانى معظم سكان الريف من انخفاض الدخل ومستوى المعيشة . ✓

٨٣ يتوزع السكان على كل محافظات مصر بالتساوي ✗

٨٤ تساعد الحكومة رئيس الجمهورية في إدارة شئون البلاد. ✓

٨٥ لعبت اللغة الأمازيغية دورًا مهمًا في الانتصار في حرب أكتوبر ✗

٨٦ يساعد الاهتمام بالتراث الثقافي على زيادة عدد السائحين لمصر ✓

٨٧ اذا كنت من سكان محافظة المنيا فانت تسكن فى أعلى محافظات مصر حيث نسبة الامية ✓

٨٨ تقتصر مشكلة الاميه الهجائية على جمهورية مصر العربية ✗

يمكنكم الحصول على المذكرات والاختبارات من خلال مسح رمز الـ QR Code أو من خلال صفحة "المتميز - أ/ محمود سعيد".
® يرجى مراعاة حقوق صاحب المحتوى عند النشر.
El.Motamyez.School

٨٩ تخضع السلطة التنفيذية للرقابة من السلطة التشريعية. ✓

٩٠ يقتصر تمثيل الشعب المصري في المجالس النيابية على الشباب. ✗

٩١ تشترك الحكومة مع رئيس الجمهورية في وضع الخطة العامة للدولة. ✓

٩٢ كانت طائرة الأخوين رايت أول طائرة في التاريخ. ✓

٩٣ لتحقيق النقل المستدام قامت مصر بتحويل السيارات التى تعمل بالغاز الطبيعي إلى بنزين. ✗

٩٤ تزداد نسبة سكان الريف فى مصر عن نسبة سكان الحضر . ✓

السؤال الثالث اكمل العبارات التالية بالاجابة المناسبة من بنك الكلمات

١

(متحف مفتوح - السياحة - القاهرة - الإسكندرية - سوري مجري العيون - فرص عمل)

١ بنى صلاح الدين...سور مجرى العيون.....لتوصيل مياه النيل عبر السواقى إلى القلعة.

٢ من أهم المدن التراثية في العالم مدينة.....القاهرة.....

٣ توفر السياحة فرص عمل للشباب

٤ تعد السياحة المصدر الأول للعملات الأجنبية في مصر

٥ تخطط الدولة لتطوير منطقة الأهرامات بهدف تحويلها إلى.....متحف مفتوح.....

٢

(توفيق - المعلوماتية - الجهاز المركزي للتعبئة العامة والاحصاء - التحذيرية - حاكم - الهجائية)

١ العلامات.....التحذيرية.....هى التي تحذر من المخاطر المحتملة

٢ كان الفرعون في مصر قديماً يعين .....حاكم ..... لكل إقليم .

٣ دخلت أول سيارة مصر في عهد الخديوى.....توفيق.....

٤ الجهة المسئولة عن إجراء التعداد السكاني في مصر هي ... الجهاز المركزي للتعبئة العامة والاحصاء ...

٥ الأمية المعلوماتية هي عدم قدرة الفرد على تشغيل الأجهزة الإلكترونية.

٣

(١٠ - الهيروغليفية - أون - مجلس النواب - رئيس الجمهورية - القاهرة - ٥ - السويس)

١ تعتبر محافظة .....القاهرة..... أعلي محافظات مصر سكاناً .

٢ اخترع المصريون القدماء الكتابة ..... الهيروغليفية .....

٣ يختار رئيس الجمهورية .....٥..... % من أعضاء مجلس النواب .

٤ الجهة المسئولة عن سن القوانين هي ..... مجلس النواب .....

٥ تعتبر جامعة ..... أون ..... هي أول جامعة في التاريخ .

يمكنكم الحصول على المذكرات والاختبارات من خلال مسح رمز الـ QR Code أو من خلال صفحة "المتميز - أ/ محمود سعيد".
® يرجى مراعاة حقوق صاحب المحتوى عند النشر.
El.Motamyez.School

٤

(خوفو - كثرة الانجاب - الريف - الحكومة - السمسمية - الحضر)

١) يمثل سكان .....الريف..... نسبة ٥٧,٦ % من عدد السكان في مصر .

٢) يشتهر سكان محافظات القناة باستخدام آلة.....السمسمية

٣) .... كثرة الانجاب ..... من أسباب الزيادة السكانية في مصر .

٤) يعد مركب الملك....خوفو.....هو أقدم أثر خشبي في التاريخ

٥) تعاون..... الحكومة .....رئيس الدولة وتتكون الحكومة من رئيس الوزاراء و الوزراء .

٥

(البري - رئيس الجمهورية - الجوي - الوزارات - انسان - السياحة - دائرية)

١) أسرع وسائل النقل هو النقل.....الجوى.....

٢) يقوم ..... رئيس الجمهورية ..... بتعيين المحافظين .

٣) تنقسم العلامات الضوئية إلى علامات ضوئية...دائرية.....وعلامات ضوئية على شكل....إنسان..

٤) يقابل الإدارات المركزية في مصر القديمة حالياً .....الوزارات.....

٥) يحتفل سكان واحة سيوة بحصاد التمور والزيتون في عيد ..... السياحة .....

٦

(البمبوطية - السيرة الهلالية - السلطة القضائية - الجوي - المنيا - المائي - المدن)

١) تعد محافظة ..... المنيا ..... أعلي محافظات مصر في نسبة الأمية .

٢) يستخدم النقل.....المائى.....فى نقل البضائع ثقيلة الوزن وكبيرة الحجم

٣) يشتهر سكان الصعيد بإنشاد.....السيرة الهلالية .....

٤) يتجه سكان الريف الي الهجرة الي ..... المدن .....

٥) ..... السلطة القضائية ..... هي سلطة مستقلة تتولاها المحاكم المتنوعة .

السؤال الرابع أكتب ما تشير إليه العبارات التالية

١) كان يقوم بتعيين حاكم لكل إقليم في مصر قديماً . — الملك (الفرعون)

٢) سياحة تتمثل في زيارة المدن الشاطئية مثل مدينة دهب . — ترفيهية

٣) حصر شامل للسكان لتحديد الخدمات التي يحتاجونها . — التعداد السكاني

٤) منطقة في الاسكندرية تعد مزاراً دينيا مهددة بالتآكل — أبو مينا

٥) أقل محافظات مصر سكاناً بسبب صعوبة مظاهر سطحها . — جنوب سيناء

٦) المواقع الطبيعية الجميلة ذات القيمة العالمية التي يتدخل الإنسان فى صنعها . — التراث الطبيعى

٧) هو الدخل الذي تحققه جميع الأنشطة الاقتصادية في عام واحد — الدخل القومي

يمكنكم الحصول على المذكرات والاختبارات من خلال مسح رمز الـ QR Code أو من خلال صفحة "المتميز - أ/ محمود سعيد".
® يرجى مراعاة حقوق صاحب المحتوى عند النشر.
El.Motamyez.School

٨ عيد يجذب السياح فى واحة سيوة	عيد السياحه
٩ هي علامات توضح معالم الطريق للسائق	علامات ارشادية
١٠ سياحة تعتمد على زيارة العيون الكبريتية والرمال الساخنه للعلاج أو الاستجمام	علاجية
١١ هي عربات تجرها الأحصنة ودخلت مصر مع غزو الهكسوس	العربات الحربية
١٢ عدم القدرة على القراءة أو الكتابة	الأميه الهجائية
١٣ تُظهر تقديرات لعدد سكان مصر	الساعه السكانيه
١٤ يشتهر بإنشادها صعيد مصر على لسان الراوي	السيره الهلاليه
١٥ مدينة تعد من أقدم المدن التاريخية وأكبرها فى العالم	القاهرة
١٦ منطقة أثرية تمتد من ابو سمبل الى فيلة .	آثار النوبة
١٧ متحف تم إنشاءه فى اسوان .	متحف النوبه
١٨ الأماكن السياحية والأثرية ذات القيمة العظيمة مثل المعابد والأهرامات والمساجد	التراث الثقافى
١٩ دير يقع فى محافظة جنوب سيناء	سانت كاترين
٢٠ عدم قدرة الفرد على تشغيل الأجهزة التكنولوجية والتواصل من خلالها	الأميه المعلوماتيه
٢١ قائمة تساعد على معرفة المواطنين بالتراث الثقافي والطبيعي فى وطنهم	التراث العالمى
٢٢ الذين يسكنون الصحارى المصرية و يعملون بحرفة الرعي .	البدو
٢٣ إحدى القلاع التى بنيت فى طابا لحماية الطرق البريه والبحرية لمصر	صلاح الدين
٢٤ كان بنائه سبباً فى إنقاذ اليونسكو لمعبد ابو سمبل	السد العالى
٢٥ منطقة كان يغطيها البحر قديماً وتحتوى على حفريات لأسماك وهياكل وعظام لحيتان ضخمة .	وادى الحيتان
٢٦ سياحة تدعمها مصر للحفاظ على البيئة والموارد الطبيعية	سياحة مستدامة
٢٧ مناطق ظهرت بسبب هجرة سكان الريف للمدن	العشوائيات
٢٨ هي علامات تشير إلى السلوكيات التي يجب تجنبها أثناء القيادة،	علامات المنع
٢٩ عملية حصر شامل للسكان تجريه الدولة كل عشر سنوات	التعداد السكانى
٣٠ هي منظمة الأمم المتحدة للتربية والعلوم والثقافة	اليونسكو
٣١ يعبر عن كل ما تركه لنا الاجداد من اماكن تاريخيه وفنون وصناعات	التراث الثقافى
٣٢ مسئول عن أمن الوطن ورعاية مصالح الشعب .	رئيس الجمهورية
٣٣ سلطة مستقله تتولاها المحاكم المتنوعة	السلطة القضائيه
٣٤ أعلي محافظات مصر سكاناً لأنها العاصمة .	القاهرة
٣٥ محمية توجد فى شرق المعادى بمحافظة القاهرة	الغابة المتحجرة
٣٦ يسكنون الصحاري ويمارسون حرفة الرعي .	البدو

يمكنكم الحصول على المذكرات والاختبارات من خلال مسح رمز الـ QR Code أو من خلال صفحة "المتميز - أ/ محمود سعيد".
® يرجى مراعاة حقوق صاحب المحتوى عند النشر.
El.Motamyez.School

٣٧	سياحة تعتمد على زيارة مصر لحضور المؤتمرات او المعارض او المهرجانات .	المؤتمرات والمهرجانات
٣٨	سياحة تعتمد على زيارة الاماكن التاريخية والثقافية مثل اهرامات الجيزة	ثقافيه
٣٩	تقليل عدد الاطفال فى الأسرة الواحدة	تنظيم الاسره
٤٠	سلطة تتمثل فى رئيس مجلس الوزراء والوزراء	السلطة التنفيذية
٤١	مسئول عن الحفاظ علي الامن داخل الإقليم .	حاكم الإقليم
٤٢	مناطق ظهرت بسبب هجرة سكان الريف الي المدن .	العشوائيات
٤٣	الجهة المسئولة عن اجراء التعداد السكاني .	الجهاز المركزي للتعبئة
٤٤	هي زيارة أماكن عيون المياه الكبريتية والرمال الساخنة	السياحة العلاجية
٤٥	هي علامات تحذر من المخاطر المحتملة	علامات تحذيرية
٤٦	مبادرة أطلقتها الدولة لتنمية الريف	مبادرة حياة كريمة
٤٧	اقدم الاديرة ويقع جنوب سيناء عند سفح جبل سيناء	دير سانت كاترين
٤٨	اكبر واهم المدن التراثية فى العالم لتعدد آثارها ومبانيها التاريخية	القاهرة
٤٩	يمثل السلطة التشريعية ويقوم بسن القوانين فى الدولة	مجلس النواب

السؤال الخامس صل من العمود (أ) بما يناسبه من العمود (ب)

١

	(أ)		(ب)	
١	مبادرة أطلقتها الدولة لتنمية الريف	أ	الأمية	١ - ج
٢	تشتهر لديهم سباقات الهجن	ب	منطقة أبو مينا	٢ - هـ
٣	نجحا في الطيران الحقيقي عام ١٩٠٣م	ج	حياة كريمة	٣ - د
٤	صنفتها اليونسكو بأنها مهددة بخطر تأكل التربة والمباني.	د	الأخوان رايت	٤ - ب
٥	ينتشر بسببها الجهل والخرافات بين الناس	هـ	بدو سيناء	٥ - أ

٢

	(أ)		(ب)	
١	سياحة تتمثل في زيارة الأماكن الطبيعية الخلابة	أ	طاقة البخار	١ - د
٢	طاقة كانت السيارات عندما دخلت مصر تعمل بها	ب	مترو الأنفاق	٢ - أ
٣	من أنواع النقل البرى وتعد مصر الأولى إفريقيا وعربيا في إنشائه	ج	تنظيم الأسرة	٣ - ب
٤	تعمل الدولة على تنفيذ هذا المشروع لتقليل الأطفال في الأسرة الواحدة	د	السياحة الترفيهية	٤ - ج

يمكنكم الحصول على المذكرات والاختبارات من خلال مسح رمز الـ QR Code أو من خلال صفحة "المتميز - أ/ محمود سعيد".
® يرجى مراعاة حقوق صاحب المحتوى عند النشر.
El.Motamyez.School

٣

	(أ)		(ب)	
١	لعبت دورا مهما في انتصار الجيش المصري في حرب أكتوبر عام ١٩٧٣ م.	أ	توت	١ - ب
٢	محمية توجد في محافظة جنوب سيناء عند التقاء خليج السويس بالعقبة	ب	اللغة النوبية	٢ - هـ
٣	حاول استخدام جناحين للطيران كمحاكاة لحركة الطيور	جـ	السياحة	٣ - د
٤	المصدر الأول للعملات الأجنبية في مصر	د	عباس بن فرناس	٤ - ج
٥	أول شهور السنة المصرية القديمة	هـ	محمية رأس محمد	٥ - أ

٤

	(أ)		(ب)	
١	لعبت دورا مهما في انتصار الجيش المصري في حرب أكتوبر عام ١٩٧٣ م.	أ	توت	١ - ب
٢	محمية توجد في محافظة جنوب سيناء عند التقاء خليج السويس بالعقبة	ب	اللغة النوبية	٢ - هـ
٣	حاول استخدام جناحين للطيران كمحاكاة لحركة الطيور	جـ	السياحة	٣ - د
٤	المصدر الأول للعملات الأجنبية في مصر	د	عباس بن فرناس	٤ - ج
٥	أول شهور السنة المصرية القديمة	هـ	محمية رأس محمد	٥ - أ

السؤال السادس بم تفسر

١ أهمية منطقة ابو ميناء كموقع تراث عالمي

لأنها مزارًا دينيا واثريا يرجع لفترة الحكم الروماني لمصر

٢ اكتب تفسيرًا واحدًا لمنع التقاط صور بالقرب من القطع الأثرية.

تؤثر سلبا على الأثار

٣ أهمية السياحة في مصر

المصدر الأول للعملات الاجنبية - توفر فرص العمل

٤ إدراج منطقة وادي الحيتان على قائمة التراث عالمي

لان بها هياكل وعظام لحيتان ضخمة كانت تعيش قبل ٤٠ مليون سنة

٥ اكتب تفسيرًا واحدًا لاهتمام الدولة بالمناطق الأثرية.

لحمايتها والمحافظة عليها وجذب السياح

يمكنكم الحصول على المذكرات والاختبارات من خلال مسح رمز الـ QR Code أو من خلال صفحة "المتميز - أ/ محمود سعيد".
® يرجى مراعاة حقوق صاحب المحتوى عند النشر.
El.Motamyez.School

٦ منطقة أبو ميناء مهددة بالخطر

بسبب تأكل التربة والمباني

٧ بناء القلاع والحصون في مناطق مختلفة في مصر قديمًا

حماية البلاد

٨ اكتب تفسيرًا واحدًا لاهتمام الدولة بتطوير منطقة الأهرامات.

لأسترجاع صورتها التاريخية وتعظيم قيمتها الأثرية وتحويلها لمتحف مفتوح

٩ اكتب تفسيرًا واحدًا لاهتمام الدولة بتطوير مدينة القاهرة التاريخية

لحماية المباني الأثرية والتاريخية بها

١٠ اكتب تفسيرًا واحدًا لإصدار الدولة بعض القوانين الخاصة بالآثار.

للمحافظة عليها وبسبب قيمته التاريخية والاقتصادية

١١ تسجيل الحكومة المصرية منطقة وادي الريان كمحمية طبيعية ؟

بسبب مناظرها الطبيعية المميزة (البحيرات والشلالات) والحيوانات البرية (ثعالب - غزلان)

١٢ اهتمام سكان الفيوم بمنطقة وادي الريان ؟

لانها مصدر دخل لهم من السياحة

١٣ أهمية قائمة التراث العالمي ؟

تساعد المواطنين على معرفة التراث الطبيعى والثقافى فى وطنهم

١٤ اكتب تفسيرًا واحدًا لأهمية وسائل النقل في حياة الشعوب.

توفر الوقت والجهد لانتقال الافراد والسلع

١٥ احتفال منظمة اليونسكو باليوم الدولي لمحو الأمية في الثامن من شهر سبتمبر من كل عام

لتوعية العالم بأهمية محو الامية

١٦ اهمية مجلس الشيوخ

يتم اخذ رأيه في معاهدات الصلح - مشروعا ت القوانين - الاقتراحات الخاصة بتعديل مواد الدستور .

١٧ تسمية عيد الحصاد بواحة سيوة بعيد السياحة

لان هذا الاحتفال يجذب السياح من كل مكان للاستمتاع به .

١٨ اكتب تفسيرًا واحدًا لأهمية السكك الحديدية.

نقل الركاب والبضائع

١٩ أهمية التعداد السكاني لمصر

تحديد الخدمات التي يحتاجها السكان في الحاضر والمستقبل .

٢٠ أهمية منصب المحافظ

يقوم بعدة مهام منها إدارة شئون المحافظة وحفظ الامن والنظام بالمحافظة ومتابعة جودة المرافق والخدمات العامة كالتعليم والصحة والاشراف علي تنفيذ المشروعات التنموية .

يمكنكم الحصول على المذكرات والاختبارات من خلال مسح رمز الـ QR Code أو من خلال صفحة "المتميز - أ/ محمود سعيد".
® يرجى مراعاة حقوق صاحب المحتوى عند النشر.
El.Motamyez.School

٢١ اكتب تفسيرًا واحدًا لاهتمام مصر بإنشاء الكبارى والطرق.

لتقليل الحوادث / والمسافات / والزحام / وزمن الرحلة

٢٢ تنوع التراث الثقافي المصري ؟

بسبب تنوع العادات والتقاليد ومظاهر الاحتفالات والزي والمأكولات .

٢٣ اكتب تفسيرا واحدا لإصدار الدولة لقانون المرور

لتنظيم حركة المرور / وتقليل الحوادث

٢٤ انخفاض عدد سكان محافظة جنوب سيناء

بسبب صعوبة مظاهر سطحها وندرة المياة بها

٢٥ اكتب تفسيرًا واحدًا لاهتمام مصر بتطوير الموانئ البحرية.

لتقليل زمن انتظار السفن خارج الميناء / وتنشيط التجارة

٢٦ أهمية التراث الثقافي المصري

تنشيط الساحة - توفير فرص عمل للشباب - زيادة الدخل القومي

٢٧ اكتب تفسيرًا واحدًا لأهمية مجلس النواب المصري ؟

سن القوانين فى الدولة

٢٨ انتشار الأمية بين سكان مصر

بسبب الزيادة السكانية

٢٩ ضرورة الالتزام بقواعد وآداب المرور

للحفاظ على ارواح الناس / وتقليل الحوادث

٣٠ أهمية منصب رئيس الجمهورية ؟

مسئول عن أمن الوطن - رعاية مصالح الشعب - يمثل مصر محليا ودوليا

٣١ نشاط السياحة في واحة سيوة في شهر أكتوبر من كل عام ؟

بسبب الاحتفال بعيد حصاد التمور والزيتون

٣٢ لزيادة حجم الأسرة في الريف عن الحضر ؟

بسبب كثرة الانجاب والزواج المبكر

السؤال السابع اجب عن الاسئلة الاتية بما هو مطلوب

١ ما العلاقة بين السد العالي وآثار النوبة؟

بسبب بناء السد العالي تعرضت آثار النوبة للغرق وقامت منظمة اليونسكو بإنقاذهم

٢ اكتب مقترحًا واحدًا للحفاظ على المناطق الأثرية

تشكيل لجان متخصصة لمتابعة المناطق الاثرية باستمرار وصيانتها

يمكنكم الحصول على المذكرات والاختبارات من خلال مسح رمز الـ QR Code أو من خلال صفحة "المتميز - أ/ محمود سعيد".
® يرجى مراعاة حقوق صاحب المحتوى عند النشر.
El.Motamyez.School

٣ حدد سببًا واحدًا لضرورة زيارتك لمحافظة جنوب سيناء

لان بها عيون موسى - مدينة شرم الشيخ - ومحمية رأس محمد - ودير سانت كاثرين

٤ اكتب سببًا واحدًا لقدوم السياح لزيارة بلادنا.

لزيارة الأماكن السياحية والأثرية - والاستمتاع بالمناظر الطبيعية الخلابة والمناخ المعتدل

٥ استبعد المكان الذى لا ينتمى للمجموعة التالية مع ذكر السبب ؟

(دير سانت كاترين – منطقة أبو مينا - معبد أبو سمبل - المتحف المصري الكبير)

المتحف المصرى الكبير لأنه متحف يضم قطع أثرية وليس مثل باقى الاماكن من التراث الثقافي المسجلة بقائمة التراث العالمي.

٦ ماذا تتوقع اذا اهملت الدولة المناطق التراثية بها

سوف تختفى بعض المناطق التراثية المهددة بالخطر - يقل اعداد السائحين

٧ ماذا يحدث إذا لم يتم تفعيل قوانين معاقبة التعدي على المناطق الأثرية والسياحية؟

تدهور المناطق الاثرية والسياحية

٨ اكتب دليلاً واحدًا على اهتمام سكان محافظة الفيوم بمحمية وادي الريان ؟

يمنعون صيد الحيوانات البرية فيها

٩ اكتب دليلاً واحدًا على الجهود التي تبذلها الدولة للحفاظ على المناطق الأثرية والسياحية.

ترميم وصيانة الأثار

١٠ اكتب نتيجة واحدة ترتبت على اهتمام اليونسكو بمناطق التراث العالمي التي حددتها على قائمتها؟

أدى الى دعم السياحة - وزيادة الدخل القومى للدولة

١١ اكتب دليلاً واحدًا على جهود الدولة في تطوير منطقة الأهرامات.

اقامت الدولة الفنادق وتوفير الخدمات السياحية - وتطوير المنطقة المحيطة - وانشاء ممشى سياحى

١٢ اكتب مقترحا واحدًا للحفاظ على المناطق الأثرية والسياحية في مصر.

صيانة وتطوير المناطق الأثرية والسياحية

١٣ اكتب دليلاً واحدًا على اهتمام اليونسكو بالمناطق التراثية حول العالم ؟

حيث قامت بترميم مدينة صنعاء القديمة فى اليمن

١٤ اكتب دليلًا واحدًا على دعم مصر للسياحة المستدامة

حيث تقوم بـــ: ترشيد استهلاك الطاقة فى المنشئات السياحية - التعامل الأمن مع المخلفات - الاعتماد على الطاقة النظيفة

١٥ ماذا يحدث إذا ارتفعت درجات الحرارة وزاد منسوب المياه في المناطق الآثرية بمصر ؟

غرق الكثير من المناطق التراثية خاصة فى المدن الساحلية مثل الأسكندرية

١٦ ما المقصود بالتراث الطبيعي؟

هو المواقع الجميلة ذات القيمة العالية التي لم يتدخل الإنسان في صناعتها أو التأثير فيها

يمكنكم الحصول على المذكرات والاختبارات من خلال مسح رمز الـ QR Code أو من خلال صفحة "المتميز - أ/ محمود سعيد".
® يرجى مراعاة حقوق صاحب المحتوى عند النشر.
El.Motamyez.School

١٧ اكتب دليلاً واحدًا على اهتمام الدولة بتطوير مدينة القاهرة التاريخية.

ترميم وصيانة منطقة الأزهر - والغورية - والدرب الاحمر - ومسجد احمد بن طولون

١٨ استبعد المكان الذي لا ينتمي للمجموعة التالية مع ذكر السبب ؟

(الغابة المتحجرة - وادى الحيتان - برج القاهرة - محمية نبق)

برج القاهرة - لأنه من التراث الثقافى اما باقى الاماكن من التراث الطبيعى

١٩ اكتب دليلًا واحدًا على اهتمام مصر بالتنمية السياحية

قامت بأنشاء وتطوير المنشئات السياحية (فنادق والقرى) - صيانة المناطق الأثرية

٢٠ اكتب نتيجة واحده ترتبت على استخدام وسائل النقل المستدام

تقليل تلوث الهواء / توفير استخدام الوقود

٢١ اكتب دليلا واحدا على اهمية الجهاز المركزى للتعبئة العامة والأحصاء بمصر ؟

يقوم بعمل تعداد سكاني كل عشر سنوات لتحديد الخدمات التى يحتاجها السكان فى الحاضر والمستقبل

٢٢ ما العلاقة بين التراث الثقافي والاقتصاد المصري؟

يساهم التراث الثقافي فى تنشيط السياحة وتوفير فرص عمل للشباب وزيادة الدخل القومى

٢٣ اكتب نتيجة واحدة ترتبت على اهتمام الدولة بالتراث الثقافي ؟

ادى الى زيادة عدد السياح - وزيادة الدخل القومي

٢٤ اكتب حالة واحدة يفضل فيها استخدام النقل المائي

عند نقل البضائع كبيرة الحجم وثقيلة الوزن

٢٥ اكتب نتيجة واحدة ترتبت على انتشار الأمية في مصر ؟

انتشار الجهل والخرافات - انتشار البطالة والفقر - قلة فرص العمل

٢٦ اكتب نتيجة واحدة ترتبت على الثورة الصناعية .

اختراع الماكينات وتطور صناعة السيارات

٢٧ اكتب نتيجة واحدة ترتبت على تأسيس نظام حكم قوي وثابت في مصر القديمة ؟

تحقيق القوى والرخاء لمصر عبر العصور مما ساعد على بناء الحضارة المصرية القديمة

٢٨ اكتب دليلاً واحدًا على أهمية منصب الفرعون في مصر القديمة ؟

ادارة شئون البلاد - عقد المعاهدات - إصدار القوانين

٢٩ ما العلاقة بين زيادة استخدام السيارات والبيئة؟

زيادة استخدام السيارات يؤدى الى تلوث الهواء

٣٠ اكتب أهم استخدامات السفن في مصر القديمة.

نقل الركاب والاحتفالات والتجارة

٣١ اكتب حالة واحدة يفضل فيها استخدام النقل الجوى

عند نقل بضائع سريعة التلف

يمكنكم الحصول على المذكرات والاختبارات من خلال مسح رمز الـ QR Code أو من خلال صفحة "المتميز - أ/ محمود سعيد".
® يرجى مراعاة حقوق صاحب المحتوى عند النشر.
El.Motamyez.School

٣٢ اكتب دليلاً واحدًا على أن مصر تدعم النقل المستدام .

قامت بتحويل الكثير من السيارات لتعمل بالغاز الطبيعي / زيادة استخدام الأتوبيسات التي تعمل بالغاز الطبيعي والكهرباء

٣٣ اكتب مقترحًا للحد من هجرة سكان الريف إلى المدن ؟

توفير فرص عمل لهم - رفع مستوى المعيشة لسكان الريف

٣٤ ماذا يحدث اذا لم تهتم الدولة بوضع كاميرات على الطرق

عدم معرفة مدى الالتزام بقواعد المرور / وعدم معرفة اماكن الكثافات المرورية

٣٥ ماذا يحدث إذا تم القضاء على مشكلة الأمية في مصر؟

يختفى الجهل والخرافات بين الناس- وتزداد فرص العمل

٣٦ دلل على أن فن التحطيب له أصول مصرية قديمة ؟

حيث يوجد على حائط معبد الكرنك لوحة منقوش عليها تمثال للأله حورس يعلم امنحوتب فن التحطيب

٣٧ اكتب دليلا واحدا على صحة العبارة التالية (تبذل الدولة المصرية جهودا كبيرة لتنظيم حركة المرور وتقليل حوادث الطرق) ؟

قامت بإصدار قانون المرور - وضعت كاميرات على الطرق

٣٨ اكتب دليلاً واحدًا على اهتمام المصريين القدماء بالتعليم ؟

حيث اخترعوا الكتابة الهيروغليفية - اهتموا ببناء المدارس

السؤال الثامن

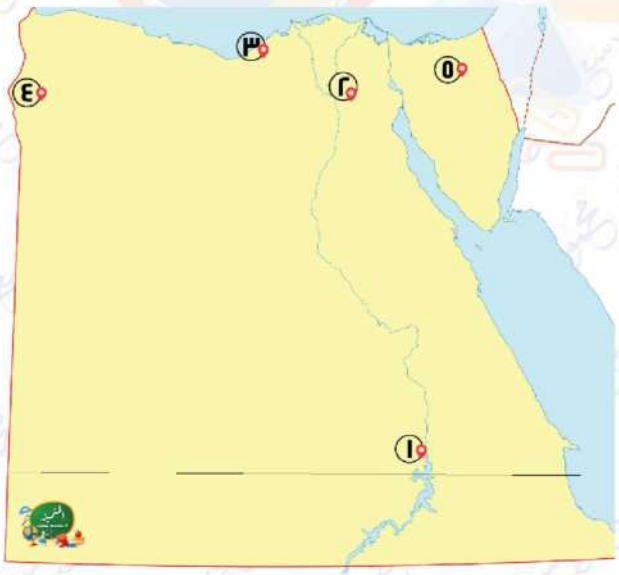

اكتب مدلول الارقام علي الخريطة

١

١ محافظة أنشئ بها متحف النوبة....أسوان ....

٢ محافظة يوجد بها محمية تضم أشجار متحجرة .....القاهرة .....

٣ منطقة تراثية معرضة لخطر تآكل التربة والمباني .....ابومينا .....

٤ منطقة تشتهر بعيد حصاد التمور والزيتون ....واحة سيوة .....

٥ محافظة تشتهر بسباقات الهجن .... شمال سيناء ....

يمكنكم الحصول على المذكرات والاختبارات من خلال مسح رمز الـ QR Code أو من خلال صفحة "المتميز - أ/ محمود سعيد".
® يرجى مراعاة حقوق صاحب المحتوى عند النشر.
El.Motamyez.School

٢

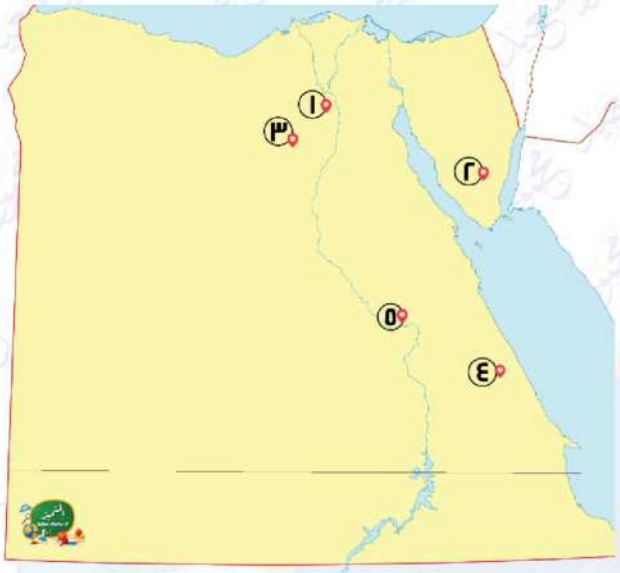

١ محافظة يوجد بها تمثال أبو الهول ....الجيزة...

٢ اقل محافظات مصر سكانا .... جنوب سيناء .....

٣ محافظة يوجد بها محمية وادي الريان ... الفيوم....

٤ محافظة تنخفض بها نسبة الامية .... البحر الأحمر ...

٥ محافظة يقع فيها متحف السيرة الهلالية .... قنا ....

٣

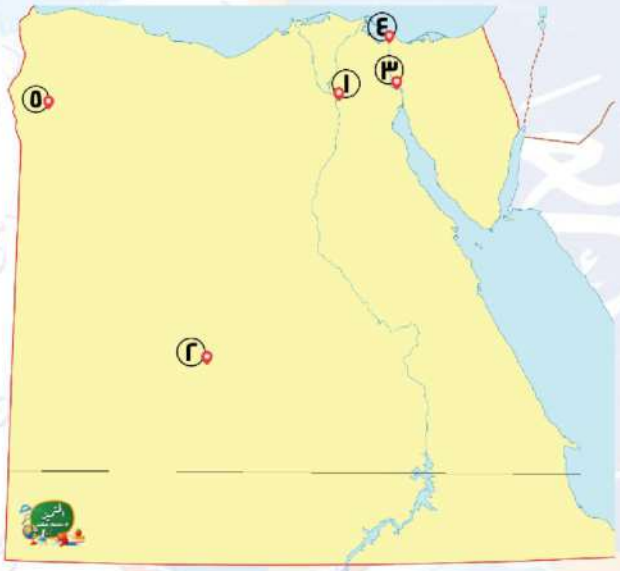

١ اعلي محافظات مصر من حيث عدد السكان .... القاهرة ...

٢ محافظة صحراوية يقل سكانها عن مليون نسمة .... الوادي الجديد .....

٣ قناة ..... السويس .....

٤ محافظة تشتهر بألة السمسمية .... بورسعيد ....

٥ يحتفل سكانها بعيد السياحة واحة ..... سيوة ....

٤

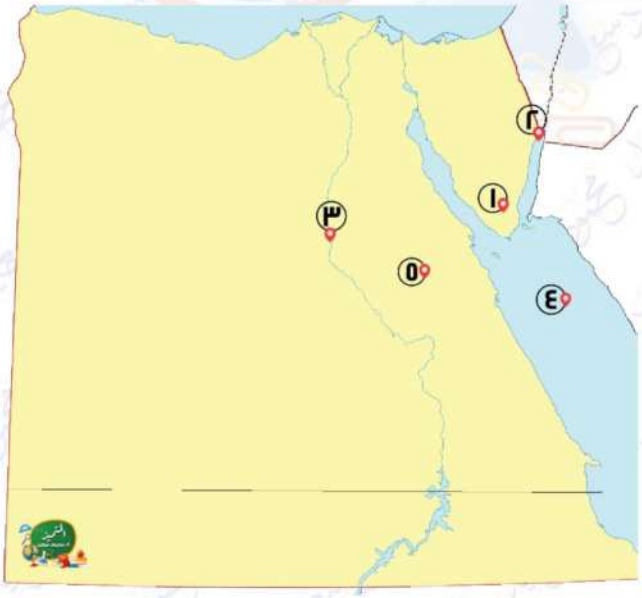

١ اقدم الاديرة المصرية .... سانت كاترين ....

٢ منطقة تراث ثقافي .....قلعة صلاح الدين بطابا ....

٣ نهر ..... النيل .....

٤ البحر ....الاحمر .....

٥ الصحراء ..... الشرقية .....

يمكنكم الحصول على المذكرات والاختبارات من خلال مسح رمز الـ QR Code أو من خلال صفحة "المتميز - أ/ محمود سعيد".
® يرجى مراعاة حقوق صاحب المحتوى عند النشر.
El.Motamyez.School

٥

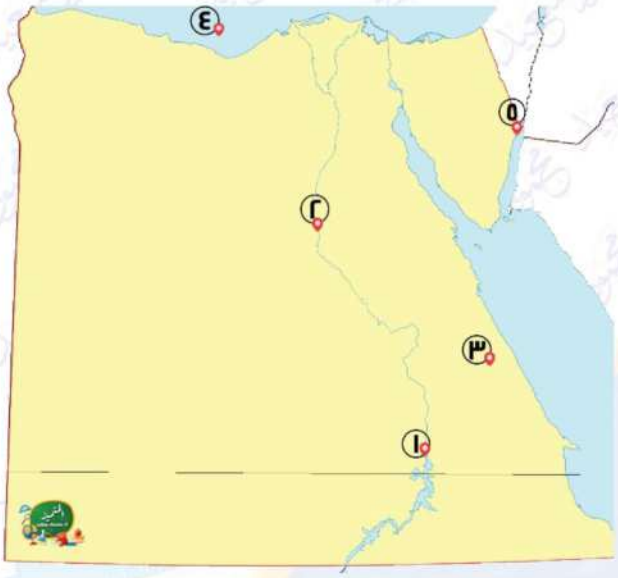

١) اقرب اللغات للغة المصرية القديمة هي لغة أهل ...النوبة.....

٢) اعلي محافظات مصر من حيث نسبة الامية ....المنيا .....

٣) اقل محافظات مصر من حيث نسبة الامية ....البحر الأحمر ...

٤) البحر ..... المتوسط .....

٥) مدينة يوجد بها قلعة صلاح الدين ....طابا....

٦

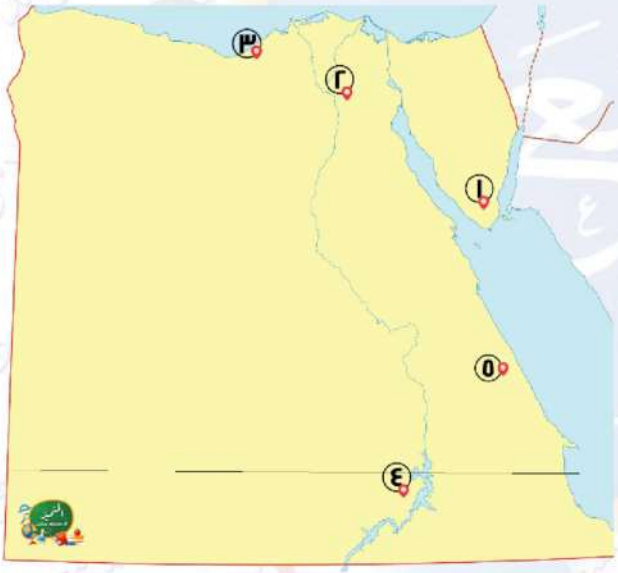

١) محافظة بها موقع أثري مسجل على قائمة التراث العالمي ....جنوب سيناء....

٢) واحدة من اكبر المدن التراثية في العالم ... القاهرة ...

٣) مدينة تشتهر بالسياحة الشاطئية ... الإسكندرية ..

٤) معابد انقذتها منظمة اليونسكو .. ابوسمبل و ايزيس ...

٥) محافظة يقع ميناءا الغردقة وسفاجا ...البحر الأحمر ...

تم بحمد الله

بسم الله الرحمن الرحيم " إِنَّ الَّذِينَ آمَنُوا وَعَمِلُوا الصَّالِحَاتِ إِنَّا لَا نُضِيعُ أَجْرَ مَنْ أَحْسَنَ عَمَلًا " صدق الله العظيم

يمكنكم الحصول على المذكرات والاختبارات من خلال مسح رمز الـ QR Code أو من خلال صفحة "المتميز - أ/ محمود سعيد".
® يرجى مراعاة حقوق صاحب المحتوى عند النشر.
El.Motamyez.School

مراجعة ليلة الامتحان - رابعة ابتدائي

س١ : ضع علامة (✓) أمام العبارة الصحيحة وعلامة (×) أمام العبارة الخاطئة : -

١ – يعمل معظم سكان الحضر بالتجارة والصناعة والخدمات . ( ) .

٢ – زيارة السائحين لمعبد الأقصر تعد زيارة لمنطقة تراث طبيعي . ( ) .

٣ – كانت طائرة الأخوين رايت أول طائرة في التاريخ . ( ) .

٤ – تتشابه لهجات كل البيئات المصرية . ( ) .

٥ – يرجع تاريخ منطقة أبو مينا بالأسكندرية إلي الحضارة المصرية القديمة . ( ) .

٦ – أرسل الملك سنفرو رحلات بحرية إلي فينيقيا لجلب البخور . ( ) .

٧ – عدم معرفة القراءة والكتابة هي أمية معلوماتية . ( ) .

٨ – استخدام ضوء الكاميرا عند التقاط الصور يمكن أن يؤثر سلبا علي الأماكن الأثرية . ( ) .

٩ – تعد مصر أولي الدول عالميا في إنشاء السكك الحديدية . ( ) .

١٠ – تساعد الحكومة رئيس الجمهورية في إدارة شئون البلاد . ( ) .

١١ – عند زيارتك لدار الأوبرا فأنت تقوم بسياحة علاجية . ( ) .

١٢ – دخلت أول سيارة لمصر في عهد الخديو إسماعيل . ( ) .

١٣ – يقيم معظم السكان الذين يعملون بالزراعة في الريف . ( ) .

١٤ – القلاع والمساجد والكنائس والأديرة تعد تراثا ثقافيا . ( ) .

١٥ – استخدم المصري القديم قدميه للتجديف قبل استخدامه الأخشاب . ( ) .

١٦ – يشتهر سكان سيناء بإقامة سباقات الهجن . ( ) .

١٧ – تضم منطقة وادي الحيتان هياكل عظام وحفريات أسماك عاشت من ملايين السنين. ( ) .

١٨ – تعد ناقلات البترول والبواخر من وسائل النقل المائي الحديث . ( ) .

١٩ – تقلل الأمية من فرص العمل المتاحة أمام الأفراد . ( ) .

٢٠ – تعتبر عين موسي من مناطق السياحة العلاجية . ( ) .

٢١ – ترتب علي إنشاء الكباري والمحاور زيادة زمن رحلة الوصول بين الأماكن . ( ) .

٢٢ – تعد الحكومة جزءا من السلطة التنفيذية . ( ) .

٢٣ – يعد تناول الطعام والشراب في المناطق الأثرية أمرا مقبولا . ( ) .

٢٤ – يتميز النقل المائي بأنه أسرع ولكنه مرتفع التكلفة . ( ) .

٢٥ – يمثل سكان الحضر أكثر من نصف سكان مصر . ( ) .

٢٦ – تختار اليونسكو بعض الأماكن الفريدة لتكون ضمن قائمة التراث العالمي . ( ) .

٢٧ – تعد الدراجات البخارية من وسائل النقل النظيفة . ( ) .

٢٨ – تعتبر مشكلة الأمية مشكلة اقتصادية تواجه المجتمع المصري . ( ) .

٢٩ – منطقة القاهرة التاريخية من أهم وأكبر المدن التراثية في العالم . ( ) .

٣٠ – يمكن استخدام النقل الجوي عندما تريد نقل بضائع سريعة التلف . ( ) .

٣١ – يساعد الأهتمام بالتراث الثقافي علي ذيادة أعداد السائحين في مصر . ( ) .

٣٢ – حماية الشعاب المرجانية في مصر من مظاهر دعم السياحة المستدامة . ( ) .

٣٣ – استخدام وسائل النقل صديقة البيئة يؤدي إلي لتحقيق النقل المستدام . ( ) .

٣٤ – كان الوزير علي رأس نظام الحكم في مصر القديمة . ( ) .

٣٥ – تعد صيانة منطقة الأهرامات من مشروعات تطوير التراث العمراني . ( ) .

٣٦ – تعد مصر أولي الدول عربيا وإفريقيا في إنشاء مترو الأنفاق . ( ) .

٣٧ – يتوزع السكان علي كل محافظات مصر بالتساوي . ( ) .

٣٨ – سور مجري العيون يعد منطقة تراث طبيعي . ( ) .

٣٩ – تساعد علامات المرور الضوئية علي شكل إنسان في تنظيم عبور المشاة . ( ) .

٤٠ – فن التحطيب من الفنون التراثية التي تشتهر بها محافظتي . ( ) .

٤١ – تعد مدينة طيبة من المواقع التراثية المسجلة علي خريطة التراث العالمي . ( ) .

٤٢ – تشير تلك العلامة إلي إحدي العلامات المرورية التحذيرية . 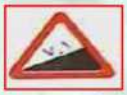 ( ) .

٤٣ – إذا كنت من سكان محافظة المنيا فأنت تسكن في أعلي محافظات مصر أمية . ( ) .

٤٤ – عند زيارة الأهرامات وشارع المعز فأنت تقوم بسياحة دينية . ( ) .

٤٥– يمكنك عبور الطريق عندما تكون إشارة المرور الدائرية خضراء . ( ) .

٤٦ – يمثل أعضاء مجلس النواب جميع فئات المجتمع المصري . ( ) .

٤٧ – قامت الدولة بتطوير مسار العائلة المقدسة في المطرية . ( ) .

٤٨ – إذا رأيت تلك العلامة علي الطريق فهذا يعني وجود محطة وقود . 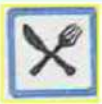 ( ) .

٤٩ – تسببت الهجرة من المدن الي الريف في ظهور العشوائيات حول المدن . ( ) .

٥٠ – تساعدنا قائمة التراث العالمي علي معرفة المواقع التراثية الثقافية والطبيعية . ( ) .

٥١ – إذا كنت قائد سيارة ورأيت تلك العلامة المرورية فعليك عدم الأنتظار نهائيا . 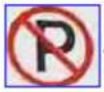 ( ) .

٥٢ – استخدم الجيش المصري اللغة المصرية القديمة كشفرة في حرب أكتوبر . ( ) .

٥٣ – ساهمت منظمة اليونسكو في إنقاذ معبد إيزيس بجزيرة فيلة . ( ) .

٥٤ – توضع علامات المرور الأرضية مسار تحرك السيارات . ( ) .

٥٥ – تزداد نسبة الأمية بين الأناث عن الذكور . ( ) .

٥٦ – إذا أردت حضور عرض فني عالمي فيمكنك زيارة معرض القاهرة الدولي للكتاب . ( ) .

٥٧ – يقتصر تمثيل الشعب المصري في المجالس النيابية علي الشباب . ( ) .

٥٨ – تقوم الدولة بإصدار القوانين لمعاقبة تجار الأثار . ( ) .

٥٩ – يعاني معظم سكان الريف من انخفاض مستوي المعيشة . ( ) .

٦٠ – توجد الأشجار المتحجرة في محمية الصحراء البيضاء . ( ) .

٦١ – أنشأت منظمة اليونسكو متحف النوبة بمحافظة جنوب سيناء . ( ) .

٦٢ – تعد محافظة الجيزة عاصمة سياسية وثقافية عريقة . ( ) .

٦٣ – تعتبر جامعة أون أول جامعة في التاريخ . ( ) .

٦٤ – شخص يحتاج إلي العلاج والاستجمام فتنصحه بزيارة واحة سيوة . ( ) .

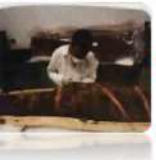

٦٥ – يساعد وجود نواب يمثلون الشباب والمرأة علي تقدم المجتمع . ( ) .

٦٦ – تشير الصورة لأحد الجهود التي تقوم بها الدولة للحفاظ علي المناطق الأثرية . ( ) .

٦٧ – يختلف توزيع سكان مصر بين المحافظات . ( ) .

٦٨ – كلما اتسع النشاط السياحي في الدولة ازدادت نسبة البطالة . ( ) .

٦٩ – يتشابه أهل سيناء مع أهل واحة سيوة في اللهجة . ( ) .

٧٠ – توافر وسائل النقل والمواصلات يساعد في نقل السائحين . ( ) .

٧١ – تتصدر الزيادة السكانية أسباب انتشار الأمية الهجائية في مصر . ( ) .

٧٢ – تعد محمية وادي الريان من المحميات الطبيعية في محافظة أسوان . ( ) .

٧٣ – يشارك رئيس الوزراء في الأشراف علي تنفيذ الخطة العامة للدولة . ( ) .

٧٤ – زيارتك لعيون موسي تعد سياحة ثقافية . ( ) .

٧٥ – تعد محافظة جنوب سيناء أقل المحافظات سكانا . ( ) .

٧٦ – الإبداع البشري قد يؤدي لأدراج بعض المواقع علي قائمة التراث العالمي . ( ) .

٧٧ – تنشط السياحة في واحة سيوة في شهر أكتوبر . ( ) .

٧٨ – خصصت منظمة اليونسيف يوما عالميا للتوعية بحماية تراث العالم . ( ) .

٧٩ – تقتصر مشكلات الأمية والفقر والبطالة علي جمهورية مصر العربية . ( ) .

٨٠ – قامت منظمة اليونسكو بإنقاذ معبد أبو سمبل من الغرق بعد بناء السد العالي . ( ) .

٨١ – يقابل منصب رئيس الوزراء حاليا منصب الوزير قديما . ( ) .

٨٢ – شيد صلاح الدين سور مجري العيون لتأمين خليج العقبة والسويس . ( ) .

٨٣ – تعتبر الجيزة أعلي محافظات مصر سكانا لأنها العاصمة . ( ) .

٨٤ – يهدف تطوير منطقة الاهرامات إلي جعلها متحفا مفتوحا . ( ) .

٨٥ – يحتفل السكان باليوم العالمي للنوبة في شهر يوليو من كل عام . ( ) .

٨٦ – تقع منطقة ابو مينا التراثية في محافظة مطروح . ( ) .

٨٧ – ترتفع نسبة البطالة بين الإناث عن الذكور . ( ) .

٨٨ – يعد معبد أبوسمبل الكبير من مواقع التراث الطبيعي . ( ) .

٨٩ – يمكنك عبور الطريق إذا كانت إشارة المرور الضوئية لونها أصفر . ( ) .

٩٠ – يختار رئيس الجمهورية نصف أعضاء مجلس الشعب . ( ) .

٩٠ – يمثل تعداد ٢٠١٧م أول تعداد سكاني في تاريخ مصر . ( ) .

٩١ – يرجع فن التحطيب إلي المصريين القدماء . ( ) .

٩٢ – يأتي أنشاء المدارس كأحد جهود الدولة في القضاء علي الأمية . ( ) .

٩٣ – يمكن لمجلس النواب توجيه استجواب لأحد أعضاء الحكومة . ( ) .

٩٤ – تعد محافظة بورسعيد إحدي المحافظات الحضرية . ( ) .

٩٥ – تساهم منظمة اليونسكو في الحفاظ علي التراث المصري والعالمي . ( ) .

٩٦ – ترتفع نسبة الأمية والبطالة في الريف عن الحضر . ( ) .

٩٨ – تخضع السلطة التنفيذية للرقابة من السلطة التشريعية . ( ) .

٩٨ – تعد محافظتي من محافظات الحضر . ( ) .

٩٩ – يشتهر سكان الصعيد بإقامة سباق الهجن . ( ) .

١٠٠ – ينتشر الجهل والخرافات نتيجة لعدم التعليم . ( ) .

١٠١ – من مهام الرئيس عبد الفتاح السيسي تمثيل مصر في المؤتمرات دوليا ومحليا . ( ) .

١٠٢ – تقوم الدولة بوضع الكاميرات لمراقبة سرعة السيارات علي الطريق . ( ) .

س٢ : اختر الأجابة الصحيحة مما بين القوسين : –

١ – النشاط الأقتصادي الرئيسي لسكان البدو.....

(الزراعة – الصناعة – التجارة – الرعي) .

٢ – المنظمة التي خصصت يوما عالميا للتوعية بحماية التراث الوطني هي منظمة.....

(اليونسيف – السياحة – الفاو – اليونسكو) .

٣ – استخدم المصريون القدماء وسائل النقل المائي مثل.....

(البواخر – الغواصات – ناقلات النفط – القوارب) .

٤ – يعد التراث النوبي في محافظة أسوان امتدادا للحضارة.....

(المصرية القديمة – الرومانية – اليونانية – الإسلامية) .

٥ – عند زيارتك لإحدي المناطق الأثرية عليك الالتزام ب.....

(لمس القطع الأثرية – التقاط صور بجانب الأثار – حسن معاملة السائح – كتابة عبارات تذكارية علي الأثار) .

٦ – وسيلة نقل دخلت مصر في عهد الخديو توفيق وكانت تعمل بالبخار وهي.....

(البواخر – الطائرات – السيارات – القوارب) .

٧ – عدم قدرة أحد جيرانك علي القراءة والكتابة تعرف بالأمية.....

(التكنولوجية – البصرية – الهجائية – البيئية) .

٨ – يقع دير سانت كاترين في محافظة.....

(شمال سيناء – جنوب سيناء – الجيزة – الإسكندرية) .

٩ – تم مد أول خط سكك حديد في مصر بين القاهرة و.....

(السويس – الجيزة – الإسكندرية – المنيا) .

١٠ – يمثل جزءا من السلطة التشريعية في مصر.....

(مجلس الوزراء – مجلس النواب – المجلس المحلي – مجلس الدولة) .

١١ – حضور مؤتمر الشباب العالمي يعد سياحة.....

(ثقافية – ترفيهية – مؤتمرات ومعارض – علاجية وطبية) .

١٢ – أرسلت الملكة حتشبسوت رحلاتها التجارية إلي بلاد بونت بإستخدام.....

(السيارات – السفن – الطائرات – القطارات) .

١٣ – الأفراد الذين يعملون بالخدمات والصناعة والتجارة هم سكان.....

(الحضر – الريف – الصحراء الغربية – الصحراء الشرقية) .

١٤ – شيد صلاح الدين قلعته في جنوب سيناء علي جزيرة.....

(شدوان – الزبرجد – تيران – فرعون) .

١٥ – مصر أولي الدول إفريقيا والشرق الأوسط استخداما ل.....

(السيارات – الطائرات – القطارات – السفن) .

١٦ – تنتشر سباقات الهجن في.....

(سيناء – صعيد مصر – النوبة – مدن القناة) .

١٧ – منطقة تراثية مهددة بخطر تأكل التربة.....

(أبو مينا – وادي الحيتان – دير سانت كاترين – معبد إيزيس) .

١٨ – تعد السكك الحديدية المصرية ثاني خطوط تم مدها عالميا بعد خطوط.....

(المملكة المتحدة – المملكة الأردنية – فرنسا – الولايات المتحدة الأمريكية) .

١٩ – تؤدي مشكلات الأمية والفقر والبطالة إلي ارتفاع.....

(متوسط عمر الأفراد – معدل الرفاهية – معدل الأدخار – معدل الجريمة) .

٢٠ – المصدر الأول للعملات الأجنبية في مصر يتمثل في النشاط.....

(الزراعي – الرعوي – الصناعي – السياحي) .

٢١ – تطوير المواني البحرية يساعد علي.....

(تنشيط التجارة – تنوع المحاصيل – ترشيد المياه – اكتشاف مصادر الطاقة) .

٢٢ – يشترك مع رئيس الجمهورية في وضع الخطة العامة للدولة.....

(الحكومة – السلطة التشريعية – السلطة التنفيذية – السلطة المحلية) .

٢٣ – أحد المواقع التي تقوم الدولة بتطويره في مدينة القاهرة التاريخية.....

(سور مجري العيون – معبد أبوسمبل الكبير – دير سانت كاترين – محمية وادي الحيتان) .

٢٤ – إذا أردت تصدير مصادر الطاقة عبر مواني البحر المتوسط فعليك التوجه إلي ميناء.....

(سفاجا – دمياط – السويس – الغردقة) .

٢٥ – أدت الهجرة من الريف إلي المدن.....

(ظهور المتنزهات – ظهور العشوائيات – زيادة أفراد الأسرة – تطوير التخطيط العمراني) .

٢٦ – إذا أردت زيارة أحد مواقع التراث الطبيعي في القاهرة فإنك سوف تتجه لزيارة.....

(برج القاهرة – محمية الغابة المتحجرة – محمية وادي الريان – قلعة صلاح الدين) .

٢٧ – يربط مترو الأنفاق بين ثلاث مدن مصرية هي القاهرة وشبرا الخيمة و.....

(القليوبية – الجيزة – البحيرة – الشرقية) .

٢٨ – المحافظة التي يشتهر سكانها بإنشاد السيرة الهلالية.....

(شمال سيناء – مطروح – قنا – الوادي الجديد) .

٢٩ – إذا أردت الأستمتاع بشكل هياكل الحيتان ستزور محمية طبيعية في.....

(القاهرة – البحيرة – الفيوم – أسوان) .

٣٠ – للمحافظة علي البيئة من التلوث علينا استخدام وسائل نقل تستخدم.....

(البترول – البنزين – الطاقة الشمسية – الفحم) .

٣١ – ثاني أعلي محافظات مصر من حيث نسبة الأمية محافظة.....

(المنيا – البحر الأحمر – القاهرة – بني سويف) .

٣٢ – تعد زيارة معبد الأقصر سياحة.....

(رياضية – علاجية – ثقافية – ترفيهية) .

٣٣ – تنصح زميل لك بإستخدام النقل المائي وذلك لأنه.....

(أرخص وسائل النقل – أغلي وسائل النقل – أسرع وسائل النقل – منتشر بكل محافظات مصر) .

٣٤ – يتولي رئيس الجمهورية الرئاسة عن طريق.....

(التعيين – الانتخاب – التوريث – التحكيم) .

٣٥ – أحد الشوارع التي شملها مشروع تطوير القاهرة التاريخية هو شارع.....

(البحر الأعظم – المعز – الخليفة المأمون – بورسعيد) .

٣٦ – تطوير الطريق الدائري دليل علي جهود الدولة لتطوير طرق النقل.....

(البحري – النهري – البري – الجوي) .

٣٧ – تجري جمهورية مصر العربية تعدادها السكاني كل.....

(خمس سنوات – عشر سنوات – عشرين سنة – ثلاثين سنة) .

٣٨ – تقع محمية وادي الريان في محافظة.....

(القاهرة – الجيزة – الإسكندرية – الفيوم) .

٣٩ – تنقسم العلامات المرورية إلي.....أقسام .

(أربعة – خمسة – ستة – سبعة) .

٤٠ – عيد السياحة في واحة سيوة يوافق عيد.....

(زراعة التمور والزيتون – حصاد التمور والزيتون – الفطر المبارك – الأضحي المبارك) .

٤١ – يقع معبد إيزيس علي جزيرة.....

(شدوان – غزال – فيلة – تيران) .

٤٢ – يجب عليك عند عبور الطريق الالتزام بقواعد عبور المشاة مثل.....

(استخدام كباري المشاة – ترك المقاعد لكبار السن – السير وسط الطريق – استخدام الة التنبيه) .

٤٣ – أول جامعة في التاريخ بمصر القديمة جامعة.....

(أون – طيبة – بوتو – نخب) .

٤٤ – إذا قمت بالتخطيط لرحلة سياحية علاجية في مصر فإنك تختار.....

(مكتبة الإسكندرية – واحة سيوة – المتحف المصري – خان الخليلي) .

٤٥ – أحد الأداب العامة لأستخدام وسائل النقل.....

(العبور من مناطق عبور المشاة – استخدام الة التنبيه بكثرة – عدم الكتابة علي وسائل النقل – إخراج أجسادنا من النوافذ) .

٤٦ – تتكون السلطة التشريعية من مجلس النواب ومجلس.....

(الأمن – الشيوخ – الشباب – المرأة) .

٤٧ – تبذل الدولة جهودا كبيرة للحفاظ علي المناطق الأثرية منها.....

(تشجيع الاتجار في الاثار – ترميم المناطق الاثرية – استبدال الاثار بالمناطق الاثرية – تشجيع السكان للبحث عن الاثار) .

٤٨ – وضعت الدولة كاميرات علي الطريق وملصقت إلكترونية علي كل سيارة بهدف.....

(تنظيم عبور المشاة – مراقبة الحوادث علي الطرق – حصر أماكن الكثافة السكانية – حصر أماكن الكثافات المرورية) .

٤٩ – إذا أرادت الدولة جمع بيانات عن سكانها لتلبية احتياجاتهم عليها إجراء.....

(حصر للمنازل – تعداد سكاني – حصر للوفيات – حصر للمتقدمين للخدمة العسكرية) .

٥٠ – إذا أردت زيارة أحد مواقع التراث الثقافي في طابا فإنك سوف تتجه لزيارة.....

(محمية رأس محمد – قلعة صلاح الدين– الأهرامات – قلعة قايتباي) .

٥١ –

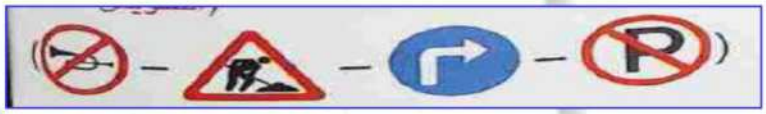

العلامة المرورية التي تدل علي استخدام الة التنبيه هي الأخيرة .

٥٢ – احتفل المصريون القدماء بأعياد مازلنا نحتفل بها الأن مثل.....

(عيد الفطر – عيد الأضحي – عيد الأم – شم النسيم) .

٥٣ – من المواقع التراثية المسجلة علي خريطة التراث العالمي لليونسكو في مصر.....

(وادي الحيتان – السد العالي – برج القاهرة – الحاجز المرجاني) .

٥٤ – أحد اداب استخدام وسائل النقل فتح الطريق أمام سيارات.....

(النقل – الملاكي – الإسعاف – الإجرة) .

٥٥ – كتب المصريون القدماء علي أوراق مصنوعة من.....

(الصوف – البردي – الجلد – الكتان) .

٥٦ – إذا رغب أحد أصدقائك في قضاء إجازة ترفيهية فيمكنك توجيهه لزيارة.....

(مدن البحر الأحمر – جامع أحمد بن طولون – مجمع الأديان – معرض القاهرة الدولي للكتاب) .

٥٧ – الجهة المسئولة عن سن قوانين لحماية الأطفال ومنع استغلالهم.....

(السلطة القضائية – السلطة التشريعية – السلطة التنفيذية – السلطة المحلية) .

٥٨ – عند زيارتك المناطق الأثرية يجب عليك.....

(الكتابة علي الاثار – التصوير بضوء قوي – عدم اللعب بالكرة – لمس القطع الأثرية) .

٥٩ – يتم اجراء حصر شامل للسكان في مصر كل عشر سنوات عن طريق.....

(وزارة الصحة – الجهاز المركزي للتعبئة العامة والاحصاء – الجهاز الرقابي – الجهاز الادري) .

٦٠ – تقع محمية الغابات المتحجرة في محافظة.....

(جنوب سيناء – الفيوم – الوادي الجديد – القاهرة) .

٦١ – تريد الاستمتاع بأنغام السمسمية لذا عليك التوجه لمحافظة.....

(الجيزة – السويس – الإسكندرية – القاهرة) .

٦٢ – إحدي مناطق التراث العالمي في مصر وتتميز بتاريخها العريق هي مدينة.....

(القاهرة – الوادي الجديد – مرسي مطروح – أسيوط) .

٦٣ – أكثر المشكلات الأجتماعية المنتشرة في مصر هي.....

(الأمية – البطالة – الزواج المبكر – التلوث) .

٦٤ – إذا أردت التمتع بالمناظر الخلابة والشعاب المرجانية فعليك بزيارة مدينة.....

(مرسي مطروح – شرم الشيخ – الإسكندرية – العلمين) .

٦٥ – يقوم بإستجواب الوزراء في حالة وجود مشكلة في وزارتهم.....

(رئيس الحكومة – رئيس الدولة – المجلس المحلي – مجلس النواب) .

٦٦ – إحدي المناطق التي تسعي الدولة لجعلها متحفا مفتوحا.....

(القاهرة التاريخية – الأهرامات – بولاق – السيدة زينب) .

٦٧ – عندما تريد الأقامة في محافظة حضرية فإنك سوف تتجه إلي محافظة.....

(المنيا – الفيوم – المنوفية – الإسكندرية) .

٦٨ – إذا أردت القيام برحلة لزيارة منطقة تراث طبيعي في جنوب سيناء ستتجه إلي محمية.....

(رأس محمد – وادي الريان – وادي الحيتان – الغابة المتحجرة) .

٦٩ – إحدي المحافظات التي ينتشر بها فن التحطيب.....

(مطروح – الأقصر – القاهرة – الأسكندرية) .

٧٠ – معبد أنقذته منظمة اليونسكو من الغرق بعد بناء السد العالي هو معبد.....

(الكرنك – الدير البحري – أبوسمبل الكبير – حورس) .

٧١ – أعلي المحافظات من حيث الأمية هي محافظة.....

(سوهاج – المنيا – دمياط – القاهرة) .

٧٢ – استضافت مصر مؤتمر المناخ cop27 في مدينة.....

(مرسي مطروح – شرم الشيخ – الإسكندرية – العلمين) .

٧٣ – المسئول عن إعلان حالة الحرب في حالة تعرض البلاد لخطر.....

(رئيس الوزراء – رئيس الجمهورية – وزير الدفاع – مجلس النواب) .

٧٤ – كانت مياه النيل قديما تصل إلي قلعة صلاح الدين بالقاهرة عن طريق.....

(ترعة الإسماعيلية – ترعة بحر يوسف – سور مجري العيون – القناطر الخيرية) .

٧٥ – إحدي المحافظات التي يقل عدد سكانها عن مليون نسمة.....

(الأقصر – مطروح – أسوان – البحيرة) .

٧٦ – أحد أقدم الأديرة في مصر وتم إدراجه علي قائمة التراث العالمي هو دير.....

(سانت كاترين – أبو مينا – الأنبا بيشوي – أبو مقار) .

٧٧ – تنتشر رقصة البمبوطية الفلكلورية الشعبية في محافظة.....

(الإسكندرية – مطروح – الإسماعيلية – الفيوم) .

٧٨ – أحد أماكن السياحة العلاجية في سيناء.....

(عيون موسي – حمام كليوباترا – كهف الملح – عين حلوان) .

٧٩ – اعتبرت اليونسكو يوم ٨ سبتمبر من كل عام يوما دوليا ل.....

(يوم المرأة – يوم الطفولة – محو الأمية – العمل الخيري) .

٨٠ – أحد الأسباب التي قد تعرض المناطق التراثية للخطر.....

(اعتدال المناخ – اعتدال الحرارة – زراعة الأراضي – تأكل التربة) .

٨١ – حاكم البلاد في مصر القديمة كان يطلق عليه.....

(السلطان – الوالي – الملك – الأمير) .

٨٢ – زيارة معرض الكتاب يعتبر سياحة.....

(ترفيهية – علاجية وطبية – مؤتمرات ومهرجانات – رياضية) .

٨٣ – يعمل معظم سكان الحضر بالخدمات و.....

(الزراعة – الرعي – التعدين – الصناعة) .

٨٤ – أحد المعالم المصرية بالجيزة ومدرجة علي قائمة التراث العالمي.....

(معبد الكرنك – الأهرامات – أبو مينا – وادي الحيتان) .

٨٥ – نقش المصريون القدماء فن التحطيب علي جدران معبد.....

(الكرنك – حتشبسوت – الأقصر – دندرة) .

٨٦ – تسهم السياحة بنحو ١٢ % من إجمالي.....

(الدخل القومي – العملات الأجنبية – فرص العمل – الصادرات السلعية) .

٨٧ – نجد أكبر نسبة للمتعلمين في محافظة.....

(بورسعيد – المنيا – بني سويف – البحر الأحمر) .

٨٨ – الحفاظ علي الأماكن الأثرية مسئولية كل من.....

(الفرد – الدولة – الفرد والدولة – اليونسكو) .

٨٩ – تساعد رئيس الجمهورية في ادارة شئون الدولة.....

(الحكومة – المحاكم – مجلس النواب – مجلس الشيوخ) .

٩٠ – أي من المحافظات التالية تتميز بإرتفاع مستوي المعيشة بها.....

(بورسعيد – المنيا – الفيوم – أسوان) .

٩١ – يشتهر سكان واحة سيوة بالتحدث بلهجة مشتقة من اللغة.....

(النوبية – الأمازيغية – الهيروغليفية – العربية) .

٩٢ – زيادة معدلات الجريمة تنتج عن انتشار.....

(التنمية – السياحة – البطالة – الصناعة) .

٩٣ – أي من المحافظات التالية تتميز بإنخفاض مستوي الأمية.....

(أسيوط – الإسكندرية – المنيا – مطروح) .

٩٤ – تؤثر الأمية علي المجتمع المصري فتؤدي إلي.....

(توفير فرص العمل – تقدم الدولة – رفع الوعي – انتشار الخرافات) .

٩٥ – سجل المصريون القدماء أخبارهم بإستخدام الكتابة.....

(السومرية – الفينيقية – الهيروغليفية – العربية) .

س٣ : اكتب ماتشير إليه العبارة : –

١ – هم الذين يعيشون بالصحاري المصرية ويمارسون حرفة الرعي .

٢ – هو الصناعات والحرف التراثية وعادات وتقاليد الشعوب في الأماكن السياحية .

٣ – نقل كان يستخدم الدواب في البداية .

٤ – هو كل ماتركه لنا الأجداد من أماكن تاريخية وأثرية وفنون شعبية .

٥ – معبد أنقذته منظمة اليونسكو من الغرق بعد بناء السد العالي .

٦ – نقل استخدم فيه القوارب قديما .

٧ – هي عدم قدرة الفرد علي القراءة أو الكتابة .

٨ – سياحة تتمثل في زيارة أهرامات الجيزة وأبوالهول .

٩ – نقل يتم عن طريق النهر أو البحر .

١٠ – يتولي الحكم عن طريق التصويت له في انتخابات عامة .

١١ – هي إحدي أبرز المدن التراثية القديمة علي مستوي العالم .

١٢ – نقل يتم فيه استخدام وسائل نقل صديقة للبيئة .

١٣ – هو حصر شامل للسكان من حيث النوع والعمر ومحل الإقامة .

١٤ – هو المواقع الطبيعية الجميلة ذات القيمة العالمية لم يتدخل الأنسان في صناعتها .

١٥ – القواعد التي يجب ان يلتزم بها السائق عند قيادة السيارة .

١٦ – رقصة يشتهر بها سكان مدن القناة .

١٧ – منطقة ترجع إلي فترة الحكم الروماني وتعد مزارا دينيا وأثريا .

١٨ – القواعد التي يجب ان يلتزم بها المشاة عند عبور الطريق .

١٩ – هي عدم قدرة الفرد علي تشغيل الأجهزة التكنولوجية .

٢٠ – سياحة تتمثل في زيارة مناطق عيون المياه الكبريتية والرمال الساخنة .

٢١ – يتم تعيينه من قبل رئيس الجمهورية ويعاونه المجلس المحلي في إدارة المحافظة .

٢٢ – منطقة تطويرها إلي استرجاع الصور التاريخية وتعظيم قيمتها الأثرية .

٢٣ – جهاز مسئول عن إجراء التعداد السكاني .

٢٤ – سياحة تتمثل في زيارة الأماكن التاريخية .

٢٥ – أحد الفنون الشعبية الشهيرة ويعتبر إحدي وسائل الترفيه في الصعيد .

٢٦ – سياحة تتمثل في زيارة الأماكن الطبيعية الخلابة .

٢٧ – تحتل المركز الأول من حيث أقل نسبة أمية .

٢٨ – سياحة تتمثل في زيارة معرض القاهرة الدولي .

٢٩ – من مهامه إعداد الموازنة العامة للدولة .

٣٠ – أقدم الأديرة في مصر .

٣١ – شاشة موجودة أعلي مبني الجهاز المركزي للتعبئة العامة والإحصاء .

٣٢ – محمية بها أسماك ملونة وشعاب مرجانية .

٣٣ – هم الذين يسكنون القري ويعملون بالزراعة وتربية الحيوانات .

٣٤ – مدينة باليمن قامت منظمة اليونسكو بترميمها .

٣٥ – أول جامعة في التاريخ .

٣٦ – قلعة مهمتها تأمين خليج العقبة والبحر الأحمر من الأعداء .

٣٧ – هي سلطة مستقلة تتولاها المحاكم المتنوعة .

٣٨ – محافظة يقل سكانها عن مليون نسمة .

٣٩ – الة يشتهر سكان مدن القناة بإستخدامها .

٤٠ – محافظة يزيد سكانها عن ٨ مليون نسمة .

٤١ – يعدان المورد الأساسي لأقتصاد الواحة .

٤٢ – هم الذين يسكنون المدن ويعملون بالصناعة والتجارة والسياحة .

٤٣ – لغة تم استخدامها في حرب أكتوبر ١٩٧٣م كشفرة للتواصل .

س٤ : صوب ماتحته خط : -

١ – يعد تعداد ٢٠١٧م أول تعداد سكاني قامت به مصر .

٢ – توجد السلاحف البحرية في محمية الغابات المتحجرة .

٣ – أول سيارة دخلت مصر كانت تعمل بطاقة الشمس .

٤ – ينتشر بين سكان الصعيد فن الأوبرا .

٥ – يقع دير الأنبا بيشوي في جنوب سيناء .

٦ – عرف المصريون العربات الحربية مع غزو الرومان .

٧ – الحكومة المصرية هي جزء من السلطة التشريعية .

٨ – عدم الكتابة علي الاثار من مسئوليات الدولة .

٩ – إحدي أهم مؤسسات النقل الجوي في مصر هيئة السكك الحديدية .

١٠ – تعد محافظة بورسعيد محافظة ريفية .

١١ – يعد مسجد أحمد بن طولون في القاهرة من التراث الطبيعي .

١٢ – تم اختراع الماكينات بعد الثورة العرابية .

١٣ – تم إنشاء متحف السيرة الهلالية بمحافظة الأقصر .

١٤ – يمكن أن نجد هياك عظام الحيتان الضخمة في محمية رأس محمد .

١٥ – تعد البواخر وناقلات النفط من وسائل النقل البري .

١٦ – مجلسا النواب والشيوخ يمثلان السلطة التنفيذية .

١٧ – تحرص الدولة علي تطوير مناطق في القاهرة منها مسجد الحامدية الشاذلية .

١٨ – تم نقل مركب الملك خوفو إلي متحف اللوفر .

١٩ – أعلي محافظات مصر سكانا هي الأسكندرية .

٢٠ – تقع محمية الغابة المتحجرة في شرق حي السلام .

٢١ – تحتل مصر المركز الثاني عالميا في إنشاء السكك الحديدية بعد فرنسا .

٢٢ – اللغة التي لعبت دورا مهما في انتصار حرب أكتوبر ١٩٧٣م هي الأمازيغية .

٢٣ – يرجع تاريخ منطقة وادي الريان إلي فترة الحكم الروماني لمصر .

٢٤ – دخلت أول سيارة إلي مصر في عهد الملك فاروق .

٢٥ – السلطة المستقلة التي تمثلها المحاكم هي السلطة التشريعية .

٢٦ – تنظيم التنقيب والبحث عن الأثار من مسئوليات الفرد .

٢٧ – الهيئة المسئولة عن إصدار التعداد السكاني هو الجهاز المركزي للمحاسبات .

٢٨ – شيد صلاح الدين قلعته بجنوب سيناء علي جزيرة شدوان .

٢٩ – يشتهر أهل سيناء بإقامة سباقات السيارات .

٣٠ – اختيرت مدينة بورسعيد ضمن قائمة التراث العالمي بصفتها عاصمة سياسية عريقة .

٣١ – المجلس الذي يساعد المحافظ في إدارة شئون المحافظة هو مجلس النواب .

٣٢ – تستطيع الاستمتاع بالشلالات والمناظر الطبيعية عندما تزور محافظة أسيوط .

٣٣ – تقليل عدد أفراد الأسرة يطلق عليه التعداد السكاني .

٣٤ – تم إنقاذ معبدي الأقصر والكرنك ومعبد إيزيس بعد بناء السد العالي .

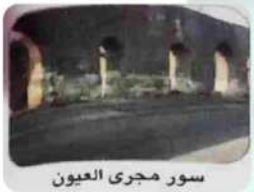
سور مجرى العيون

٣٥ – إحدي أشهر الالات الموسيقية في منطقة القناة الة الربابة .

٣٦ – تشير الصورة إلي إحدي مناطق التطوير في مدينة الجيزة .

٣٧ – تؤثر وعورة السطح علي توزيع السكان في محافظة بورسعيد .

٣٨ – تم تقدير عدد الأفراد المؤهلين للتجنيد لأول مرة في عهد الملك رمسيس الثاني .

س٤ : أجب عما يأتي : –

١ – فسر أهمية التعداد السكاني لمصر .

.....

٢ – اكتب دليلا واحدا علي اهتمام اليونسكو بالمناطق التراثية حول العالم .

.....

٣ – اكتب أهم استخدامات السفن قديما .

.....

٤ – اكتب تفسيرا واحدا لأهمية التراث الثقافي المصري .

.....

٥ – اكتب تفسيرا واحدا ل منع التقاط الصور بالقرب من القطع الأثرية .

.....

٦ – اكتب تفسيرا واحدا ل أهمية السكك الحديدية .

.....

٧ – اكتب تفسيرا واحدا لانتشار الأمية في مصر .

.....

٨ – اكتب تفسيرا واحدا لإدراج منطقة وادي الحيتان علي قائمة التراث العالمي .

.....

٩ – حدد سببا واحدا لأهمية وسائل النقل في حياة الشعوب .

.....

١٠ – اكتب تفسيرا واحدا ل أهمية منصب رئيس الجمهورية .

.....

١١ – اكتب تفسيرا واحدا ل قدوم السياح لزيارة بلدنا .

.....

١٢ – اكتب حالة واحدة يفضل فيها استخدام النقل المائي .

.....

١٣ – حدد سببا واحدا لزيادة متوسط عدد أفراد الأسرة في الريف عن الحضر .

.....

١٤ – استبعد المكان الذي لاينتمي للمجموعة التالية مع ذكر السبب :

(الغابات المتحجرة – وادي الحيتان – برج القاهرة – محمية نبق)

.....

.....

١٥ – اكتب تفسيرا واحدا ل أهتمام مصر بإنشاء الكباري والطرق .

.....

١٦ – حدد سببا واحدا لزيادة أعداد السائحين في واحة سيوة في شهر أكتوبر من كل عام .

.....

١٧ – اكتب تفسيرا واحدا لجعل منطقة أبومينا مهددة بالخطر .

.....

.....

.....

١٨ – حدد سببا واحدا لضرورة الالتزام بقواعد واداب المرور .

.....

١٩ – حدد سببا واحدا لقدوم طلاب العلم إلي مصر في عصر المصريين القدماء .

.....

٢٠ – اكتب تفسيرا واحدا ل أهمية السياحة في مصر.

.....

.....

٢١ – اكتب تفسيرا واحدا ل أصدار الدولة لقانون المرور .

.....

٢٢ – اكتب تفسيرا واحدا ل أهمية مجلس النواب .

.....

٢٣ – اكتب تفسيرا واحدا ل اهتمام الدولة بتطوير منطقة الأهرامات .

.....

٢٤ – اكتب دليلا واحدا علي أهمية الجهاز المركزي للتعبة العامة والأحصاء .

.....

.....

٢٥ – ماذا يحدث إذا ارتفعت درجات الحرارة وزاد منسوب المياه في المناطق الأثرية .

.....

٢٦ – اكتب نتيجة واحدة تترتب علي انتشار الأمية .

.....

٢٧ – اكتب تفسيرا واحدا ل ضرورة زيارتك لمحافظة جنوب سيناء .

.....

٢٨ – اكتب نتيجة واحدة ترتبت علي : تمثيل المرأة والشباب في مجلس النواب .

.....

٢٩ – اكتب تفسيرا واحدا ل اهتمام الدولة بالمناطق الأثرية .

.....

٣٠ – اكتب تفسيرا واحدا ل إصدار الدولة بعض القوانين الخاصة بالأثار .

.....

٣١ – اكتب اثنين من السلوكيات التي يجب اتباعها عند زيارة المناطق الأثرية .

.....

.....

٣٢ – فسر أهمية سور مجري العيون .

.....

٣٣ – فسر أهمية محمية وادي الريان .

.....

أطلس الخرائط

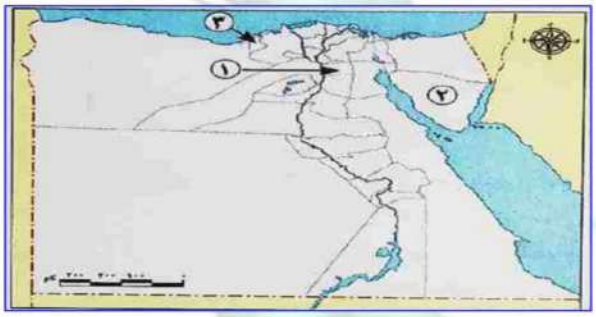

س١ : أمامك خريطة صماء لمصر أكتب مدلول الأرقام : –

١ – محافظة تعرف بكثرة السكان.....

٢ – محافظة تعرف بقلة عدد السكان.....

٣ – محافظة حضرية.....

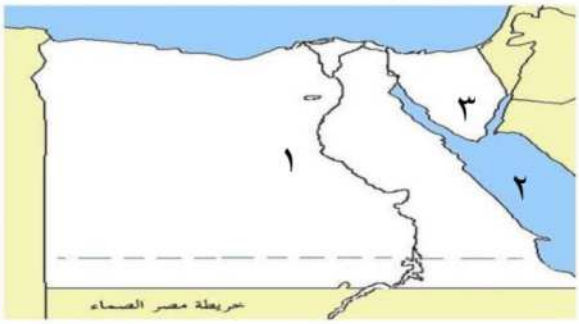

س٢ : أمامك خريطة صماء لمصر أكتب مدلول الأرقام : –

١ – أعلي محافظات مصر من حيث نسبة الأمية.....

٢ – يشير إلي البحر.....

٣ – محافظة يقل عدد سكانها عن مليون نسمة.....

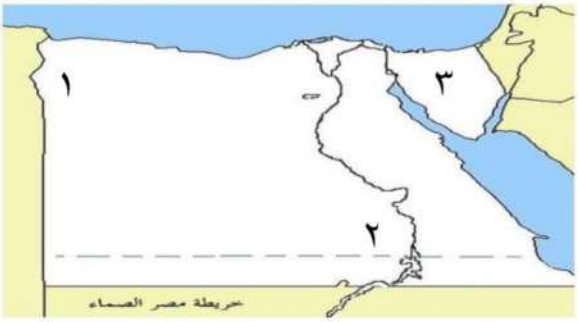

س٣ : أمامك خريطة صماء لمصر أكتب مدلول الأرقام : -

١ – يشير إلي منطقة تشتهر بالاحتفال بعيد حصاد التمور والزيتون من كل عام.....

٢ – محافظة تم إنشاء متحف النوبة بها.....

٣ – محافظة تشتهر بسباق الهجن.....

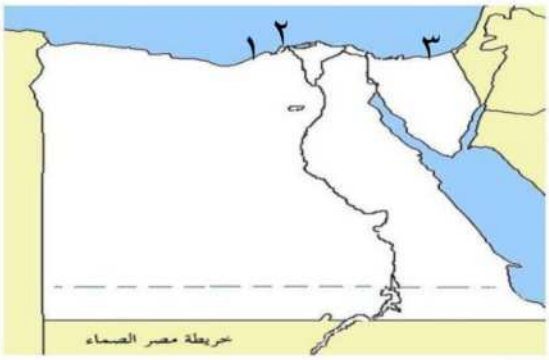

س٤ : أمامك خريطة صماء لمصر أكتب مدلول الأرقام : -

١ – محافظة تشتهر بوجود الأهرامات الثلاثة.....

٢ – محافظة بها دار الأوبر وشارع المعز.....

٣ – محافظة تتمتع بسياحة ترفيهية وعلاجية معا.....

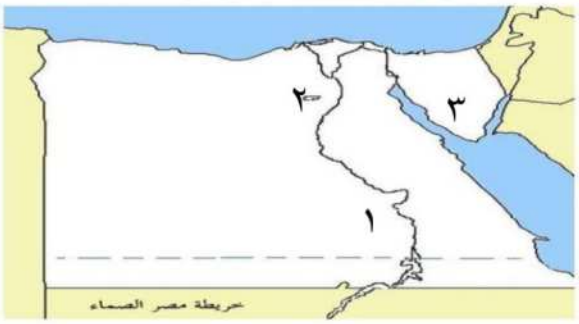

س٥ : أمامك خريطة صماء لمصر أكتب مدلول الأرقام : -

١ – محافظة يشتهر أهلها بإنشاد السيرة الهلالية.....

٢ – أعلي محافظات مصر سكانا.....

٣ – محافظة تشتهر بسباق الهجن.....

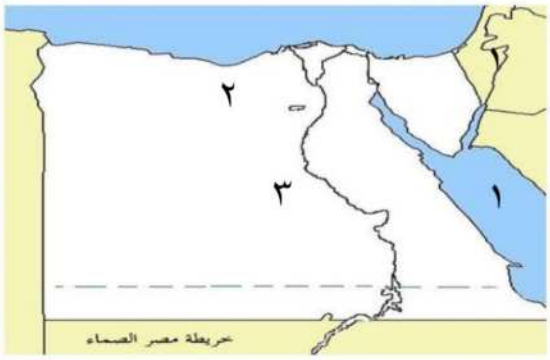

س٦ : أمامك خريطة صماء لمصر أكتب مدلول الأرقام : -

١ – البحر.....

٢ – مدينة تم مد أول خط سكك حديدية بها.....

٣ – نهر.....

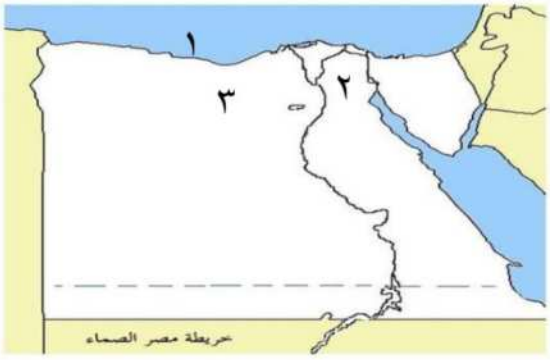

س٧ : أمامك خريطة صماء لمصر أكتب مدلول الأرقام : -

١ – البحر .....

٢ – أحد الممرات البحرية.....

٣ – ميناء.....

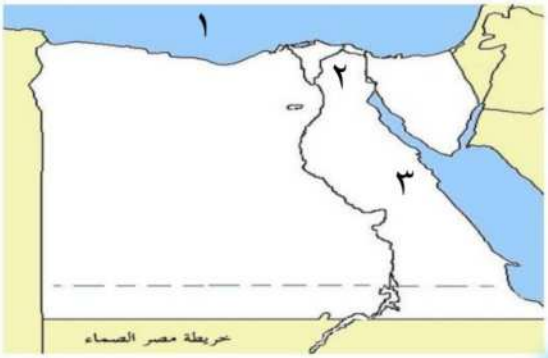

س٨ : أمامك خريطة صماء لمصر أكتب مدلول الأرقام : -

١ – البحر.....

٢ – يشير إلي قناة.....

٣ – يشير إلي ميناء دمياط . ( ) .

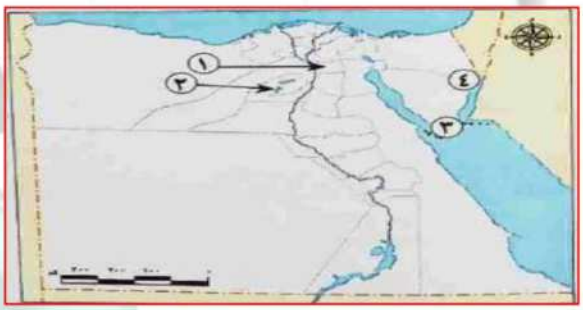

س٩ : أمامك خريطة صماء لمصر أكتب مدلول الأرقام : -

١ – يشير إلي محافظة بها محمية تضم مجموعة من الأشجار المتحجرة.....

٢ – يشير إلي إحدي مناطق التراث الطبيعي في الفيوم.....

٣ – يشير إلي محمية رأس محمد والتي تقع بإحدي محافظات الحدود هي.....

٤ – يشير إلي مدينة يوجد بها قلعة صلاح الدين الأيوبي وهي مدينة.....

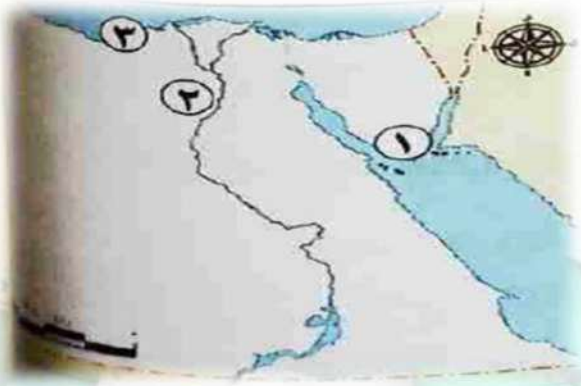

س١٠ : أمامك خريطة صماء لمصر أكتب مدلول الأرقام : -

١ – يشير إلي محافظة بها موقع مسجل علي قائمة التراث العالمي وهي محافظة.....

٢ – يشير لمحمية تضم هياكل الحيتان وحفريات لأسماك أخري وهي محمية.....

٣ – يشير إلي منطقة أثرية معرضة لتأكل التربة والمباني وهي منطقة.....

❖ تابعونا مع أكثر من 50 ألف عبر جروبنا علي الفيس بوك ⇦ مستر أحمد المراكبي بروفيسور الجغرافيا جميع المراحل

❖ المراجعة متاحة مجانا للجميع ومتاح للسادة المدرسين التعاقد عليها بالبيانات الخاصة بهم للتواصل واتس 01016058940

(الحمد لله الذي هدانا لهذا وماكنا لنهتدي لولا ان هدانا الله)

" اهداء هذا العمل الي روح جدي نسالكم الفاتحة والدعاء

مع اطيب الامنيات بالنجاح والتوفيق عام دراسي سعيد

اسال الله العظيم رب العرش العظيم ان يعم علينا الخير وان يرزقنا ويهدينا الي كل خير لما يحب ويرضي "

مراجعة ليلة الامتحان - رابعة ابتدائي

س١ : ضع علامة (✓) أمام العبارة الصحيحة وعلامة (×) أمام العبارة الخاطئة : -

١ – يعمل معظم سكان الحضر بالتجارة والصناعة والخدمات . (✓) .

٢ – زيارة السائحين لمعبد الأقصر تعد زيارة لمنطقة تراث طبيعي . ثقافي (×) .

٣ – كانت طائرة الأخوين رايت أول طائرة في التاريخ . (✓) .

٤ – تتشابه لهجات كل البيئات المصرية . تختلف (×) .

٥ – يرجع تاريخ منطقة أبو مينا بالأسكندرية إلي الحضارة المصرية القديمة . الرومانية (×) .

٦ – أرسل الملك سنفرو رحلات بحرية إلي فينيقيا لجلب البخور . خشب الأرز (×) .

٧ – عدم معرفة القراءة والكتابة هي أمية معلوماتية . هجائية (×) .

٨ – استخدام ضوء الكاميرا عند التقاط الصور يمكن أن يؤثر سلبا علي الأماكن الأثرية . (✓) .

٩ – تعد مصر أولي الدول عالميا في إنشاء السكك الحديدية . الثانية (×) .

١٠ – تساعد الحكومة رئيس الجمهورية في إدارة شئون البلاد . (✓) .

١١ – عند زيارتك لدار الأوبرا فأنت تقوم بسياحة علاجية . ثقافية (×) .

١٢ – دخلت أول سيارة لمصر في عهد الخديو إسماعيل . توفيق (×) .

١٣ – يقيم معظم السكان الذين يعملون بالزراعة في الريف . (✓) .

١٤ – القلاع والمساجد والكنائس والأديرة تعد تراثا ثقافيا . (✓) .

١٥ – استخدم المصري القديم قدميه للتجديف قبل استخدامه الأخشاب . (✓) .

١٦ – يشتهر سكان سيناء بإقامة سباقات الهجن . (✓) .

١٧ – تضم منطقة وادي الحيتان هياكل عظام وحفريات أسماك عاشت من ملايين السنين. (✓) .

١٨ – تعد ناقلات البترول والبواخر من وسائل النقل المائي الحديث . (✓) .

١٩ – تقلل الأمية من فرص العمل المتاحة أمام الأفراد . (✓) .

٢٠ – تعتبر عين موسي من مناطق السياحة العلاجية . (✓) .

٢١ – ترتب علي إنشاء الكباري والمحاور زيادة زمن رحلة الوصول بين الأماكن . قلة (×) .

٢٢ – تعد الحكومة جزءا من السلطة التنفيذية . (✓) .

٢٣ – يعد تناول الطعام والشراب في المناطق الأثرية أمرا مقبولا . غير مقبول (×) .

٢٤ – يتميز النقل المائي بأنه أسرع ولكنه مرتفع التكلفة . الجوي (×) .

٢٥ – يمثل سكان الحضر أكثر من نصف سكان مصر . الريف (×) .

٢٦ – تختار اليونسكو بعض الأماكن الفريدة لتكون ضمن قائمة التراث العالمي . (✓) .

٢٧ – تعد الدراجات البخارية من وسائل النقل النظيفة . غير نظيفة (×) .

٢٨ – تعتبر مشكلة الأمية مشكلة اقتصادية تواجه المجتمع المصري . اجتماعية (×) .

٢٩ – منطقة القاهرة التاريخية من أهم وأكبر المدن التراثية في العالم . (✓) .

٣٠ – يمكن استخدام النقل الجوي عندما تريد نقل بضائع سريعة التلف . (✓) .

٣١ – يساعد الأهتمام بالتراث الثقافي علي ذيادة أعداد السائحين في مصر . (✓) .

٣٢ – حماية الشعاب المرجانية في مصر من مظاهر دعم السياحة المستدامة . (✓) .

٣٣ – استخدام وسائل النقل صديقة البيئة يؤدي إلي لتحقيق النقل المستدام . (✓) .

٣٤ – كان الوزير علي رأس نظام الحكم في مصر القديمة . الفرعون (×) .

٣٥ – تعد صيانة منطقة الأهرامات من مشروعات تطوير التراث العمراني . (✓) .

٣٦ – تعد مصر أولي الدول عربيا وإفريقيا في إنشاء مترو الأنفاق . (✓) .

٣٧ – يتوزع السكان علي كل محافظات مصر بالتساوي . اختلاف (×) .

٣٨ – سور مجري العيون يعد منطقة تراث طبيعي . ثقافي (×) .

٣٩ – تساعد علامات المرور الضوئية علي شكل إنسان في تنظيم عبور المشاة . (✓) .

٤٠ – فن التحطيب من الفنون التراثية التي تشتهر بها محافظتي . حسب كل محافظة (✓) .

٤١ – تعد مدينة طيبة من المواقع التراثية المسجلة علي خريطة التراث العالمي . (✓) .

٤٢ – تشير تلك العلامة إلي إحدي العلامات المرورية التحذيرية . 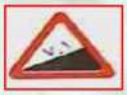 (✓) .

٤٣ – إذا كنت من سكان محافظة المنيا فأنت تسكن في أعلي محافظات مصر أمية . (✓) .

٤٤ – عند زيارة الأهرامات وشارع المعز فأنت تقوم بسياحة دينية . ثقافية (×) .

٤٥– يمكنك عبور الطريق عندما تكون إشارة المرور الدائرية خضراء . (✓) .

٤٦ – يمثل أعضاء مجلس النواب جميع فئات المجتمع المصري . (✓) .

٤٧ – قامت الدولة بتطوير مسار العائلة المقدسة في المطرية . (✓) .

٤٨ – إذا رأيت تلك العلامة علي الطريق فهذا يعني وجود محطة وقود . 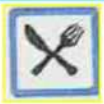 مطعم (×) .

٤٩ – تسببت الهجرة من المدن الي الريف في ظهور العشوائيات حول المدن . العكس (×) .

٥٠ – تساعدنا قائمة التراث العالمي علي معرفة المواقع التراثية الثقافية والطبيعية . (✓) .

٥١ – إذا كنت قائد سيارة ورأيت تلك العلامة المرورية فعليك عدم الأنتظار نهائيا . 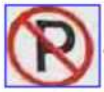 (✓) .

٥٢ – استخدم الجيش المصري اللغة المصرية القديمة كشفرة في حرب أكتوبر . النوبية (×) .

٥٣ – ساهمت منظمة اليونسكو في إنقاذ معبد إيزيس بجزيرة فيلة . (✓) .

٥٤ – توضع علامات المرور الأرضية مسار تحرك السيارات . (✓) .

٥٥ – تزداد نسبة الأمية بين الأناث عن الذكور . (✓) .

٥٦ – إذا أردت حضور عرض فني عالمي فيمكنك زيارة معرض القاهرة الدولي للكتاب . (×) .

٥٧ – يقتصر تمثيل الشعب المصري في المجالس النيابية علي الشباب . جميع الفئات (×) .

٥٨ – تقوم الدولة بإصدار القوانين لمعاقبة تجار الأثار . (✓) .

٥٩ – يعاني معظم سكان الريف من انخفاض مستوي المعيشة . (✓) .

٦٠ – توجد الأشجار المتحجرة في محمية الصحراء البيضاء . الغابات المتحجرة (×) .

٦١ – أنشأت منظمة اليونسكو متحف النوبة بمحافظة جنوب سيناء . أسوان (×) .

٦٢ – تعد محافظة الجيزة عاصمة سياسية وثقافية عريقة . القاهرة (×) .

٦٣ – تعتبر جامعة أون أول جامعة في التاريخ . (✓) .

٦٤ – شخص يحتاج إلي العلاج والاستجمام فتنصحه بزيارة واحة سيوة . (✓) .

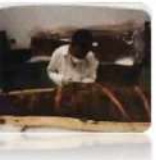

٦٥ – يساعد وجود نواب يمثلون الشباب والمرأة علي تقدم المجتمع . (✓) .

٦٦ – تشير الصورة لأحد الجهود التي تقوم بها الدولة للحفاظ علي المناطق الأثرية . (✓) .

٦٧ – يختلف توزيع سكان مصر بين المحافظات . (✓) .

٦٨ – كلما اتسع النشاط السياحي في الدولة ازدادت نسبة البطالة . قلت (×) .

٦٩ – يتشابه أهل سيناء مع أهل واحة سيوة في اللهجة . تختلف (×) .

٧٠ – توافر وسائل النقل والمواصلات يساعد في نقل السائحين . (✓) .

٧١ – تتصدر الزيادة السكانية أسباب انتشار الأمية الهجائية في مصر . (✓) .

٧٢ – تعد محمية وادي الريان من المحميات الطبيعية في محافظة أسوان . الفيوم (×) .

٧٣ – يشارك رئيس الوزراء في الأشراف علي تنفيذ الخطة العامة للدولة . (✓) .

٧٤ – زيارتك لعيون موسي تعد سياحة ثقافية . علاجية (×) .

٧٥ – تعد محافظة جنوب سيناء أقل المحافظات سكانا . (✓) .

٧٦ – الإبداع البشري قد يؤدي لأدراج بعض المواقع علي قائمة التراث العالمي . (✓) .

٧٧ – تنشط السياحة في واحة سيوة في شهر أكتوبر . (✓) .

٧٨ – خصصت منظمة اليونسيف يوما عالميا للتوعية بحماية تراث العالم . اليونسكو (×) .

٧٩ – تقتصر مشكلات الأمية والفقر والبطالة علي جمهورية مصر العربية . العالم (×) .

٨٠ – قامت منظمة اليونسكو بإنقاذ معبد أبو سمبل من الغرق بعد بناء السد العالي . (✓) .

٨١ – يقابل منصب رئيس الوزراء حاليا منصب الوزير قديما . (✓) .

٨٢ – شيد صلاح الدين سور مجري العيون لتأمين خليج العقبة والسويس . نقل الماء (×) .

٨٣ – تعتبر الجيزة أعلي محافظات مصر سكانا لأنها العاصمة . القاهرة (×) .

٨٤ – يهدف تطوير منطقة الاهرامات إلي جعلها متحفا مفتوحا . (✓) .

٨٥ – يحتفل السكان باليوم العالمي للنوبة في شهر يوليو من كل عام . (✓) .

٨٦ – تقع منطقة ابو مينا التراثية في محافظة مطروح . الإسكندرية (×) .

٨٧ – ترتفع نسبة البطالة بين الإناث عن الذكور . (✓) .

٨٨ – يعد معبد أبوسمبل الكبير من مواقع التراث الطبيعي . الثقافي (×) .

٨٩ – يمكنك عبور الطريق إذا كانت إشارة المرور الضوئية لونها أصفر . أخضر (×) .

٩٠ – يختار رئيس الجمهورية نصف أعضاء مجلس الشعب . ٥ % (×) .

٩٠ – يمثل تعداد ٢٠١٧م أول تعداد سكاني في تاريخ مصر . اخر (×) .

٩١ – يرجع فن التحطيب إلي المصريين القدماء . (✓) .

٩٢ – يأتي أنشاء المدارس كأحد جهود الدولة في القضاء علي الأمية . (✓) .

٩٣ – يمكن لمجلس النواب توجيه استجواب لأحد أعضاء الحكومة . (✓) .

٩٤ – تعد محافظة بورسعيد إحدي المحافظات الحضرية . (✓) .

٩٥ – تساهم منظمة اليونسكو في الحفاظ علي التراث المصري والعالمي . (✓) .

٩٦ – ترتفع نسبة الأمية والبطالة في الريف عن الحضر . العكس (×) .

٩٨ – تخضع السلطة التنفيذية للرقابة من السلطة التشريعية . (✓) .

٩٨ – تعد محافظتي من محافظات الحضر . حسب كل محافظة (×) .

٩٩ – يشتهر سكان الصعيد بإقامة سباق الهجن . سيناء (×) .

١٠٠ – ينتشر الجهل والخرافات نتيجة لعدم التعليم . (✓) .

١٠١ – من مهام الرئيس عبد الفتاح السيسي تمثيل مصر في المؤتمرات دوليا ومحليا . (✓) .

١٠٢ – تقوم الدولة بوضع الكاميرات لمراقبة سرعة السيارات علي الطريق . (✓) .

س٢ : اختر الأجابة الصحيحة مما بين القوسين : –

١ – النشاط الأقتصادي الرئيسي لسكان البدو.....

(الزراعة – الصناعة – التجارة – الرعي) .

٢ – المنظمة التي خصصت يوما عالميا للتوعية بحماية التراث الوطني هي منظمة.....

(اليونسيف – السياحة – الفاو – اليونسكو) .

٣ – استخدم المصريون القدماء وسائل النقل المائي مثل.....

(البواخر – الغواصات – ناقلات النفط – القوارب) .

٤ – يعد التراث النوبي في محافظة أسوان امتدادا للحضارة.....

(المصرية القديمة – الرومانية – اليونانية – الإسلامية) .

٥ – عند زيارتك لإحدي المناطق الأثرية عليك الالتزام ب.....

(لمس القطع الأثرية – التقاط صور بجانب الأثار – حسن معاملة السائح – كتابة عبارات تذكارية علي الأثار) .

٦ – وسيلة نقل دخلت مصر في عهد الخديو توفيق وكانت تعمل بالبخار وهي.....

(البواخر – الطائرات – السيارات – القوارب) .

٧ – عدم قدرة أحد جيرانك علي القراءة والكتابة تعرف بالأمية.....

(التكنولوجية – البصرية – الهجائية – البيئية) .

٨ – يقع دير سانت كاترين في محافظة.....

(شمال سيناء – جنوب سيناء – الجيزة – الإسكندرية) .

٩ – تم مد أول خط سكك حديد في مصر بين القاهرة و.....

(السويس – الجيزة – الإسكندرية – المنيا) .

١٠ – يمثل جزءا من السلطة التشريعية في مصر.....

(مجلس الوزراء – مجلس النواب – المجلس المحلي – مجلس الدولة) .

١١ – حضور مؤتمر الشباب العالمي يعد سياحة.....

(ثقافية – ترفيهية – مؤتمرات ومعارض – علاجية وطبية) .

١٢ – أرسلت الملكة حتشبسوت رحلاتها التجارية إلي بلاد بونت بإستخدام.....

(السيارات – السفن – الطائرات – القطارات) .

١٣ – الأفراد الذين يعملون بالخدمات والصناعة والتجارة هم سكان.....

(الحضر – الريف – الصحراء الغربية – الصحراء الشرقية) .

١٤ – شيد صلاح الدين قلعته في جنوب سيناء علي جزيرة.....

(شدوان – الزبرجد – تيران – فرعون) .

١٥ – مصر أولي الدول إفريقيا والشرق الأوسط استخداما ل.....

(السيارات – الطائرات – القطارات – السفن) .

١٦ – تنتشر سباقات الهجن في.....

(سيناء – صعيد مصر – النوبة – مدن القناة) .

١٧ – منطقة تراثية مهددة بخطر تأكل التربة.....

(أبو مينا – وادي الحيتان – دير سانت كاترين – معبد إيزيس) .

١٨ – تعد السكك الحديدية المصرية ثاني خطوط تم مدها عالميا بعد خطوط.....

(المملكة المتحدة – المملكة الأردنية – فرنسا – الولايات المتحدة الأمريكية) .

١٩ – تؤدي مشكلات الأمية والفقر والبطالة إلي ارتفاع.....

(متوسط عمر الأفراد – معدل الرفاهية – معدل الأدخار – معدل الجريمة) .

٢٠ – المصدر الأول للعملات الأجنبية في مصر يتمثل في النشاط.....

(الزراعي – الرعوي – الصناعي – السياحي) .

٢١ – تطوير المواني البحرية يساعد علي.....

(تنشيط التجارة – تنوع المحاصيل – ترشيد المياه – اكتشاف مصادر الطاقة) .

٢٢ – يشترك مع رئيس الجمهورية في وضع الخطة العامة للدولة.....

(الحكومة – السلطة التشريعية – السلطة التنفيذية – السلطة المحلية) .

٢٣ – أحد المواقع التي تقوم الدولة بتطويره في مدينة القاهرة التاريخية.....

(سور مجري العيون – معبد أبوسمبل الكبير – دير سانت كاترين – محمية وادي الحيتان) .

٢٤ – إذا أردت تصدير مصادر الطاقة عبر مواني البحر المتوسط فعليك التوجه إلي ميناء.....

(سفاجا – دمياط – السويس – الغردقة) .

٢٥ – أدت الهجرة من الريف إلي المدن.....

(ظهور المتنزهات – ظهور العشوائيات – زيادة أفراد الأسرة – تطوير التخطيط العمراني) .

٢٦ – إذا أردت زيارة أحد مواقع التراث الطبيعي في القاهرة فإنك سوف تتجه لزيارة.....

(برج القاهرة – محمية الغابة المتحجرة – محمية وادي الريان – قلعة صلاح الدين) .

٢٧ – يربط مترو الأنفاق بين ثلاث مدن مصرية هي القاهرة وشبرا الخيمة و.....

(القليوبية – الجيزة – البحيرة – الشرقية) .

٢٨ – المحافظة التي يشتهر سكانها بإنشاد السيرة الهلالية.....

(شمال سيناء – مطروح – قنا – الوادي الجديد) .

٢٩ – إذا أردت الأستمتاع بشكل هياكل الحيتان ستزور محمية طبيعية في.....

(القاهرة – البحيرة – الفيوم – أسوان) .

٣٠ – للمحافظة علي البيئة من التلوث علينا استخدام وسائل نقل تستخدم.....

(البترول – البنزين – الطاقة الشمسية – الفحم) .

٣١ – ثاني أعلي محافظات مصر من حيث نسبة الأمية محافظة.....

(المنيا – البحر الأحمر – القاهرة – بني سويف) .

٣٢ – تعد زيارة معبد الأقصر سياحة.....

(رياضية – علاجية – ثقافية – ترفيهية) .

٣٣ – تنصح زميل لك بإستخدام النقل المائي وذلك لأنه.....

(أرخص وسائل النقل – أغلي وسائل النقل – أسرع وسائل النقل – منتشر بكل محافظات مصر) .

٣٤ – يتولي رئيس الجمهورية الرئاسة عن طريق.....

(التعيين – الانتخاب – التوريث – التحكيم) .

٣٥ – أحد الشوارع التي شملها مشروع تطوير القاهرة التاريخية هو شارع.....

(البحر الأعظم – المعز – الخليفة المأمون – بورسعيد) .

٣٦ – تطوير الطريق الدائري دليل علي جهود الدولة لتطوير طرق النقل.....

(البحري – النهري – البري – الجوي) .

٣٧ – تجري جمهورية مصر العربية تعدادها السكاني كل.....

(خمس سنوات – عشر سنوات – عشرين سنة – ثلاثين سنة) .

٣٨ – تقع محمية وادي الريان في محافظة.....

(القاهرة – الجيزة – الإسكندرية – الفيوم) .

٣٩ – تنقسم العلامات المرورية إلي.....أقسام .

(أربعة – خمسة – ستة – سبعة) .

٤٠ – عيد السياحة في واحة سيوة يوافق عيد.....

(زراعة التمور والزيتون – حصاد التمور والزيتون – الفطر المبارك – الأضحي المبارك) .

٤١ – يقع معبد إيزيس علي جزيرة.....

(شدوان – غزال – فيلة – تيران) .

٤٢ – يجب عليك عند عبور الطريق الالتزام بقواعد عبور المشاة مثل.....

(استخدام كباري المشاة – ترك المقاعد لكبار السن – السير وسط الطريق – استخدام الة التنبيه) .

٤٣ – أول جامعة في التاريخ بمصر القديمة جامعة.....

(أون – طيبة – بوتو – نخب) .

٤٤ – إذا قمت بالتخطيط لرحلة سياحية علاجية في مصر فإنك تختار.....

(مكتبة الإسكندرية – واحة سيوة – المتحف المصري – خان الخليلي) .

٤٥ – أحد الأداب العامة لأستخدام وسائل النقل.....

(العبور من مناطق عبور المشاة – استخدام الة التنبيه بكثرة – عدم الكتابة علي وسائل النقل – إخراج أجسادنا من النوافذ) .

٤٦ – تتكون السلطة التشريعية من مجلس النواب ومجلس.....

(الأمن – الشيوخ – الشباب – المرأة) .

٤٧ – تبذل الدولة جهودا كبيرة للحفاظ علي المناطق الأثرية منها.....

(تشجيع الاتجار في الاثار – ترميم المناطق الاثرية – استبدال الاثار بالمناطق الاثرية – تشجيع السكان للبحث عن الاثار) .

٤٨ – وضعت الدولة كاميرات علي الطريق وملصقت إلكترونية علي كل سيارة بهدف.....

(تنظيم عبور المشاة – مراقبة الحوادث علي الطرق – حصر أماكن الكثافة السكانية – حصر أماكن الكثافات المرورية) .

٤٩ – إذا أرادت الدولة جمع بيانات عن سكانها لتلبية احتياجاتهم عليها إجراء.....

(حصر للمنازل – تعداد سكاني – حصر للوفيات – حصر للمتقدمين للخدمة العسكرية) .

٥٠ – إذا أردت زيارة أحد مواقع التراث الثقافي في طابا فإنك سوف تتجه لزيارة.....

(محمية رأس محمد – قلعة صلاح الدين– الأهرامات – قلعة قايتباي) .

٥١ –

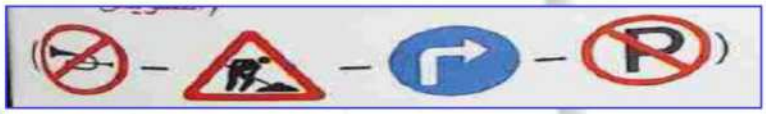

العلامة المرورية التي تدل علي استخدام الة التنبيه هي الأخيرة .

٥٢ – احتفل المصريون القدماء بأعياد مازلنا نحتفل بها الأن مثل.....

(عيد الفطر – عيد الأضحي – عيد الأم – شم النسيم) .

٥٣ – من المواقع التراثية المسجلة علي خريطة التراث العالمي لليونسكو في مصر.....

(وادي الحيتان – السد العالي – برج القاهرة – الحاجز المرجاني) .

٥٤ – أحد اداب استخدام وسائل النقل فتح الطريق أمام سيارات.....

(النقل – الملاكي – الإسعاف – الإجرة) .

٥٥ – كتب المصريون القدماء علي أوراق مصنوعة من.....

(الصوف – البردي – الجلد – الكتان) .

٥٦ – إذا رغب أحد أصدقائك في قضاء إجازة ترفيهية فيمكنك توجيهه لزيارة.....

(مدن البحر الأحمر – جامع أحمد بن طولون – مجمع الأديان – معرض القاهرة الدولي للكتاب) .

٥٧ – الجهة المسئولة عن سن قوانين لحماية الأطفال ومنع استغلالهم.....

(السلطة القضائية – السلطة التشريعية – السلطة التنفيذية – السلطة المحلية) .

٥٨ – عند زيارتك المناطق الأثرية يجب عليك.....

(الكتابة علي الاثار – التصوير بضوء قوي – عدم اللعب بالكرة – لمس القطع الأثرية) .

٥٩ – يتم اجراء حصر شامل للسكان في مصر كل عشر سنوات عن طريق.....

(وزارة الصحة – الجهاز المركزي للتعبئة العامة والاحصاء – الجهاز الرقابي – الجهاز الادري) .

٦٠ – تقع محمية الغابات المتحجرة في محافظة.....

(جنوب سيناء – الفيوم – الوادي الجديد – القاهرة) .

٦١ – تريد الاستمتاع بأنغام السمسمية لذا عليك التوجه لمحافظة.....

(الجيزة – السويس – الإسكندرية – القاهرة) .

٦٢ – إحدي مناطق التراث العالمي في مصر وتتميز بتاريخها العريق هي مدينة.....

(القاهرة – الوادي الجديد – مرسي مطروح – أسيوط) .

٦٣ – أكثر المشكلات الأجتماعية المنتشرة في مصر هي.....

(الأمية – البطالة – الزواج المبكر – التلوث) .

٦٤ – إذا أردت التمتع بالمناظر الخلابة والشعاب المرجانية فعليك بزيارة مدينة.....

(مرسي مطروح – شرم الشيخ – الإسكندرية – العلمين) .

٦٥ – يقوم بإستجواب الوزراء في حالة وجود مشكلة في وزارتهم.....

(رئيس الحكومة – رئيس الدولة – المجلس المحلي – مجلس النواب) .

٦٦ – إحدي المناطق التي تسعي الدولة لجعلها متحفا مفتوحا.....

(القاهرة التاريخية – الأهرامات – بولاق – السيدة زينب) .

٦٧ – عندما تريد الأقامة في محافظة حضرية فإنك سوف تتجه إلي محافظة.....

(المنيا – الفيوم – المنوفية – الإسكندرية) .

٦٨ – إذا أردت القيام برحلة لزيارة منطقة تراث طبيعي في جنوب سيناء ستتجه إلي محمية.....

(رأس محمد – وادي الريان – وادي الحيتان – الغابة المتحجرة) .

٦٩ – إحدي المحافظات التي ينتشر بها فن التحطيب.....

(مطروح – الأقصر – القاهرة – الأسكندرية) .

٧٠ – معبد أنقذته منظمة اليونسكو من الغرق بعد بناء السد العالي هو معبد.....

(الكرنك – الدير البحري – أبوسمبل الكبير – حورس) .

٧١ – أعلي المحافظات من حيث الأمية هي محافظة.....

(سوهاج – المنيا – دمياط – القاهرة) .

٧٢ – استضافت مصر مؤتمر المناخ cop27 في مدينة.....

(مرسي مطروح – شرم الشيخ – الإسكندرية – العلمين) .

٧٣ – المسئول عن إعلان حالة الحرب في حالة تعرض البلاد لخطر.....

(رئيس الوزراء – رئيس الجمهورية – وزير الدفاع – مجلس النواب) .

٧٤ – كانت مياه النيل قديما تصل إلي قلعة صلاح الدين بالقاهرة عن طريق.....

(ترعة الإسماعيلية – ترعة بحر يوسف – سور مجري العيون – القناطر الخيرية) .

٧٥ – إحدي المحافظات التي يقل عدد سكانها عن مليون نسمة.....

(الأقصر – مطروح – أسوان – البحيرة) .

٧٦ – أحد أقدم الأديرة في مصر وتم إدراجه علي قائمة التراث العالمي هو دير.....

(سانت كاترين – أبو مينا – الأنبا بيشوي – أبو مقار) .

٧٧ – تنتشر رقصة البمبوطية الفلكلورية الشعبية في محافظة.....

(الإسكندرية – مطروح – الإسماعيلية – الفيوم) .

٧٨ – أحد أماكن السياحة العلاجية في سيناء.....

(عيون موسى – حمام كليوباترا – كهف الملح – عين حلوان) .

٧٩ – اعتبرت اليونسكو يوم ٨ سبتمبر من كل عام يوما دوليا ل.....

(يوم المرأة – يوم الطفولة – محو الأمية – العمل الخيري) .

٨٠ – أحد الأسباب التي قد تعرض المناطق التراثية للخطر.....

(اعتدال المناخ – اعتدال الحرارة – زراعة الأراضي – تأكل التربة) .

٨١ – حاكم البلاد في مصر القديمة كان يطلق عليه.....

(السلطان – الوالي – الملك – الأمير) .

٨٢ – زيارة معرض الكتاب يعتبر سياحة.....

(ترفيهية – علاجية وطبية – مؤتمرات ومهرجانات – رياضية) .

٨٣ – يعمل معظم سكان الحضر بالخدمات و.....

(الزراعة – الرعي – التعدين – الصناعة) .

٨٤ – أحد المعالم المصرية بالجيزة ومدرجة علي قائمة التراث العالمي.....

(معبد الكرنك – الأهرامات – أبو مينا – وادي الحيتان) .

٨٥ – نقش المصريون القدماء فن التحطيب علي جدران معبد.....

(الكرنك – حتشبسوت – الأقصر – دندرة) .

٨٦ – تسهم السياحة بنحو ١٢ % من إجمالي.....

(الدخل القومي – العملات الأجنبية – فرص العمل – الصادرات السلعية) .

٨٧ – نجد أكبر نسبة للمتعلمين في محافظة.....

(بورسعيد – المنيا – بني سويف – البحر الأحمر) .

٨٨ – الحفاظ علي الأماكن الأثرية مسئولية كل من.....

(الفرد – الدولة – الفرد والدولة – اليونسكو) .

٨٩ – تساعد رئيس الجمهورية في ادارة شئون الدولة.....

(الحكومة – المحاكم – مجلس النواب – مجلس الشيوخ) .

٩٠ – أي من المحافظات التالية تتميز بإرتفاع مستوي المعيشة بها.....

(بورسعيد – المنيا – الفيوم – أسوان) .

٩١ – يشتهر سكان واحة سيوة بالتحدث بلهجة مشتقة من اللغة.....

(النوبية – الأمازيغية – الهيروغليفية – العربية) .

٩٢ – زيادة معدلات الجريمة تنتج عن انتشار.....

(التنمية – السياحة – البطالة – الصناعة) .

٩٣ – أي من المحافظات التالية تتميز بإنخفاض مستوي الأمية.....

(أسيوط – الإسكندرية – المنيا – مطروح) .

٩٤ – تؤثر الأمية علي المجتمع المصري فتؤدي إلي.....

(توفير فرص العمل – تقدم الدولة – رفع الوعي – انتشار الخرافات) .

٩٥ – سجل المصريون القدماء أخبارهم بإستخدام الكتابة.....

(السومرية – الفينيقية – الهيروغليفية – العربية) .

س٣ : اكتب ماتشير إليه العبارة : –

١ – هم الذين يعيشون بالصحاري المصرية ويمارسون حرفة الرعي . سكان البدو

٢ – هو الصناعات والحرف التراثية وعادات وتقاليد الشعوب في الأماكن السياحية . التراث الثقافي

٣ – نقل كان يستخدم الدواب في البداية . النقل البري

٤ – هو كل ماتركه لنا الأجداد من أماكن تاريخية وأثرية وفنون شعبية . التراث الثقافي

٥ – معبد أنقذته منظمة اليونسكو من الغرق بعد بناء السد العالي . أبوسمبل

٦ – نقل استخدم فيه القوارب قديما . النقل المائي

٧ – هي عدم قدرة الفرد علي القراءة أو الكتابة . الأمية الهجائية

٨ – سياحة تتمثل في زيارة أهرامات الجيزة وأبوالهول . السياحة الثقافية

٩ – نقل يتم عن طريق النهر أو البحر . النقل المائي

١٠ – يتولي الحكم عن طريق التصويت له في انتخابات عامة . رئيس الجمهورية

١١ – هي إحدي أبرز المدن التراثية القديمة علي مستوي العالم . القاهرة التاريخية

١٢ – نقل يتم فيه استخدام وسائل نقل صديقة للبيئة . النقل المستدام

١٣ – هو حصر شامل للسكان من حيث النوع والعمر ومحل الإقامة . التعداد السكاني

١٤ – هو المواقع الطبيعية الجميلة ذات القيمة العالمية لم يتدخل الأنسان في صناعتها . تراث الطبيعي

١٥ – القواعد التي يجب ان يلتزم بها السائق عند قيادة السيارة . قواعد قيادة السيارة

١٦ – رقصة يشتهر بها سكان مدن القناة . البمبوطية الفلكورية الشعبية

١٧ – منطقة ترجع إلي فترة الحكم الروماني وتعد مزارا دينيا وأثريا . منطقة أبو مينا

١٨ – القواعد التي يجب ان يلتزم بها المشاة عند عبور الطريق . قواعد المشاة

١٩ – هي عدم قدرة الفرد علي تشغيل الأجهزة التكنولوجية . الأمية المعلوماتية التكنولوجية

٢٠ – سياحة تتمثل في زيارة مناطق عيون المياه الكبريتية والرمال الساخنة . السياحة العلاجية

٢١ – يتم تعيينه من قبل رئيس الجمهورية ويعاونه المجلس المحلي في إدارة المحافظة . المحافظ

٢٢ – منطقة تطويرها إلي استرجاع الصور التاريخية وتعظيم قيمتها الأثرية . الأهرامات

٢٣ – جهاز مسئول عن إجراء التعداد السكاني . الجهاز المركزي للتعبئة العامة والأحصاء

٢٤ – سياحة تتمثل في زيارة الأماكن التاريخية . الثقافية

٢٥ – أحد الفنون الشعبية الشهيرة ويعتبر إحدي وسائل الترفيه في الصعيد . فن التحطيب

٢٦ – سياحة تتمثل في زيارة الأماكن الطبيعية الخلابة . الترفيهية

٢٧ – تحتل المركز الأول من حيث أقل نسبة أمية . محافظة البحر الأحمر

٢٨ – سياحة تتمثل في زيارة معرض القاهرة الدولي . المؤتمرات والمهرجانات

٢٩ – من مهامه إعداد الموازنة العامة للدولة . الحكومة

٣٠ – أقدم الأديرة في مصر . دير سانت كاترين

٣١ – شاشة موجودة أعلي مبني الجهاز المركزي للتعبئة العامة والإحصاء . الساعة السكانية

٣٢ – محمية بها أسماك ملونة وشعاب مرجانية . محمية رأس محمد

٣٣ – هم الذين يسكنون القري ويعملون بالزراعة وتربية الحيوانات . سكان الريف

٣٤ – مدينة باليمن قامت منظمة اليونسكو بترميمها . صنعاء

٣٥ – أول جامعة في التاريخ . جامعة أون

٣٦ – قلعة مهمتها تأمين خليج العقبة والبحر الأحمر من الأعداء . قلعة صلاح الدين الأيوبي

٣٧ – هي سلطة مستقلة تتولاها المحاكم المتنوعة . السلطة القضائية

٣٨ – محافظة يقل سكانها عن مليون نسمة . جنوب سيناء

٣٩ – الة يشتهر سكان مدن القناة بإستخدامها . الة السمسمية

٤٠ – محافظة يزيد سكانها عن ٨ مليون نسمة . القاهرة ، الجيزة

٤١ – يعدان المورد الأساسي لأقتصاد الواحة . التمور والزيتون

٤٢ – هم الذين يسكنون المدن ويعملون بالصناعة والتجارة والسياحة . سكان الحضر

٤٣ – لغة تم استخدامها في حرب أكتوبر ١٩٧٣م كشفرة للتواصل . اللغة النوبية

س٤ : صوب ماتحته خط : -

١ – يعد تعداد ٢٠١٧م أول تعداد سكاني قامت به مصر . اخر

٢ – توجد السلاحف البحرية في محمية الغابات المتحجرة . رأس محمد

٣ – أول سيارة دخلت مصر كانت تعمل بطاقة الشمس . البخار

٤ – ينتشر بين سكان الصعيد فن الأوبرا . التحطيب

٥ – يقع دير الأنبا بيشوي في جنوب سيناء . سانت كاترين

٦ – عرف المصريون العربات الحربية مع غزو الرومان . الهكسوس

٧ – الحكومة المصرية هي جزء من السلطة التشريعية . السلطة التنفيذية

٨ – عدم الكتابة علي الاثار من مسئوليات الدولة . الفرد

٩ – إحدي أهم مؤسسات النقل الجوي في مصر هيئة السكك الحديدية . شركة مصر للطيران

١٠ – تعد محافظة بورسعيد محافظة ريفية . حضرية

١١ – يعد مسجد أحمد بن طولون في القاهرة من التراث الطبيعي . الثقافي

١٢ – تم اختراع الماكينات بعد الثورة العرابية . الثورة الصناعية

١٣ – تم إنشاء متحف السيرة الهلالية بمحافظة الأقصر . قنا

١٤ – يمكن أن نجد هياك عظام الحيتان الضخمة في محمية رأس محمد . وادي الحيتان

١٥ – تعد البواخر وناقلات النفط من وسائل النقل البري . المائي

١٦ – مجلسا النواب والشيوخ يمثلان السلطة التنفيذية . التشريعية

١٧ – تحرص الدولة علي تطوير مناطق في القاهرة منها مسجد الحامدية الشاذلية . احمد بن طولون

١٨ – تم نقل مركب الملك خوفو إلي متحف اللوفر . المتحف المصري

١٩ – أعلي محافظات مصر سكانا هي الأسكندرية . القاهرة

٢٠ – تقع محمية الغابة المتحجرة في شرق حي السلام . المعادي

٢١ – تحتل مصر المركز الثاني عالميا في إنشاء السكك الحديدية بعد فرنسا . المملكة المتحدة

٢٢ – اللغة التي لعبت دورا مهما في انتصار حرب أكتوبر ١٩٧٣م هي الأمازيغية . النوبية

٢٣ – يرجع تاريخ منطقة وادي الريان إلي فترة الحكم الروماني لمصر . أبو مينا

٢٤ – دخلت أول سيارة إلي مصر في عهد الملك فاروق . الخديو توفيق

٢٥ – السلطة المستقلة التي تمثلها المحاكم هي السلطة التشريعية . القضائية

٢٦ – تنظيم التنقيب والبحث عن الأثار من مسئوليات الفرد . الدولة

٢٧ – الهيئة المسئولة عن إصدار التعداد السكاني هو الجهاز المركزي للمحاسبات . للتعبئة العامة والأحصاء

٢٨ – شيد صلاح الدين قلعته بجنوب سيناء علي جزيرة شدوان . فرعون

٢٩ – يشتهر أهل سيناء بإقامة سباقات السيارات . الهجن

٣٠ – اختيرت مدينة بورسعيد ضمن قائمة التراث العالمي بصفتها عاصمة سياسية عريقة . القاهرة

٣١ – المجلس الذي يساعد المحافظ في إدارة شئون المحافظة هو مجلس النواب . المجلس المحلي

٣٢ – تستطيع الاستمتاع بالشلالات والمناظر الطبيعية عندما تزور محافظة أسيوط . الفيوم

٣٣ – تقليل عدد أفراد الأسرة يطلق عليه التعداد السكاني . تنظيم الأسرة

٣٤ – تم إنقاذ معبدي الأقصر والكرنك ومعبد إيزيس بعد بناء السد العالي . أبو سمبل

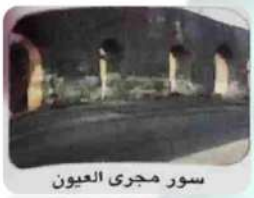
سور مجرى العيون

٣٥ – إحدي أشهر الالات الموسيقية في منطقة القناة الة الربابة . السمسمية

٣٦ – تشير الصورة إلي إحدي مناطق التطوير في مدينة الجيزة . القاهرة

٣٧ – تؤثر وعورة السطح علي توزيع السكان في محافظة بورسعيد . جنوب سيناء

٣٨ – تم تقدير عدد الأفراد المؤهلين للتجنيد لأول مرة في عهد الملك رمسيس الثاني .أمنحتب الثالث

س٤ : أجب عما يأتي : –

١ – فسر أهمية التعداد السكاني لمصر .

تحديد الخدمات التي يحتاجها السكان في الحاضر والمستقبل .

٢ – اكتب دليلا واحدا علي اهتمام اليونسكو بالمناطق التراثية حول العالم .

تقدم اليونسكو المساعدة للدول للحفاظ علي اثارها مثل إنقاذ معبد أبوسمبل من الغرق .

٣ – اكتب أهم استخدامات السفن قديما .

استخدمت كوسيلة لنقل الإفراد والبضائع ثم الأحتفالات ثم التبادل التجاري .

٤ – اكتب تفسيرا واحدا لأهمية التراث الثقافي المصري .

تنشيط السياحة ، توفير فرص عمل للشباب ، زيادة الدخل القومي .

٥ – اكتب تفسيرا واحدا ل منع التقاط الصور بالقرب من القطع الأثرية .

حيث يؤثر الفلاش بالسلب علي الأثار .

٦ – اكتب تفسيرا واحدا ل أهمية السكك الحديدية .

تمتد عبر محافظات مصر من شمالها إلي جنوبها ومن شرقها لغربها لنقل الركاب والبضائع .

٧ – اكتب تفسيرا واحدا لانتشار الأمية في مصر .

بسبب الزيادة السكانية .

٨ – اكتب تفسيرا واحدا لإدراج منطقة وادي الحيتان علي قائمة التراث العالمي .

لأنها تحتوي علي هياكل لحيتان ضخمة وحفريات لأسماك كانت تعيش بها منذ ٤٠ مليون سنة .

٩ – حدد سببا واحدا لأهمية وسائل النقل في حياة الشعوب .

توفير الوقت والجهد لأنتقال الأفراد والسلع من مكان إلي اخر .

١٠ – اكتب تفسيرا واحدا ل أهمية منصب رئيس الجمهورية .

مسئول عن أمن الوطن ورعاية مصالح الشعب .

١١ – اكتب تفسيرا واحدا ل قدوم السياح لزيارة بلدنا .

لأغراض متعددة مثل التنزه والترفيه والعلاج وزيارة الأماكن التاريخية وحضور المؤتمرات .

١٢ – اكتب حالة واحدة يفضل فيها استخدام النقل المائي .

عند نقل البضائع ثقيلة الوزن وكبيرة الحجم .

١٣ – حدد سببا واحدا لزيادة متوسط عدد أفراد الأسرة في الريف عن الحضر .

الزواج المبكر ، كثرة الأنجاب .

١٤ – استبعد المكان الذي لاينتمي للمجموعة التالية مع ذكر السبب :

(الغابات المتحجرة – وادي الحيتان – برج القاهرة – محمية نبق)

برج القاهرة ، لأنه تراث ثقافي .

١٥ – اكتب تفسيرا واحدا ل أهتمام مصر بإنشاء الكباري والطرق .

لتخفيف الضغط المروري – تقليل الحوادث – تقليل المسافات – تقليل زمن الرحلة .

١٦ – حدد سببا واحدا لزيادة أعداد السائحين في واحة سيوة في شهر أكتوبر من كل عام .

بسبب الاحتفال بعيد حصاد التمور والزيتون وسمي بعيد السياحة .

١٧ – اكتب تفسيرا واحدا لجعل منطقة أبومينا مهددة بالخطر .

لأنها تعاني من خطر تأكل التربة والمباني .

١٨ – حدد سببا واحدا لضرورة الالتزام بقواعد واداب المرور .

للحفاظ علي امنك وسلامتك .

١٩ – حدد سببا واحدا لقدوم طلاب العلم إلي مصر في عصر المصريين القدماء .

بسبب وجود جامعة أون أول جامعة في التاريخ .

٢٠ – اكتب تفسيرا واحدا ل أهمية السياحة في مصر.

تسهم ب ١٢ % من الدخل القومي – توفر فرص عمل للشباب – توفر العملات الاجنبية .

٢١ – اكتب تفسيرا واحدا ل أصدار الدولة لقانون المرور .

لتنظيم المرور والتعامل مع المخالفين .

٢٢ – اكتب تفسيرا واحدا ل أهمية مجلس النواب .

هو الذي يسن القوانين في الدولة .

٢٣ – اكتب تفسيرا واحدا ل اهتمام الدولة بتطوير منطقة الأهرامات .

لاسترجاع الصورة التاريخية لها وتعظيم قيمتها الأثرية .

٢٤ – اكتب دليلا واحدا علي أهمية الجهاز المركزي للتعبة العامة والأحصاء .

يشرف علي التعداد السكاني لتحديد الخدمات التي يحتاجها السكان في الحاضر والمستقبل .

٢٥ – ماذا يحدث إذا ارتفعت درجات الحرارة وزاد منسوب المياه في المناطق الأثرية .

تتعرض للغرق وتلف الأثار .

٢٦ – اكتب نتيجة واحدة تترتب علي انتشار الأمية .

تقلل من فرص الحصول علي عمل .

٢٧ – اكتب تفسيرا واحدا ل ضرورة زيارتك لمحافظة جنوب سيناء .

لأنها تتعدد بها أنواع السياحة مثل عيون موسي (علاجية) ومدن البحر الأحمر (ترفيهية) .

٢٨ – اكتب نتيجة واحدة ترتبت علي : تمثيل المرأة والشباب في مجلس النواب .

أصبح مجلس النواب يمثل كل فئات المجتمع .

٢٩ – اكتب تفسيرا واحدا ل اهتمام الدولة بالمناطق الأثرية .

بسبب قيمتها التاريخية والاقتصادية لذا تبذل مصر جهودا للحفاظ عليها .

٣٠ – اكتب تفسيرا واحدا ل إصدار الدولة بعض القوانين الخاصة بالأثار .

لكي تجرم الاتجار بالاثار أو الاعتداء عليها .

٣١ – اكتب اثنين من السلوكيات التي يجب اتباعها عند زيارة المناطق الأثرية .

عدم تناول الطعام والشراب بجانب الاثار – عدم لمس القطع الأثرية – عدم التقاط الصور .

٣٢ – فسر أهمية سور مجري العيون .

كان يحمل المياه من نهر النيل إلي قلعة صلاح الدين بالقاهرة .

٣٣ – فسر أهمية محمية وادي الريان .

مصدر دخل للسياحي – تراث طبيعي يميز محافظة الفيوم .

أطلس الخرائط

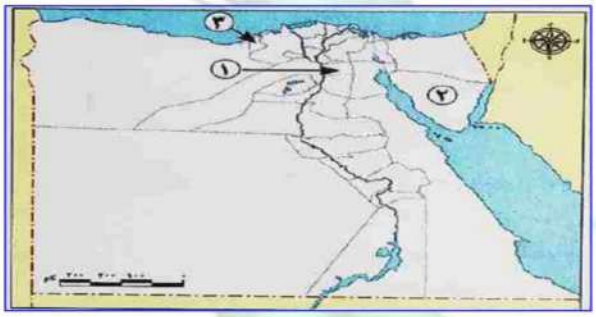

س١ : أمامك خريطة صماء لمصر أكتب مدلول الأرقام : –

١ – محافظة تعرف بكثرة السكان القاهرة

٢ – محافظة تعرف بقلة عدد السكان جنوب سيناء

٣ – محافظة حضرية الأسكندرية

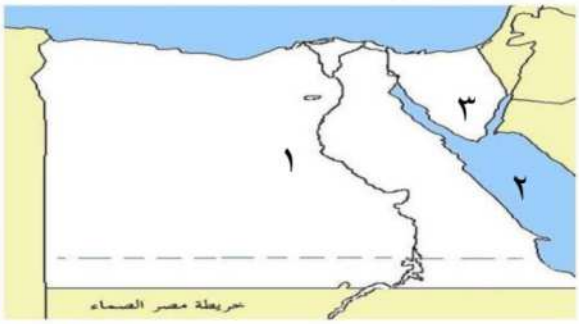

س٢ : أمامك خريطة صماء لمصر أكتب مدلول الأرقام : –

١ – أعلي محافظات مصر من حيث نسبة الأمية المنيا

٢ – يشير إلي البحر الأحمر

٣ – محافظة يقل عدد سكانها عن مليون نسمة جنوب سيناء

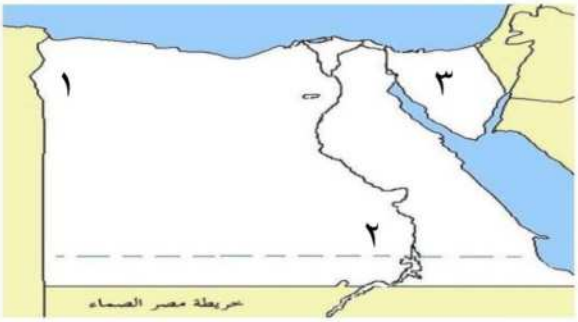

س٣ : أمامك خريطة صماء لمصر أكتب مدلول الأرقام : -

١ – يشير إلي منطقة تشتهر بالاحتفال بعيد حصاد التمور والزيتون من كل عام واحة سيوة

٢ – محافظة تم إنشاء متحف النوبة بها أسوان

٣ – محافظة تشتهر بسباق الهجن شمال سيناء

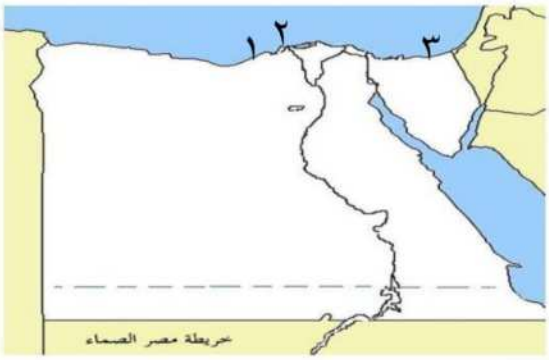

س٤ : أمامك خريطة صماء لمصر أكتب مدلول الأرقام : -

١ – محافظة تشتهر بوجود الأهرامات الثلاثة الجيزة

٢ – محافظة بها دار الأوبر وشارع المعز القاهرة

٣ – محافظة تتمتع بسياحة ترفيهية وعلاجية معا جنوب سيناء

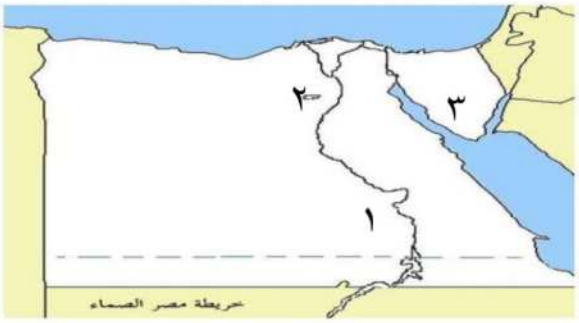

س٥ : أمامك خريطة صماء لمصر أكتب مدلول الأرقام : -

١ – محافظة يشتهر أهلها بإنشاد السيرة الهلالية قنا

٢ – أعلي محافظات مصر سكانا القاهرة

٣ – محافظة تشتهر بسباق الهجن شمال سيناء

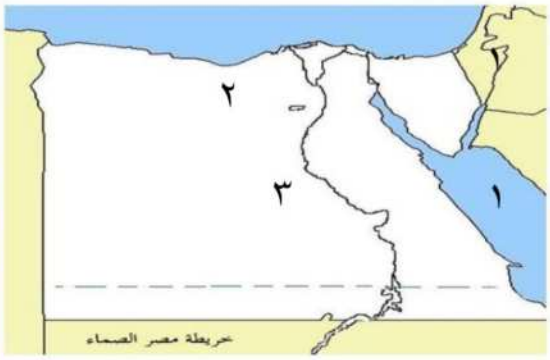

س٦ : أمامك خريطة صماء لمصر أكتب مدلول الأرقام : -

١ – البحر الأحمر

٢ – مدينة تم مد أول خط سكك حديدية بها الإسكندرية

٣ – نهر النيل

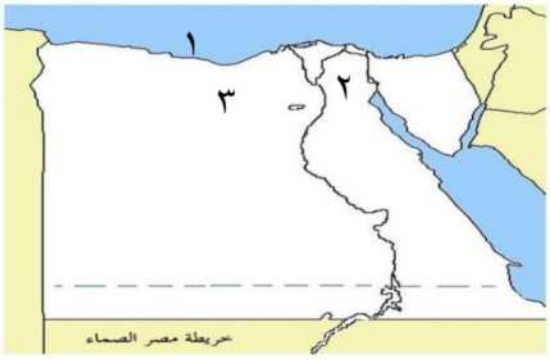

س٧ : أمامك خريطة صماء لمصر أكتب مدلول الأرقام : -

١ – البحر المتوسط

٢ – أحد الممرات البحرية قناة السويس

٣ – ميناء الإسكندرية

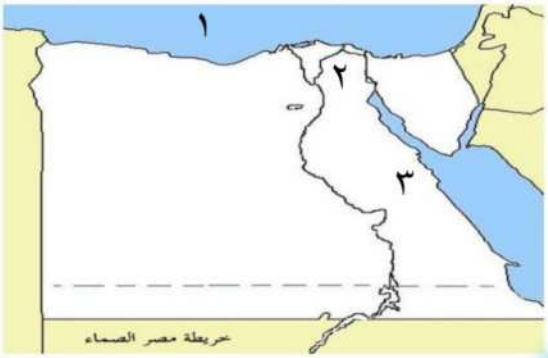

س٨ : أمامك خريطة صماء لمصر أكتب مدلول الأرقام : -

١ – البحر المتوسط

٢ – يشير إلي قناة السويس

٣ – يشير إلي ميناء دمياط . (×) .

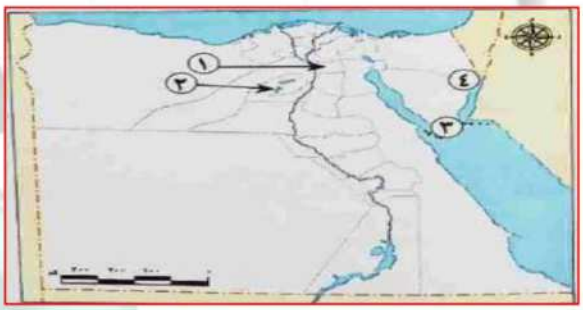

س٩ : أمامك خريطة صماء لمصر أكتب مدلول الأرقام : -

١ – يشير إلي محافظة بها محمية تضم مجموعة من الأشجار المتحجرة القاهرة

٢ – يشير إلي إحدي مناطق التراث الطبيعي في الفيوم محمية وادي الريان

٣ – يشير إلي محمية رأس محمد والتي تقع بإحدي محافظات الحدود هي جنوب سيناء

٤ – يشير إلي مدينة يوجد بها قلعة صلاح الدين الأيوبي وهي مدينة طابا

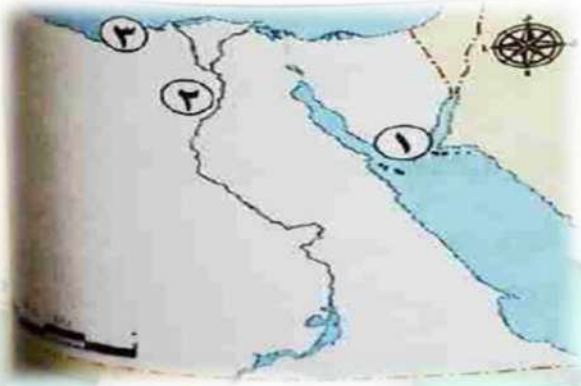

س١٠ : أمامك خريطة صماء لمصر أكتب مدلول الأرقام : -

١ – يشير إلي محافظة بها موقع مسجل علي قائمة التراث العالمي وهي محافظة جنوب سيناء

٢ – يشير لمحمية تضم هياكل الحيتان وحفريات لأسماك أخري وهي محمية وادي الحيتان

٣ – يشير إلي منطقة أثرية معرضة لتأكل التربة والمباني وهي منطقة أبو مينا

❖ تابعونا مع أكثر من 50 ألف عبر جروبنا علي الفيس بوك ⇦ مستر أحمد المراكبي بروفيسور الجغرافيا جميع المراحل

❖ المراجعة متاحة مجانا للجميع ومتاح للسادة المدرسين التعاقد عليها بالبيانات الخاصة بهم للتواصل واتس 01016058940

(الحمد لله الذي هدانا لهذا وماكنا لنهتدي لولا ان هدانا الله)

" اهداء هذا العمل الي روح جدي نسالكم الفاتحة والدعاء

مع اطيب الامنيات بالنجاح والتوفيق عام دراسي سعيد

اسال الله العظيم رب العرش العظيم ان يعم علينا الخير وان يرزقنا ويهدينا الي كل خير لما يحب ويرضي "

١-أكمل العبارات الآتية بكلمات مناسبة

١- تتسبب هجرة سكان الريف للمدن في ظهور.....

٢- الزواج المبكر وكثرة الإنجاب من مشكلات سكان.....

٣- يحتفل سكان.....بعيد حصاد التمور والزيتون

٤- فن أدرجته منظمة اليونسكو على قائمة التراث العالمي.....

٥- تقل البطالة في..... وتزداد في.....

٦- اخترع المصريون القدماء الكتابة.....

٧- الجهة المسئولة عن سن القوانين في مصر هي.....

٨- الاشراف على تنفيذ الخطة العامة من مهام.....

٩- يساعد.....المحافظ في إدارة شئون المحافظة.

١٠- يمكنك رؤية الأشجار المتحجرة على شكل قطع صخرية في محمية.....

١١- من معالم التراث الطبيعي في الفيوم .....و.....

١٢- ترجع منطقة أبو مينا بالإسكندرية لفترة الحكم.....

١٣- عاصمة عريقة تعد أحد أهم وأكبر المدن التراثية في العالم مدينة .....

١٤- تعتبر مكتبة الإسكندرية من أماكن السياحة.....

١٥- الحفاظ على البيئة ومواردها من أهداف السياحة.....

١٦- تساهم السياحة بنحو.....٪من الدخل القومي.

١٧- الحفاظ على الأماكن الأثرية مسئولية كل من .....و.....

١٨- المنطقة التي تسعى الدولة لتحويلها لمتحف مفتوح.....

١٩- أشهر المراكب في مصر القديمة كانت ترجع للملك.....

٢٠- نجح ..... في اختراع أول طائرة.

٢١- دخلت العربات الحربية لمصر بعد غزو ..... لها.

٢٢- اشتركت مصر في مؤتمر النقل المستدام الذي عقد في مدينة..... عاصمة الصين.

٢٣- تعتبر مصر أول دولة أفريقية وعربية أقامت.....

٢٤- يعد النقل..... أرخص وسائل النقل.

٢٥- العلامات التي توضح معالم الطريق للسائق العلامات.....

٢٦- إذا أردت عبور طريق فعليك استخدام انفاق العبور أو.....

٢٧- إذا رأيت تلك العلامات( ) فهذا يدل على وجود.....

٢٨- تشيرالعلامة التالية إلى إحدى العلامات المرورية وهي من العلامات ....

٢٩- العلامات التي تحذر السائق من مخاطر محتملة تسمى.....

٢-اختر الإجابة الصحيحة فيما يلى:-

١- **يتم إجراء حصر شامل للسكان في مصر كل عشر سنوات عن طريق.....**

(وزارة الصحة – الجهاز المركزي للتعبئة والاحصاء – الجهاز المركزي للمحاسبات – الرقابة الإدارية)

٢- **عندما تريد الدولة جمع معلومات عن سكانها لتلبية احتياجاتهم في المستقبل فعليها القيام ب**

(تعداد سكاني – حصر للوفيات – عد السيارات – حصر المنازل)

٣- **تعتبر حرفة..... الحرفة الأساسية لسكان البدو.**

(الزراعة – الصناعة – التجارة - الرعي)

٤- **سكان .....هم الذين يعملون بالصناعة والتجارة والخدمات.**

(الحضر – الريف -الصحراء الشرقية – الصحراء الغربية)

٥- **يشتهر سكان محافظة..... بإنشاء السيرة الهلالية.**

(مطروح – شمال سيناء – قنا – الوادي الجديد)

٦- **احتفل المصريون القدماء بأعياد ما زلنا نحتفل بها حتى الآن مثل.....**

(عيد الأضحى – عيد الفطر – عيد شم النسيم – عيد الأم)

٧- **يعتبر التراث النوبي في محافظة أسوان امتداداً للحضارة.....**

(الرومانية – المصرية القديمة – اليونانية - الإسلامية)

٨- **تتسبب مشكلات البطالة والفقر والأمية في ارتفاع معدل.....**

(الرفاهية – عمر الفرد – الادخار - الجريمة)

٩- **ثاني أعلى محافظات مصر من حيث الأمية محافظة.....**

(البحر الاحمر – المنيا - القاهرة – بني سويف)

١٠- **تعتبر..... أكثر المشكلات الاجتماعية المنتشرة في مصر.**

(البطالة – الأمية - التلوث – الزواج المبكر)

١١- **عدم قدرة جدتك على القراءة والكتابة تعرف بالأمية.....**

(التكنولوجية – الهجائية - المعلوماتية – البصرية)

١٢- **بنى المصريون القدماء أول جامعة في التاريخ وهي جامعة .....**

(طيبة – بوتو – نخب – أون)

١٣- **يتولى رئيس الجمهورية الرئاسة عن طريق.....**

(التعيين – الانتخاب - التوريث – التحكيم –

١٤- **يمثل جزءاً من السلطة التشريعية في مصر.....**

(مجلس النواب – مجلس الوزراء – المجلس المحلي – مجلس الدولة)

١٥- **يقوم باستجواب الوزراء في حالة وجود مشكلة تخص وزاراتهم .....**

(رئيس الحكومة – رئيس الدولة – المجلس المحلي – مجلس النواب)

١٦- الجهة المسئولة عن سن قوانين لحماية الأطفال ومنع استغلالهم.....

(السلطة القضائية – السلطة التشريعية – السلطة التنفيذية – السلطة المحلية)

١٧- يشترك مع رئيس الجمهورية في وضع الخطة العامة للدولة.....

(السلطة التشريعية – السلطة القضائية – المجلس المحلي – الحكومة)

١٨- إذا أردت زيارة أحد مواقع التراث الطبيعي في القاهرة فإنك ستتجه لزيارة.....

(برج القاهرة – الغابة المتحجرة – قلعة صلاح الدين – محمية وادي الريان)

١٩- إذا أردت زيارة أحد. مناطق التراث الثقافي في طابا فإنك ستتجه لزيارة.....

(محمية رأس محمد – الأهرامات – قلعة قايتباي – قلعة صلاح الدين)

٢٠- منظمة دولية خصصت يوماً عالمياً للتوعية بحماية التراث الوطني هي منظمة.....

(الفاو – اليونسكو – اليونيسيف - الصحة العالمية)

٢١- عندما تريد أن تشاهد هياكل الحيتان التي عاشت في مصر منذ ٤٠ مليون سنة فإنك ستتوجه إلى محافظة.....

(الفيوم – أسوان – الجيزة - القاهرة)

٢٢- يمكنك زيارة دير سانت كاترين في محافظة .....

(جنوب سيناء – شمال سيناء – البحر الأحمر – الإسكندرية)

٢٣- من المواقع التراثية المسجلة على خريطة التراث العالمي لليونسكو في مصر.....

(وادي الحيتان – السد العالي – برج القاهرة – الحاجز المرجاني)

٢٤- يعتبر النشاط.....المصدر الأول للعملات الأجنبية في مصر.

(الزراعي – الصناعي – السياحي – التجاري)

٢٥- عندما تريد الاستمتاع والاستجمام فإنك ستتجه لزيارة.....

(مدن البحر الأحمر – دار الأوبرا – مكتبة الإسكندرية – مهرجان الإسماعيلية)

٢٦- إذا أراد جدك القيام برحلة للسياحة العلاجية فستنصحه بالتوجه إلى.....

(واحة سيوة – المتحف المصري – خان الخليلي – مكتبة الإسكندرية)

٢٧- حضور مؤتمر قمة المناخ cop27 يعد سياحة.....

(ترفيهية – علاجية - ثقافية – مؤتمرات ومعارض)

٢٨- زيارتك لمعبد الدير البحري تعتبر سياحة.....

(رياضية – علاجية - ثقافية – ترفيهية)

٢٩- عند زيارتك للمناطق الأثرية يجب عليك.....

(الكتابة على الآثار – التصوير بضوء قوي – عدم اللعب بالكرة – لمس القطع الأثرية)

٣٠- أحد المواقع التي تقوم الدولة بتطويرها في مدينة القاهرة التاريخية.....

(سور مجرى العيون – معبد أبو سمبل – دير سانت كاترين – محمية وادي الحيتان)

٣١- تسعى الدولة لجعل منطقة..... متحفاً مفتوحاً

(القاهرة التاريخية – السيدة زينب – حي الأسمرات – القاهرة التاريخية)

٣٢- أحد الشوارع التي شملها مشروع تطوير القاهرة التاريخية شارع.....

(المعز – صلاح الدين – جامعة الدول – الخليفة المأمون)

٣٣- تعتبر مصر أولى دول إفريقيا والشرق الأوسط استخداماً ل.....

(القطارات – الطائرات - السفن – السيارات)

٣٤- وسيلة نقل أدخلها الخديوي توفيق وكانت تعمل بالبخار هي.....

(الطائرات – القطارات - مترو الأنفاق – السيارات)

٣٥- أرسل الملك سنفرة رحلة تجارية لبلاد .....

(فينيقيا – بونت – اليونان - العراق)

٣٦- كانت مصر ثاني دول العالم في إنشاء السكك الحديدية بعد.....

(الولايات المتحدة – فرنسا - المملكة المتحدة – روسيا)

٣٧- تم مد اول خط سكة حديد في مصر بين .....و.....

(القاهرة والإسكندرية – القاهرة والسويس – السويس والجيزة – المنيا والقاهرة)

٣٨- من وسائل النقل المائي التي استخدمها المصريون القدماء.....

(الغواصات – القوارب – البواخر - ناقلات البترول)

٣٩- أرسلت حتشبسوت رحلاتها التجارية إلى بلاد بونت باستخدام.....

(السفن – الطائرات - القطارات – السيارات)

٤٠- للحفاظ على البيئة تنصح والدك باستخدام..... لتسيير سيارته.

(البترول – البترين - الطاقة الشمسية – الفحم)

٤١- إذا أردت تصدير مصادر الطاقة عبر موانى البحر المتوسط فعليه التوجه لميناء.....

(دمياط – الغردقة - سفاجا – السويس)

٤٢- تنصح والدك بنقل شحنات الأيمن بواسطة النقل المائي لانه.....

(أسرع وسائل النقل – اغلى وسائل النقل – أرخص وسائل النقل – الأكثر انتشاراً)

٤٣- تطوير. طريق القاهرة العين السخنة دليل على اهتمام الدولة بطرق النقل.....

(النهري – البري – الجوي – البحري)

٤٤- يساعد تطوير الموانئ البحرية على تنشيط.....

(الزراعة – التجارة - استخراج المعادن – التهرب الجمركي)

٤٥- يربط مترو الانفاق بين مدن القاهرة الكبرى وهي القاهرة و.....و.....

(الجيزة وشبرا الخيمة – الجيزة والمعادى – المعادي البحيرة – شبرا الخيمة وبنها)

٤٦- عند عبورك للطريق يجب عليك الالتزام بقواعد عبور المشاة ومنها.....

(ترك مقاعد لكبار السن – السير وسط الطريق – استخدام آلة التنبيه – استخدام كباري المشاة)

٤٧- وضعت الدولة كاميرات على الطرق وملصقات إلكترونية على السيارات بهدف.....

(مراقبة الحوادث – حصر أماكن الكثافات المرورية – حصر أماكن الكثافات السكانية – تنظيم عبور المشاة)

٤٨- العلامة المرورية التي تدل على ضرورة عدم استخدام آلة التنبيه.....

(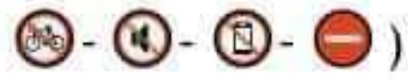)

٤٩- تنقسم العلامات المرورية إلى ..... اقسام.

(أربعة – خمسة – ستة – سبعة)

٥٠- عند استخدامك لوسائل النقل العام عليك الإلتزام بالأداب العامة مثل.....

(الإكثار من استخدام آلة التنبيه – إخراج زراعي من النافذة – الهدعبور من مناطق عبور المشاة – عدم الكتابة على وسائل النقل)

٣- ضع كلمة صواب أمام العبارة الصحيحة وكلمة خطأ أمام العبارة الخاطئة

١. يتوزع السكان على كل محافظات مصر بالتساوي (.)

٢. يعاني معظم سكان الريف من انخفاض مستوى المعيشة (.)

٣. يعيش معظم السكان العاملين بالزراعة في الريف (.)

٤. يشكل سكان الحضر أكثر من نصف سكان مصر (.)

٥. القاهرة أعلى المحافظات سكاناً بينما جنوب سيناء اقلها (.)

٦. أنشأت منظمة اليونسكو متحف النوبة في جنوب سيناء ( )

٧. يشتهر سكان سيناء بسباقات الهجن (.)

٨. استخدم الجيش المصري اللغة المصرية القديمة كشفرة في حرب أكتوبر (.)

٩. تتشابه اللهجات في كل البيئات المصرية (.)

١٠. فن التحطيب من الفنون التراثية التي تشتهر بها محافظتي (.)

١١. يساعد الاهتمام بالتراث الثقافي على زيادة أعداد السائحين بمصر (.)

١٢. إذا كنت من سكان محافظة المنيا فأنت تسكن في أعلى محافظات مصر أمية (.)

١٣. عدم معرفة القراءة والكتابة تسمى أمية معلوماتية (.)

١٤. تعتبر الأمية مشكلة اقتصادية تواجه المجتمع المصري (.)

١٥. تزداد نسبة الأمية بين الإناث عن الذكور (.)

١٦. تقلل الأمية من فرص العمل المتاحة للمواطنين (.)

١٧. يقتصر تمثيل الشعب المصري في المجالس النيابية على الشباب (.)

١٨. يمكن لمجلس النواب توجيه استجواب لأحد أعضاء الحكومة (.)

١٩. تساعد الحكومة رئيس الجمهورية في إدارة شئون البلاد (.)

٢٠. تعد الحكومة جزءًا من السلطة التنفيذية (.)

٢١. تخضع السلطة التنفيذية للرقابة من السلطة التشريعية (.)

٢٢. كان الوزير على رأس نظام الحكم في مصر القديمة (.)

٢٣. يختار رئيس الجمهورية نصف أعضاء مجلس الشعب (.)

٢٤. يساعد وجود نواب يمثلون الشباب والمرأة على تقدم المجتمع (.)

٢٥. يمثل رئيس الجمهورية السلطة القضائية في مصر (.)

٢٦. يقابل منصب رئيس الوزراء حالياً منصب الوزير قديماً (.)

٢٧. يشارك رئيس الوزراء في الإشراف على تنفيذ الخطة العامة للدولة (.)

٢٨. يمثل أعضاء مجلس النواب جميع فئات المجتمع المصري (.)

٢٩. قامت الدولة بتطوير مسار العائلة المقدسة بحي المطرية (.)

٣٠. تصدر الدولة القوانين لمعاقبة تجار الآثار ( )

٣١. إذا أردت حضور عرض فني عالمي فيمكنك زيارة معرض القاهرة الدولي للكتاب ( )

٣٢. حماية الشعاب المرجانية في مصر من مظاهر دعم السياحة المستدامة (.)

٣٣. زيارة السائحين لمعبد الأقصر تعد زيارة لمنطقة تراث طبيعي (.)

٣٤. تساعد قائمة التراث العالمي على معرفة المواقع التراثية الثقافية والطبيعية ( )

٣٥. تختار اليونسكو بعض الأماكن الفريدة لتكون ضمن قائمة التراث العالمي ( )

٣٦. تعتبر مدينة القاهرة التاريخية من أبرز المدن التراثية على مستوى العالم ( )

٣٧. شخص بحاجة للاستجمام والراحة والعلاج تنصحه بزيارة واحة سيوة ( )

٣٨. كلما تطورت أساليب التسويق السياحي ووسائل المواصلات زادت الأنشطة السياحية ( )

٣٩. حضور إحدى الحفلات في دار الأوبرا يعتبر سياحة ترفيهية ( )

٤٠. يعتبر معبد أبو سمبل من مواقع التراث الطبيعي ( )

٤١. يعد سور مجرى العيون من مناطق التراث الطبيعي ( )

٤٢. توجد الأشجار المتحجرة في محمية الصحراء البيضاء وهي محمية تراث طبيعي ( )

٤٣. تعد الكنائس والأديرة والمساجد تراثاً طبيعياً ( )

٤٤. الإنجازات البشرية قد تساعد على إدراج بعض المواقع على قائمة التراث العالمي ( )

٤٥. ساهمت اليونسكو في إنقاذ معبد أبو سمبل من الغرق ( )

٤٦. يقع معبد إيزيس على جزيرة فيلة ( )

٤٧. يقع دير سانت كاترين في محافظة شمال سيناء ( )

٤٨. تعتبر محافظة الجيزة عاصمة سياسية وثقافية عريقة ( )

٤٩. يرجع تاريخ منطقة « أبو مينا » بالإسكندرية إلى الحضارة المصرية القديمة (.)

٥٠. تعتبر مدينة طيبة من المواقع التراثية المسجلة على خريطة التراث العالمي ( )

٥١. تضم منطقة وادي الحيتان عظام وحفريات وأسماك عاشت منذ ملايين السنين ( )

٥٢. لو أردت الاستمتاع بشكل هياكل الحيتان فإنك ستزور محافظة البحر الأحمر ( )

٥٣. تختار اليونسكو مواقع التراث العالمي طبقاً لمعايير محددة ( )

٥٤. يمكنك رؤية الثعالب والغزلان والصقور في وادي الحيتان ( )

٥٥. ظهرت على أرض مصر حضارات عديدة ( )

٥٦. تتميز شرم الشيخ بالمناظر الطبيعية الخلابة ( )

٥٧. عند زيارة الأهرامات بالجيزة وشارع المعز فأنت تقوم بسياحة دينية ( )

٥٨. عند زيارتك لدار الأوبرا فأنت تقوم بسياحة علاجية ( )

٥٩. كلما اتسع النشاط السياحي في الدولة ازدادت نسبة البطالة ( )

٦٠. تعتبر عيون موسى من مناطق السياحة العلاجية ( )

٦١. عند زيارتك لشرم الشيخ على ساحل البحر الأحمر فأنت تقوم بسياحة علاجية( )

٦٢. ترفض الدولة تنمية وسائل المواصلات التي تساعد على نقل السائحين ( )

٦٣. التعامل غير الآمن مع المخلفات بالمنشآت السياحية يضر بالسياحة المستدامة ( )

٦٤. تسعى الدولة لتطوير السياحة لأنها المصدر الأول للدخل القومي ( )

٦٥. التوجه لعيون موسى تعتبر سياحة دينية ( )

٦٦. تعتبر سياحة السفاري سياحة أحد مظاهر السياحة الترفيهية ( )

٦٧. وجود العيون الكبريتية والرمال الساخنة ساعد على ازدهار السياحة العلاجية ( )

٦٨. يضم مشروع تطوير مدينة القاهرة ترميم مسجد القائد إبراهيم ( )

٦٩. يمكنني كتابة اسمي على جدران معبد الكرنك لتخليد ذكرى زيارتي ( )

٧٠. يهدف تطوير منطقة الأهرامات لتحويلها لمتحف مفتوح ( )

٧١. من السلوكيات الصحيحة التقاط الصور وأنا ملاصق للقطع الأثرية ( )

٧٢. يعد مركب خوفو اقدم أثر مصنوع من الخشب في التاريخ الإنساني (.)

٧٣. صمم خوفو تمثال أبو الهول في محافظة الجيزة (.)

٧٤. كان عهد حتشبسوت مستقراً ومزدهراً (.)

٧٥. تم نقل مركب الملك خوفو إلى المتحف القومي للحضارة (.)

٧٦. تساعد علامات المرور الضوئية على شكل إنسان في تنظيم عبور المشاة (.)

٧٧. توضح علامات المرور الأرضية مسار تحرك السيارات (.)

٧٨. يمكنك عبور الطريق عندما تكون إشارة المرور الدائرية خضراء (.)

٧٩. يمكن استخدام النقل الجوي في حالة كانت البضائع سريعة التلف (.)

٨٠. تعد مصر أولى الدول عربياً وأوروبياً في إنشاء مترو الانفاق (.)

٨١. يتحقق النقل المستدام باستخدام وسائل النقل صديقة البيئة (.)

٨٢. ترتب على إنشاء الكباري والمحاور زيادة زمن رحلة الوصول بين الأماكن (.)

٨٣. من وسائل النقل النظيفة الدراجات البخارية (.)

٨٤. تعتبر السفن أول وسيلة نقل مائي عرفها المصري القديم (.)

٨٥. أول طائرة في التاريخ صنعها الأخوين رايت (.)

٤-بم تفسر/اذكر السبب

١. أهمية الساعة السكانية.

٢. ظهور العشوائيات في المدن

٣. أهمية التعداد السكاني لمصر.

٤. زيادة أعداد السائحين في واحة سيوة في شهر أكتوبر من كل عام.

٥. إنشاء متحف النوبة بمحافظة أسوان.

٦. إنشاء الدولة متحف السيرة الهلالية.

٧. قدوم طلاب العلم إلى مصر في عصر المصريين القدماء.

٨. انتشار الأمية في مصر.

٩. أهمية الكتابة عند المصريين القدماء.

١٠. للمشكلات الاجتماعية مخاطر متعددة تؤثر على المجتمع المصري.

١١. أهمية مجلس النواب.

١٢. أهمية منصب رئيس الجمهورية.

١٣. كان لرؤساء الإدارات قديماً دوراً مهماً في الدولة.

١٤. أهمية السلطة القضائية في الدولة.

١٥. تعيين الملك قديماً للوزير.

١٦. تؤثر الأمية على الفرد والمجتمع تأثيراً سلبياً.

١٧. ضرورة محو الأمية التكنولوجية.

١٨. أهمية منصب المحافظ.

١٩.اعتبار اليونسكو يوم ٨ سبتمبر يوماً عالمياً لمحو الأمية.

٢٠.أهمية وجود مجلس نواب مصري.

٢١.زيادة متوسط عدد أفراد الأسرة في الريف عن الحضر.

٢٢.أهمية الجهاز المركزي للتعبئة العامة والإحصاء.

٢٣. تعد محافظة جنوب سيناء أقل محافظات مصر سكاناً.

٢٤.انخفاض نسبة الأمية بين سكان الحضر.

٢٥. تعد القاهرة أعلى المحافظات سكاناً أهمية التراث الثقافي المصري.

٢٦.تسمية عيد الحصاد في واحة سيوة بعيد السياحة.

٢٧. تنوع التراث الثقافي المصري.

٢٨.منع التقاط الصور بالقرب من القطع الأثرية.

٢٩. إصدار الدولة القوانين الخاصة بالآثار.

٣٠.أهمية السياحة لمصر

٣١.ضرورة زيارتك لمحافظة جنوب سيناء

٣٢.تشييد صلاح الدين الأيوبي سور مجرى العيون قديماً.

٣٣.أهمية قائمة التراث العالمي.

٣٤.تعتبر محمية الغابة المتحجرة منطقة تراث طبيعي.

٣٥.حفاظ سكان الفيوم على محمية وادي الريان.

٣٦.تتعرض منطقة أبو مينا للخطر.

٣٧.إدراج منطقة وادي الحيتان على قائمة التراث العالمي.

٣٨. تعرض معبد أبو سمبل الكبير للغرق.

٣٩. تعد مدينة القاهرة التاريخية من أهم وأكبر المدن التراثية في العالم.

٤٠. أهمية دير سانت كاترين والمنطقة المحيطة به في سيناء

٤١. قدوم السياح لزيارة بلدنا.

٤٢. زيارة السائحين لأماكن العيون الكبريتية والرمال الساخنة.

٤٣. اهتمام الدولة بتطوير المنشآت السياحية.

٤٤. اهتمام الدولة بتطوير منطقة الأهرامات.

٤٥. اهتمام الدولة بالمناطق الأثرية.

٤٦. يجب عدم استخدام ضوء الكاميرا (الفلاش) أثناء التقاط صور الآثار.

٤٧. اهتمام منظمة اليونسكو بالتراث العالمي

٤٨. أهمية محمية رأس محمد.

٤٩. بناء صلاح الدين قلعته في طابا.

٥٠. أهمية السكك الحديدية.

٥١. أهمية وسائل النقل في حياة الشعوب.

٥٢. أهمية الدواب عند المصريين القدماء.

٥٣. اهتمام مصر بإنشاء الكباري والطرق.

٥٤. يعد النقل المائي من أهم وسائل النقل.

٥٥. تهتم مصر بتطوير الموانئ البحرية.

٥٦. إصدار الدولة قانون المرور.

٥٧.ضرورة الالتزام بقواعد وآداب المرور.

٥٨.إرسال الملكة حتشبسوت رحلات تجارية خارج مصر.

٥٩.وضع كاميرات مراقبة على الطرق .

٦٠.أهمية النقل الجوي.

٥-دلل على صحة العبارات التالية

١. تقوم الدولة بجهد كبير لتطوير الريف المصري.

٢. تتعدد مهام الحكومة في مصر حالياً.

٣. يتشابه منصب الملك في مصر القديمة مع رئيس الجمهورية حالياً.

٤. اهتمام اليونسكو بالمناطق التراثية حول العالم.

٥. جهود اليونسكو بهدف إنقاذ بعض المناطق الأثرية المصرية.

٦. تقوم الحكومة المصرية بجهود مختلفة لتنمية السياحة.

٧. تبذل الدولة جهوداً بهدف الحفاظ على المواقع الأثرية والأماكن السياحية.

٨. لمترو الانفاق أهمية كبيرة.

٩. تنوع وسائل النقل في مصر

١٠. للنقل المائي والجوي العديد من العيوب .

١١. تهتم الدولة بتنظيم حركة المرور وتقليل حوادث الطرق.

٦-صوب ما تحته خط:-

١. تم تحديد عدد الأفراد المؤهلين للجيش لأول مرة في عهد الملك رمسيس الثاني
٢. تؤثر وعورة السطح على توزيع السكان في محافظة دمياط
٣. تعد محافظة بورسعيد محافظة ريفية
٤. يشتهر أهل سيناء بإقامة سباقات الدراجات
٥. واحدة من أشهر الآلات الموسيقية في منطقة القناة العود
٦. ينتشر بين سكان الصعيد فن الأوبرا
٧. الحكومة المصرية هي جزء من السلطة التشريعية
٨. تم إنشاء متحف السيرة الهلالية بمحافظة الأقصر
٩. اللغة التي استخدمت كشفرة أثناء حرب أكتوبر ١٩٧٣م هي الأمازيغية
١٠. تقليل عدد أفراد الأسرة يطلق عليه التعداد السكاني
١١. يعتبر الجهاز المركزي للمحاسبات هو المسئول عن التعداد السكاني.
١٢. يمثل مجلسا الشيوخ والنواب السلطة التنفيذية
١٣. السلطة المستقلة التي تمثلها المحاكم هي السلطة التشريعية
١٤. المجلس المسئول عن مساعدة المحافظ لإدارة شئون المحافظة هو مجلس النواب .
١٥. توجد السلاحف البحرية في محمية الغابة المتحجرة
١٦. تقع محمية الغابة المتحجرة في شرق حي المنتزه
١٧. شيد صلاح الدين قلعته بجنوب سيناء على جزيرة شدوان
١٨. تستطيع الاستمتاع بالشلالات والمناظر الطبيعية عندما تزور محافظة الوادي الجديد
١٩. يقع دير الأنبا بشوي في جنوب سيناء.
٢٠. اختيرت مدينة الإسكندرية ضمن قائمة التراث العالمي بصفتها عاصمة سياسية عريقة.
٢١. تم إنقاذ معبدي الأقصر والكرنك بعد بناء السد العالي.

٢٢. عدم الكتابة على الآثار من مسئوليات الدولة

٢٣. تحرص الدولة على تطوير مناطق عديدة في القاهرة منها مسجد سيدي أحمد البدوي

٢٤. عملية التنقيب والبحث عن الآثار هي مسئولية تجار الآثار .

٢٥. أول سيارة دخلت مصر كانت تعمل بطاقة الشمس .

٢٦. عرف المصريون العربات الحربية مع غزو الرومان

٢٧. إحدى أهم مؤسسات النقل الجوي في مصر هيئة السكك الحديدية

٢٨. تم اختراع الماكينات بعد الثورة العرابية

٢٩. دخلت أول سيارة إلى مصر في عهد الملك فاروق

٣٠. تحتل مصر المركز الثاني عالمياً في إنشاء السكك الحديدية بعد سويسرا

٣١. تم نقل مركب الملك خوفو إلى متحف اللوفر

٣٢. تعد البواخر وناقلات النفط من وسائل النقل البري.

٧-أجب عن الأسئلة التالية :

1 - استبعد المكان الذي لا ينتمى للمجموعة مع ذكر السبب :-(ا)_ (الغابة المتحجرة – وادي الحيتان – برج القاهرة – محمية نبق) (ب) _(معبد الأقصر – أهرامات الجيزة – محمية الصحراء البيضاء – قلعة صلاح الدين

2 - إذا كنت من سكان الفيوم :- فما دورك نحو محمية وادي الريان للمحافظة عليها.

3 - اذكر اهم الحضارات التي ظهرت على أرض مصر.

4 - اكتب مقترحاً لتنمية السياحة في محافظتك.

5 - تكلم عن أحد جهود الدولة لدعم التنمية السياحية في مصر.

6 - تكلم عن دورك كمواطن للحفاظ على الآثار.

7 - ماذا تقول فى الموقف التالي:-١- (أثناء مشاركتك في رحلة مدرسية لمعبد الأقصر شاهدت زميلك يحاول كتابة اسمه على أحد القطع الأثرية). ٢-(شخص يلقى بقايا الطعام فى أرض المتحف)

8 - صنف المناطق التالية إلى تراث طبيعى وتراث ثقافى:- (محمية وادي الحيتان – معبد الأقصر – مسجد عمرو بن العاص – محمية سالوجا وغزال – تمثال أبو الهول)

9 - ماذا يحدث إذا :- ارتفعت درجات الحرارة وزاد منسوب المياه في المناطق الأثرية بمصر.

٨-ما النتائج المترتبة على ؟

1 - دعم اليونسكو لمناطق التراث العالمي

2 - بناء السد العالي شمال النوبة.

3 - تعدد أنواع السياحة في مصر.

4 - استضافة مصر الكثير من المؤتمرات.

5 - قيام الدولة بتطوير مدينة القاهرة.

6 - . تمثيل المرأة والشباب في مجلس النواب.

7 - الزواج المبكر بين سكان الريف.

8 - تنوع أنماط السكان داخل مصر.

9 - اهتمام الدولة بالتراث الثقافي السيد

10 - انتشار الأمية .

11 - اختراع المصريون القدماء للكتابة الهيروغليفية .

12 - . هجرة السكان من الريف إلى الحضر.

13 - قيام الدولة بعد سكانها كل عدة سنوات

14 - اختراع الماكينات بعد الثورة الصناعية.

15 - استخدام وسائل النقل المستدام.

٩- صل من العمود [أ] اسيناسبه من العمود [ب]

(أ)	(ب)
1 - نستخدمه عند نقل البضائع سريعة التلف.	• فرعون
2 - ينشدها سكان الصعيد على الربابة	• النقل الجوي
3 - أرخص وسائل النقل.	• البمبوطية
4 - قلعة صلاح الدين فوق جزيرة.	• السيرة الهلالية
5 - برقصها سكان مدن القناة.	• النقل المائي

(٢).

(أ).	(ب)
1 - دخلت في حكمه السيارات لمصر.	• مصر للطيران
2 - يقابله منصب المحافظ حالياً.	.• رأس محمد
3 - منطقة تراث طبيعي.	• العجلات الحربية
4 - عرفها المصريين عن الهكسوس.	• حاكم الإقليم
5 - إحدى مؤسسات بنك مصر	• الخديوي توفيق

(٣)

(أ).	(ب)
1 - أرسل رحلات لبلاد فينيقيا.	• عباس بن فرناس
2 - تشير إلى اتجاه السير الاجباري	• العلامات التحذيرية
3 - قام بأول محاولة طيران	• الملك سنفرو
4 - تحذر من المخاطر المحتملة على الطر	• اليونسكو

١٠ اكتب ما تشير اليه كل عبارة من العبارات الآتية :-

١. اجمالي الدخل الذي تحققه الدولة من الأنشطة الاقتصادية (.)

٢. عدم قدرة الفرد على تشغيل الأجهزة التكنولوجية (.)

٣. الأفكار والمشروعات التي تسعى الدولة لتحقيقها (.)

٤. تحديد الأموال اللازمة لتنفيذ الخطة العامة. (.)

٥. تمثل السلطة القضائية. (.)

٦. خطر تتعرض له منطقة أو مينا. (.)

٧. دير يقع عند سفح جبل سيناء. (.)

٨. يجب عدم استخدامه عند تصوير الآثار. (.)

٩. منطقة تهدف الدولة لتحويلها لمتحف مفتوح. (.)

١٠. ثورة نتج عنها اختراع الماكينات. (.)

١١. أول وسيلة نقل مائي صنعها المصري القديم. (.)

١٢. أول دوله في العالم تنشئ السكك الحديدية. (.)

١٣. مشروع يهدف لربط العين السخنة بمدينة العلمين الجديدة مروراً بالعاصمة الإدارية

(.)

١٤. علامات دائرية لتنظيم المرور أو على شكل إنسان لتنظيم عبور المشاة

(.)

١٥. تولى عرش مصر بعد الملك سنفرو وصاحب الهرم الأكبر (.)

١١-أجب عما يلى:-

1 - ما رأيك في اتجاه بعض الأسر لكثرة الإنجاب اعتقاداً منهم أن كثرة الأبناء سند للأسرة.

2 - حدد أهم أهداف المشروع القومي لتنمية الريف (٢٠١٤- ٢٠٣٠).

3 - وضح أهمية التراث في دعم الاقتصاد الوطني.

4 - اذكر أحد جهود الدولة التي تهدف إلى الترويج للتراث المصري.

5 - اذكر أهمية الكتابة الهيروغليفية قديماً وحديثاً.

6 - وضح كيف تؤثر الأمية على اقتصاد بلدنا.

7 - في رأيك (اي المشكلات التالية أشد خطراً على المجتمع ؟ ولماذا؟ (الأمية □ الفقر □البطالة)

8 - في رأيك ما أهمية وجود حكومة داخل الدولة.

9 - ماذا كان سيحدث لو كان التراث الثقافي في مصر متشابهاً.

10 -حدد إلى أي نمط ينتمي سكان محافظتك.

11 -لو كنت من سكان جنوب سيناء مادورك تجاه محمية رأس محمد.

12 -ماذا يحدث لو ارتفعت درجات الحرارة وزاد منسوب المياه في المناطق الأثرية.

13 -ما العلاقة بين السياحة والدخل القومي .

14 -ماذا تقول في المواقف التالية

- شخص يلقي بقايا الطعام في المتحف المصري.
- شخص يساعد رجل كبير السن في عبور الطريق.
- اطفال يقذفون سائق القطار بالحجارة.
- طفل يعبر الطريق وإشارة المرور حمراء.

15 -ما رأيك في مشروع المونوريل المعلق.

١٢- الخرائط والصور:- أمامك خرائط صماء لمصر وضح مدلول الأرقام عليها:-

(أ)

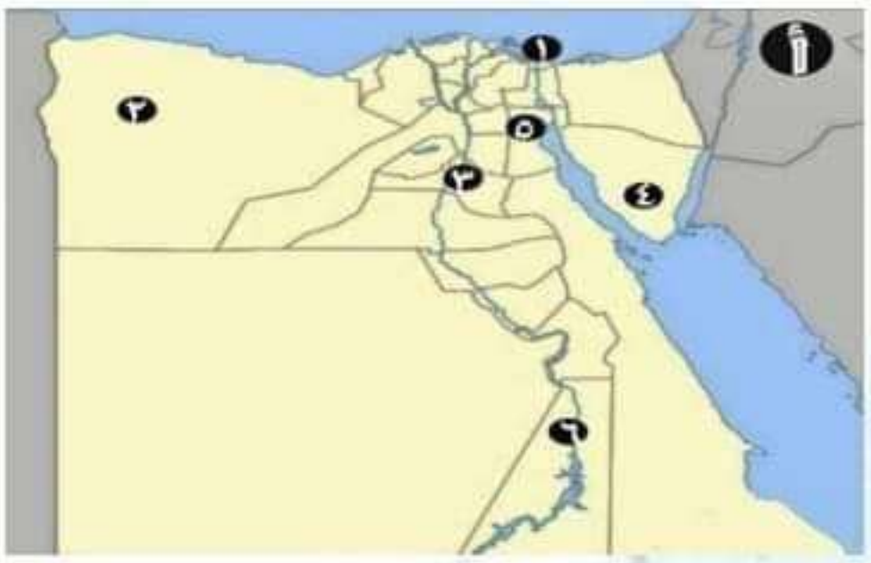

1 - محافظة حضرية.....
2 - محافظة صحراوية.....
3 - ثاني محافظة من حيث نسبة الأمية.....
4 - أحد أهم الأديرة في مصر.....
5 - محافظة تشتهر برقصة البمبوطية.....
6 - محافظة بها متحف النوبة.....

(ب)

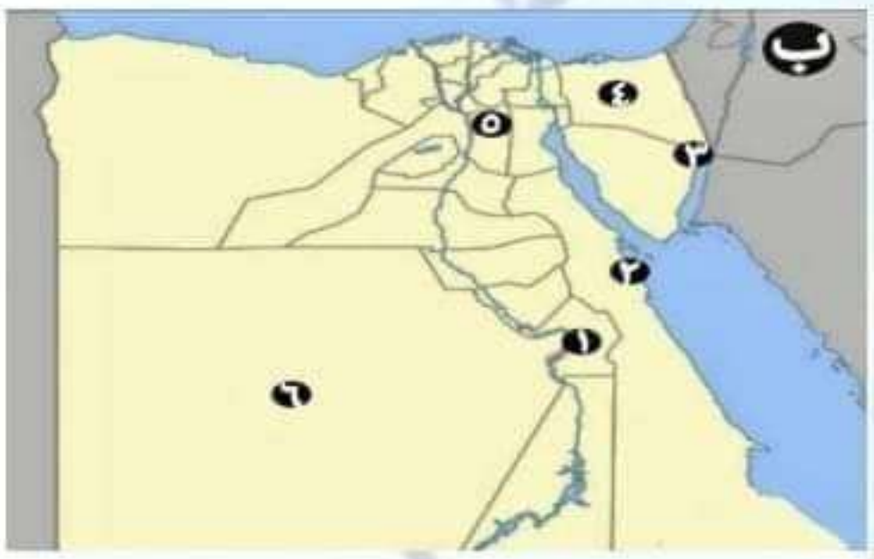

1 - محافظة بها متحف السيرة الهلالية.....
2 - مدينة تشتهر بالسياحة الترفيهية.....
3 - مدينة على خليج العقبة.....
4 - محافظة مشهورة بسباقات الهجن.....
5 - محافظة بها محمية الغابة المتحجرة.....
6 - أحد أنماط السكان في مصر.....

(ج)

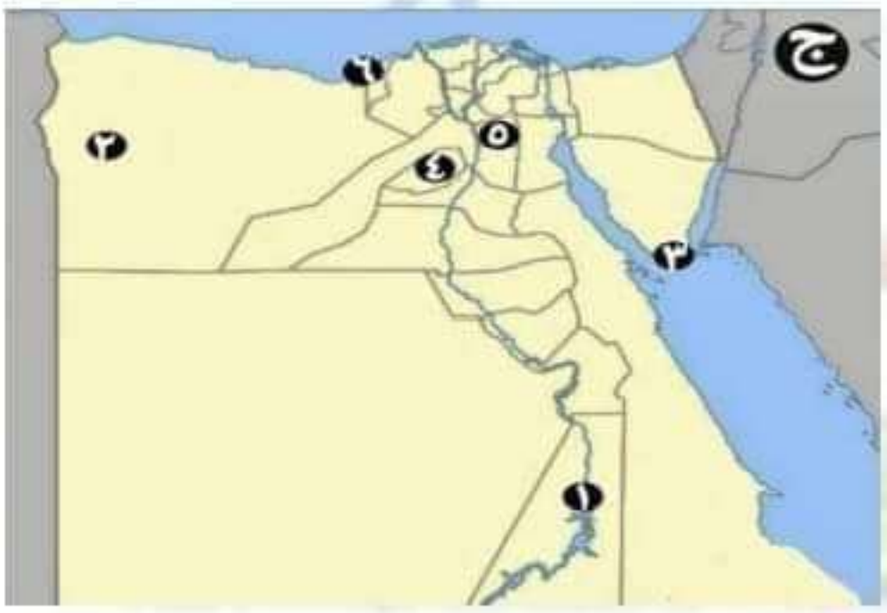

1 - معابد أنقذها اليونسكو من الغرق.....
2 - واحة تشتهر بعيد التمور والزيتون.....
3 - محمية تراث طبيعي.....
4 - محافظة بها هياكل حيتان وأسماك.....
5 - اكبر المحافظات سكاناً.....
6 - مدينة تشتهر بالسياحة الترفيهية .....

(د)

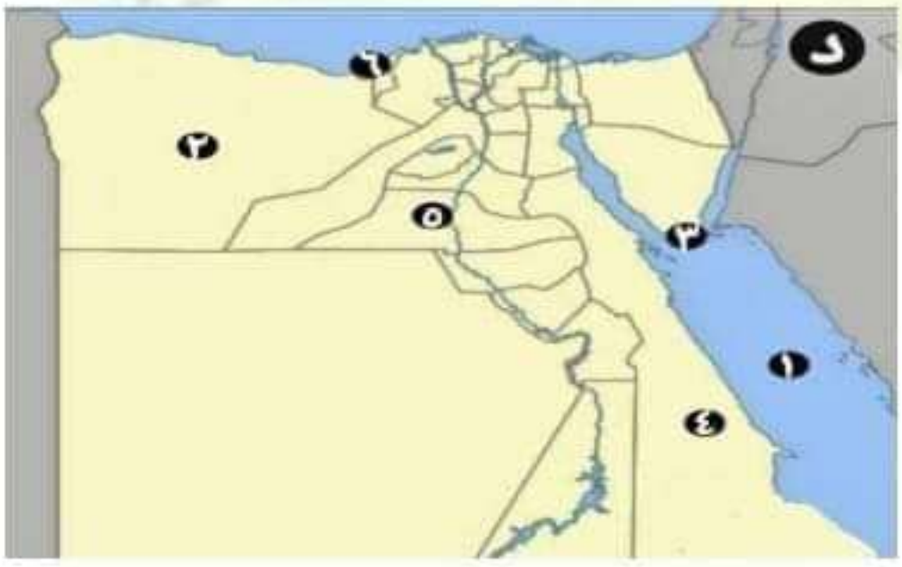

1 - مسطح مائي.....
2 - محافظة صحراوية.....
3 - مدينة يطلق عليها مدينة السلام.....
4 - محافظة تنخفض بها نسبة الأمية.....
5 - أعلى محافظات مصر من حيث نسبة الأمية.....
6 - مدينة بها مكتبة تحتوي على كتب نادرة.....

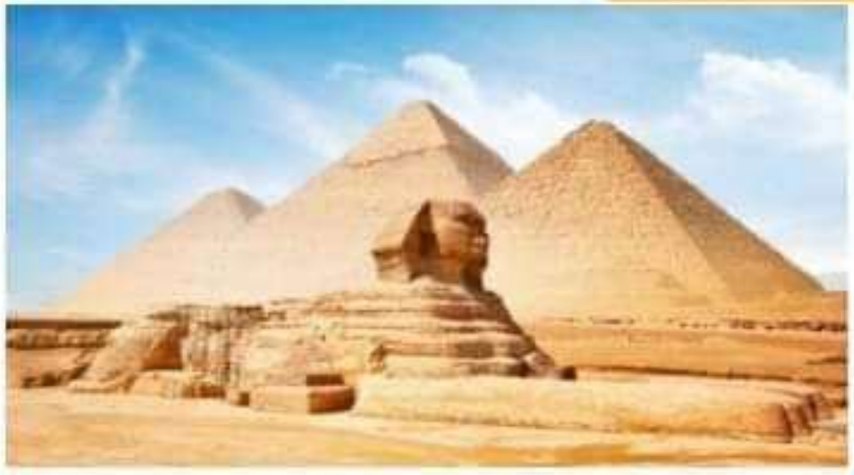

(هـ) أمامك صورة توضح أهرامات الجيزة

1 - زيارتك لهذا الأثر يعتبر سياحة.....

2 - تسعى الدولة لجعلها.....

3 - الهدف من هذا المشروع.....

(و)

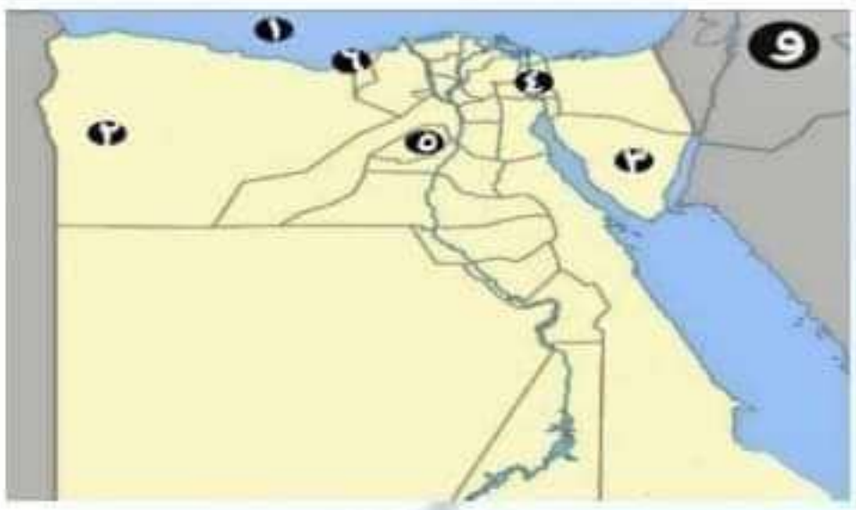

1 - مسطح مائي.....

2 - واحة تشتهر باللغة.....

3 - محافظة تتميز بسطحها الجبلي.....

4 - أهم ممر ملاحي.....

5 - محافظة بها محمية وادي الريان.....

6 - محافظة حضرية.....

(ل)

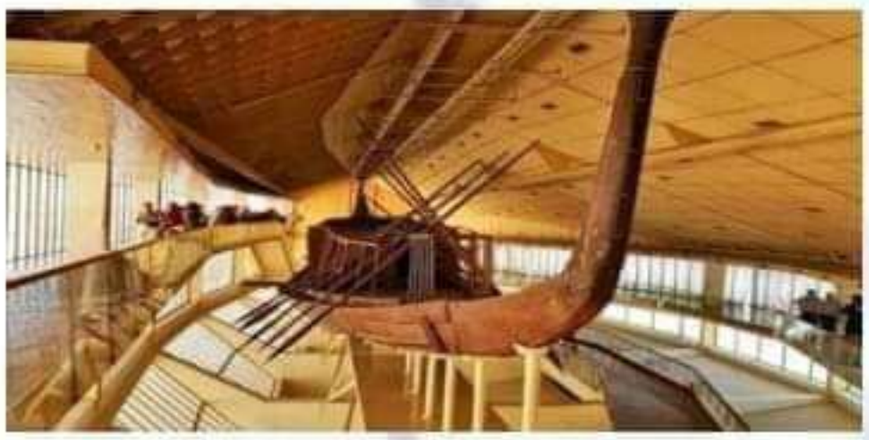

أمامك صورة لمركب الشمس

1 - صاحب هذا المركب هو .....

2 - تم نقل هذا المركب إلى.....

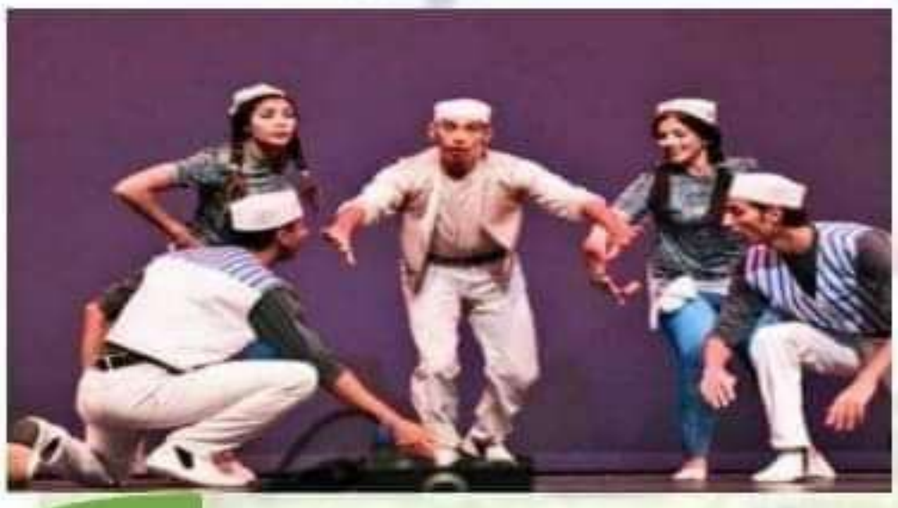

(م) أمامك صورة لرقصة مشهورة وهي رقصة.....
وتشتهر بها محافظة.....و.....و.....
التي تسمى مدن .....ويرقصون هذه الرقصة على أنغام آلة.....

انتهت الأسئلة

اللهم اجعل هذا العمل خالصاً لوجهك الكريم

برجاء الدعوة لصاحب العمل

أ/ أماني السيد حامد حسونة

باحثة ماجستير في التاريخ الإسلامي

١- أكمل العبارات الآتية بكلمات مناسبة

١- تتسبب هجرة سكان الريف للمدن في ظهور العشوائيات

٢- الزواج المبكر وكثرة الإنجاب من مشكلات سكان الريف

٣- يحتفل سكان واحة سيوة بعيد حصاد التمور والزيتون

٤- فن أدرجته منظمة اليونسكو على قائمة التراث العالمي فن التحطيب

٥- تقل البطالة في الحضر وتزداد في الريف

٦- اخترع المصريون القدماء الكتابة الهيروغليفية

٧- الجهة المسئولة عن سن القوانين في مصر هي مجلس النوب

٨- الاشراف على تنفيذ الخطة العامة من مهام الحكومة

٩- يساعد المجلس المحلي المحافظ في إدارة شئون المحافظة.

١٠- يمكنك رؤية الأشجار المتحجرة على شكل قطع صخرية في محمية الغابة المتحجرة

١١- من معالم التراث الطبيعي في الفيوم وادي الحيتان و وادي الريان

١٢- ترجع منطقة أبو مينا بالإسكندرية لفترة الحكم الروماني

١٣- عاصمة عريقة تعد أحد أهم وأكبر المدن التراثية في العالم مدينة القاهرة

١٤- تعتبر مكتبة الإسكندرية من أماكن السياحة الثقافية

١٥- الحفاظ على البيئة ومواردها من أهداف السياحة المستدامة

١٦- تساهم السياحة بنحو ١٢ ٪من الدخل القومي.

١٧- الحفاظ على الأماكن الأثرية مسئولية كل من الفرد و الدولة

١٨- المنطقة التي تسعى الدولة لتحويلها لمتحف مفتوح أهرامات الجيزة

١٩- أشهر المراكب في مصر القديمة كانت ترجع للملك خوفو

٢٠- نجح الإخوان رايت في اختراع أول طائرة.

٢١- دخلت العربات الحربية لمصر بعد غزو الهكسوس لها.

٢٢- اشتركت مصر في مؤتمر النقل المستدام في مدينة بكين عاصمة الصين

٢٣- تعتبر مصر أول دولة أفريقية وعربية أقامت مترو الأنفاق

٢٤- يعد النقل المائي أرخص وسائل النقل.

٢٥- العلامات التي توضح معالم الطريق للسائق العلامات العلامات الأرضية.

٢٦- إذا أردت عبور طريق فعليك استخدام انفاق العبور أو كباري المشاة

٢٧- إذا رأيت تلك ( ) فهذا يدل على وجود مطعم

٢٨- تشيرالعلامة التالية إلى إحدى العلامات المرورية وهي من العلامات الضوئية

٢٩- العلامات التي تحذر السائق من مخاطر محتملة تسمى العلامات التحذيرية

٢-اختر الاجابة الصحيحة فيما يلى:-

1 -يتم إجراء حصر شامل للسكان في مصر كل عشر سنوات عن طريق.....

(وزارة الصحة – الجهاز المركزي للتعبئة والاحصاء – الجهاز المركزي للمحاسبات – الرقابة الإدارية)

2 -عندما تريد الدولة جمع معلومات عن سكانها لتلبية احتياجاتهم في المستقبل فعليها القيام ب

(تعداد سكاني – حصر للوفيات – عد السيارات – حصر المنازل)

3 -تعتبر حرفة..... الحرفة الأساسية لسكان البدو.

(الزراعة – الصناعة – التجارة - الرعي)

4 -سكان .....هم الذين يعملون بالصناعة والتجارة والخدمات.

(الحضر – الريف -الصحراء الشرقية – الصحراء الغربية)

5 -يشتهر سكان محافظة..... بإنشاد السيرة الهلالية.

(مطروح – شمال سيناء – قنا – الوادي الجديد)

6 -احتفل المصريون القدماء بأعياد ما زلنا نحتفل بها حتى الآن مثل.....

(عيد الأضحى – عيد الفطر – عيد شم النسيم – عيد الأم)

7 -يعتبر التراث النوبي في محافظة أسوان امتداداً للحضارة.....

(الرومانية – المصرية القديمة – اليونانية - الإسلامية)

8 -تتسبب مشكلات البطالة والفقر والأمية في ارتفاع معدل.....

(الرفاهية – عمر الفرد – الادخار - الجريمة)

9 -ثاني أعلى محافظات مصر من حيث الأمية محافظة.....

(البحر الاحمر – المنيا - القاهرة – بني سويف)

10 - تعتبر..... أكثر المشكلات الاجتماعية المنتشرة في مصر.

(البطالة – الأمية - التلوث – الزواج المبكر)

11 - عدم قدرة جدتك على القراءة والكتابة تعرف بالأمية.....

(التكنولوجية – الهجائية - المعلوماتية – البصرية)

12 - بنى المصريون القدماء أول جامعة في التاريخ وهي جامعة .....

(طيبة – بوتو – نخب – أون)

13 - يتولى رئيس الجمهورية الرئاسة عن طريق.....

(التعيين – الانتخاب - التوريث – التحكيم –

14 - يمثل جزءاً من السلطة التشريعية في مصر.....

(مجلس النواب – مجلس الوزراء – المجلس المحلي – مجلس الدولة)

15 - يقوم باستجواب الوزراء في حالة وجود مشكلة تخص وزاراتهم .....

(رئيس الحكومة – رئيس الدولة – المجلس المحلي – مجلس النواب)

16 - الجهة المسئولة عن سن قوانين لحماية الأطفال ومنع استغلالهم.....

(السلطة القضائية – السلطة التشريعية – السلطة التنفيذية – السلطة المحلية)

17 - يشترك مع رئيس الجمهورية في وضع الخطة العامة للدولة.....

(السلطة التشريعية – السلطة القضائية – المجلس المحلي – الحكومة)

18 - إذا أردت زيارة أحد مواقع التراث الطبيعي في القاهرة فإنك ستتجه لزيارة.....

(برج القاهرة – الغابة المتحجرة – قلعة صلاح الدين – محمية وادي الريان)

19 - إذا أردت زيارة أحد. مناطق التراث الثقافي في طابا فإنك ستتجه لزيارة.....

(محمية رأس محمد – الأهرامات – قلعة قايتباي – قلعة صلاح الدين)

20 - منظمة دولية خصصت يوماً عالمياً للتوعية بحماية التراث الوطني هي منظمة.....

(الفاو – اليونسكو – اليونيسيف - الصحة العالمية)

21 - عندما تريد أن تشاهد هياكل الحيتان التي عاشت في مصر منذ ٤٠ مليون سنة فإنك ستتوجه إلى محافظة.....

(الفيوم – أسوان – الجيزة - القاهرة)

22 - يمكنك زيارة دير سانت كاترين في محافظة .....

(جنوب سيناء – شمال سيناء – البحر الأحمر – الإسكندرية)

23 - من المواقع التراثية المسجلة على خريطة التراث العالمي لليونسكو في مصر.....

(وادي الحيتان – السد العالي – برج القاهرة – الحاجز المرجاني)

24 - يعتبر النشاط.....المصدر الأول للعملات الأجنبية في مصر.

(الزراعي – الصناعي – السياحي – التجاري)

25 - عندما تريد الاستمتاع والاستجمام فإنك ستتجه لزيارة.....

(مدن البحر الأحمر – دار الأوبرا – مكتبة الإسكندرية – مهرجان الإسماعيلية)

26 - إذا أراد جدك القيام برحلة للسياحة العلاجية فستنصحه بالتوجه إلى.....

(واحة سيوة – المتحف المصري – خان الخليلي – مكتبة الإسكندرية)

27 - حضور مؤتمر قمة المناخ cop27 يعد سياحة.....

(ترفيهية – علاجية - ثقافية – مؤتمرات ومعارض)

28 - زيارتك لمعبد الدير البحري تعتبر سياحة.....

(رياضية – علاجية - ثقافية – ترفيهية)

29 - عند زيارتك للمناطق الأثرية يجب عليك.....

(الكتابة على الآثار – التصوير بضوء قوي – عدم اللعب بالكرة – لمس القطع الأثرية)

30 - أحد المواقع التي تقوم الدولة بتطويرها في مدينة القاهرة التاريخية.....

(سور مجرى العيون – معبد أبو سمبل – دير سانت كاترين – محمية وادي الحيتان)

31 - تسعى الدولة لجعل منطقة..... متحفاً مفتوحاً

(القاهرة التاريخية – السيدة زينب – حي الأسمرات – أهرامات الجيزة)

32 - أحد الشوارع التي شملها مشروع تطوير القاهرة التاريخية شارع .....

(المعز – صلاح الدين – جامعة الدول – الخليفة المأمون)

33 - تعتبر مصر أولى دول إفريقيا والشرق الأوسط استخداماً ل.....

(القطارات – الطائرات - السفن – السيارات)

34 - وسيلة نقل أدخلها الخديوي توفيق وكانت تعمل بالبخار هي.....

(الطائرات – القطارات - مترو الأنفاق – السيارات)

35 - أرسل الملك سنفرو رحلة تجارية لبلاد .....

(فينيقيا – بونت – اليونان - العراق)

36 - كانت مصر ثاني دول العالم في إنشاء السكك الحديدية بعد.....

(الولايات المتحدة – فرنسا - المملكة المتحدة – روسيا)

37 - تم مد أول خط سكة حديد في مصر بين .....و.....

(القاهرة والإسكندرية – القاهرة والسويس – السويس والجيزة – المنيا والقاهرة)

38 - من وسائل النقل المائي التي استخدمها المصريون القدماء.....

(الغواصات – القوارب – البواخر - ناقلات البترول)

39 - أرسلت حتشبسوت رحلاتها التجارية إلى بلاد بونت باستخدام.....

(السفن – الطائرات - القطارات – السيارات)

40 - للحفاظ على البيئة تنصح والدك باستخدام..... لتسيير سيارته.

(البترول – البنزين - الطاقة الشمسية – الفحم)

41 - إذا أردت تصدير مصادر الطاقة عبر موانى البحر المتوسط فعليك التوجه لميناء.....

(دمياط – الغردقة - سفاجا – السويس)

42 - تنصح والدك بنقل شحنات الأسمنت بواسطة النقل المائي لأنه.....

(أسرع وسائل النقل – اغلى وسائل النقل – أرخص وسائل النقل – الأكثر انتشاراً)

43 - تطوير طريق القاهرة العين السخنة دليل على اهتمام الدولة بطرق النقل.....

(النهري – البري – الجوي – البحري)

44 - يساعد تطوير الموانئ البحرية على تنشيط.....

(الزراعة – التجارة - استخراج المعادن – التهرب الجمركي)

45 - يربط مترو الانفاق بين مدن القاهرة الكبرى وهي القاهرة و.....و.....

(الجيزة وشبرا الخيمة – الجيزة والمعادى – المعادي البحيرة – شبرا الخيمة وبنها)

46 - عند عبورك للطريق يجب عليك الالتزام بقواعد عبور المشاة ومنها.....

(ترك مقاعد لكبار السن – السير وسط الطريق – استخدام آلة التنبيه – استخدام كباري المشاة)

47 - وضعت الدولة كاميرات على الطرق وملصقات إلكترونية على السيارات بهدف.....

(مراقبة الحوادث – حصر أماكن الكثافات المرورية – حصر أماكن الكثافات السكانية – تنظيم عبور المشاة)

48 - العلامة المرورية التي تدل على ضرورة عدم استخدام آلة التنبيه.....

(- - -)

49 - تنقسم العلامات المرورية إلى ..... اقسام.

(أربعة – خمسة – ستة – سبعة)

50 - عند استخدامك لوسائل النقل العام عليك الإلتزام بالأداب العامة مثل.....

(الإكثار من استخدام آلة التنبيه – إخراج زراعي من النافذة – العبور من مناطق عبور المشاة – عدم الكتابة على وسائل النقل)

٢- ضع كلمة صواب أمام العبارة الصحيحة وكلمة خطأ أمام العبارة الخاطئة

1 - يتوزع السكان على كل محافظات مصر بالتساوي ✗

2 - يعاني معظم سكان الريف من انخفاض مستوى المعيشة ✓

3 - يعيش معظم السكان العاملين بالزراعة في الريف ✓

4 - يشكل سكان الحضر أكثر من نصف سكان مصر ✗

5 - القاهرة أعلى المحافظات سكاناً بينما جنوب سيناء اقلها ✓

6 - أنشأت منظمة اليونسكو متحف النوبة في جنوب سيناء ✗

7 - يشتهر سكان سيناء بسباقات الهجن ✓

8 - استخدم الجيش المصري اللغة المصرية القديمة كشفرة في حرب أكتوبر ✗

9 - تتشابه اللهجات في كل البيئات المصرية ✗

10 - فن التحطيب من الفنون التراثية التي تشتهر بها محافظتي (الإجابة على حسب محافظتك)

11 - يساعد الاهتمام بالتراث الثقافي على زيادة أعداد السائحين بمصر ✓

12 - إذا كنت من سكان محافظة المنيا فأنت تسكن في أعلى محافظات مصر أمية ✓

13 - عدم معرفة القراءة والكتابة تسمى أمية معلوماتية ✗

14 - تعتبر الأمية مشكلة اقتصادية تواجه المجتمع المصري ✗

15 - تزداد نسبة الأمية بين الإناث عن الذكور ✓

16 - تقلل الأمية من فرص العمل المتاحة للمواطنين ✓

17 - يقتصر تمثيل الشعب المصري في المجالس النيابية على الشباب ✗

18 - يمكن لمجلس النواب توجيه استجواب لأحد أعضاء الحكومة ✓

19 - تساعد الحكومة رئيس الجمهورية في إدارة شئون البلاد ✓

20 - تعد الحكومة جزءًا من السلطة التنفيذية ✓

21 - تخضع السلطة التنفيذية للرقابة من السلطة التشريعية ✓

22 - كان الوزير على رأس نظام الحكم في مصر القديمة ✗

23 - يختار رئيس الجمهورية نصف أعضاء مجلس الشعب ✗

24 - يساعد وجود نواب يمثلون الشباب والمرأة على تقدم المجتمع ✓

25 - يمثل رئيس الجمهورية السلطة القضائية في مصر ✗

26 - يقابل منصب رئيس الوزراء حالياً منصب الوزير قديماً ✓

27 - يشارك رئيس الوزراء في الإشراف على تنفيذ الخطة العامة للدولة ✓

28 - يمثل أعضاء مجلس النواب جميع فئات المجتمع المصري ✓

29 - قامت الدولة بتطوير مسار العائلة المقدسة بجي المطرية ✓

30 - تصدر الدولة القوانين لمعاقبة تجار الآثار ✓

31 - إذا أردت حضور عرض فني عالمي فيمكنك زيارة معرض القاهرة الدولي للكتاب ✗

32 - حماية الشعاب المرجانية في مصر من مظاهر دعم السياحة المستدامة ✓

33 - زيارة السائحين لمعبد الأقصر تعد زيارة لمنطقة تراث طبيعي ✗

34 - تساعد قائمة التراث العالمي على معرفة المواقع التراثية الثقافية والطبيعية ✓

35 - تختار اليونسكو بعض الأماكن الفريدة لتكون ضمن قائمة التراث العالمي ✓

36 - تعتبر مدينة القاهرة التاريخية من أبرز المدن التراثية على مستوى العالم ✓

37 - شخص بحاجة للاستجمام والراحة والعلاج تنصحه بزيارة واحة سيوة ✓

38 - كلما تطورت أساليب التسويق السياحي ووسائل المواصلات زادت الأنشطة السياحية ✓

39 - حضور إحدى الحفلات في دار الأوبرا يعتبر سياحة ترفيهية (✗

40 - يعتبر معبد أبو سمبل من مواقع التراث الطبيعي ✗

41 - يعد سور مجرى العيون من مناطق التراث الطبيعي ✗

42 - توجد الأشجار المتحجرة في محمية الصحراء البيضاء وهي محمية تراث طبيعي ✗

43 - تعد الكنائس والأديرة والمساجد تراثاً طبيعياً ✗

44 - الإنجازات البشرية قد تساعد على إدراج بعض المواقع على قائمة التراث العالمي ✓

إعـــداد
أماني السيد حسونة

45 - ساهمت اليونسكو في إنقاذ معبد أبو سمبل من الغرق ✅

46 - يقع معبد إيزيس على جزيرة فيلة ✅

47 - يقع دير سانت كاترين في محافظة شمال سيناء ❌

48 - تعتبر محافظة الجيزة عاصمة سياسية وثقافية عريقة ❌

49 - يرجع تاريخ منطقة « أبو مينا » بالإسكندرية إلى الحضارة المصرية القديمة ❌

50 - تعتبر مدينة طيبة من المواقع التراثية المسجلة على خريطة التراث العالمي ❌

51 - تضم منطقة وادي الحيتان عظام وحفريات وأسماك عاشت منذ ملايين السنين ✅

52 - لو أردت الاستمتاع بشكل هياكل الحيتان فإنك ستزور محافظة البحر الأحمر ❌

53 - تختار اليونسكو مواقع التراث العالمي طبقاً لمعايير محددة ✅

54 - يمكنك رؤية الثعالب والغزلان والصقور في وادي الحيتان ✅

55 - ظهرت على أرض مصر حضارات عديدة ✅

56 - تتميز شرم الشيخ بالمناظر الطبيعية الخلابة ✅

57 - عند زيارة الأهرامات بالجيزة وشارع المعز فأنت تقوم بسياحة دينية ❌

58 - عند زيارتك لدار الأوبرا فأنت تقوم بسياحة علاجية ❌

59 - كلما اتسع النشاط السياحي في الدولة ازدادت نسبة البطالة ✅

60 - تعتبر عيون موسى من مناطق السياحة العلاجية ✅

61 - عند زيارتك لشرم الشيخ على ساحل البحر الأحمر فأنت تقوم بسياحة علاجية ❌

62 - ترفض الدولة تنمية وسائل المواصلات التي تساعد على نقل السائحين ❌

63 - التعامل غير الآمن مع المخلفات بالمنشآت السياحية يضر بالسياحة المستدامة ✅

64 - تسعى الدولة لتطوير السياحة لأنها المصدر الأول للدخل القومي ✅

65 - التوجه لعيون موسى تعتبر سياحة دينية ❌

66 - تعتبر سياحة السفاري سياحة أحد مظاهر السياحة الترفيهية ✅

67 - وجود العيون الكبريتية والرمال الساخنة ساعد على ازدهار السياحة العلاجية ✅

68 - يضم مشروع تطوير مدينة القاهرة ترميم مسجد القائد إبراهيم ❌

69 - يمكنني كتابة اسمي على جدران معبد الكرنك لتخليد ذكرى زيارتي ❌

70 - يهدف تطوير منطقة الأهرامات لتحويلها لمتحف مفتوح ✅

71 - من السلوكيات الصحيحة التقاط الصور وأنا ملاصق للقطع الأثرية ❌

72 - يعد مركب خوفو اقدم أثر مصنوع من الخشب في التاريخ الإنساني ✅

73 - صمم خوفو تمثال أبو الهول في محافظة الجيزة ✅

74 - كان عهد حتشبسوت مستقراً ومزدهراً ✅

75 - تم نقل مركب الملك خوفو إلى المتحف القومي للحضارة ✅

76 - تساعد علامات المرور الضوئية على شكل إنسان في تنظيم عبور المشاة ✅

77 - توضح علامات المرور الأرضية مسار تحرك السيارات ✅

78 - يمكنك عبور الطريق عندما تكون إشارة المرور الدائرية خضراء ❌

79 - يمكن استخدام النقل الجوي في حالة كانت البضائع سريعة التلف ✅

80 - تعد مصر أولى الدول عربياً وأوروبياً في إنشاء مترو الانفاق ❌

81 - يتحقق النقل المستدام باستخدام وسائل النقل صديقة البيئة ✅

82 - ترتب على إنشاء الكباري والمحاور زيادة زمن رحلة الوصول بين الأماكن ❌

83 - من وسائل النقل النظيفة الدراجات البخارية ❌

84 - تعتبر السفن أول وسيلة نقل مائي عرفها المصري القديم ❌

85 - أول طائرة في التاريخ صنعها الأخوين رايت ✅

٤-بم تفسر/اذكر السبب

١. أهمية الساعة السكانية. تظهر عليها أعداد السكان.

٢. ظهور العشوائيات في المدن . بسبب هجرة السكان من الريف إلى المدن

٣. أهمية التعداد السكاني لمصر. يساعد في تحديد احتياجات السكان في الحاضر والمستقبل.

٤. زيادة أعداد السائحين في واحة سيوة في شهر أكتوبر من كل عام. للاحتفال بعيد حصاد التمور والزيتون (عيد السياحة)

٥. إنشاء متحف النوبة بمحافظة أسوان. بهدف عرض التاريخ والحضارة النوبية.

٦. إنشاء الدولة متحف السيرة الهلالية. بهدف الحفاظ على تراث السيرة الهلالية.

٧. قدوم طلاب العلم إلى مصر في عصر المصريين القدماء. بهدف الدراسة في جامعة أون أول وأقدم جامعة في التاريخ.

٨. انتشار الأمية في مصر. بسبب الزيادة السكانية وعدم التحاق جميع الأطفال بالمدارس وتسرب بعض التلاميذ من المدارس

٩. أهمية الكتابة عند المصريين القدماء. لأن المصريون القدماء استخدموها في تسجيل احداثهم وأخبارهم مما ساعدنا على معرفة الحضارة المصرية القديمة

١٠.أهمية مجلس النواب. يقوم لسن القوانين والتشريعات داخل الدولة

١١.أهمية منصب رئيس الجمهورية. لأنه يمثل مصر محلياً ودولياً ويعمل على حفظ أمن الوطن ورعاية مصالح الشعب

١٢.كان لرؤساء الإدارات قديماً دوراً مهماً في الدولة. حيث كانوا يقومون بمعاونة الوزير.

١٣.أهمية السلطة القضائية في الدولة. لأنها المسئولة عن إصدار الأحكام وفقاً للقانون لكي يسود العدل .

١٤.تعيين الملك قديماً للوزير. لكي يساعده على إدارة شئون البلاد

١٥.تؤثر الأمية على الفرد والمجتمع تأثيراً سلبياً. لأنها تؤدي إلى انتشار الجهل والخرافات ، التقليل من فرص الحصول على عمل ، التأثير السلبي برامج التنمية

١٦.ضرورة محو الأمية التكنولوجية. لأنها تساعد على سهولة الوصول للمعلومات

١٧.أهمية منصب المحافظ. لأنه يقوم بحفظ الأمن والنظام داخل المحافظة ، يوفر فرص عمل لأبناء المحافظة

١٨.اعتبار اليونسكو يوم ٨ سبتمبر يوماً عالمياً لمحو الأمية. بهدف توعية الشعوب بضرورة محو الأمية.

١٩.أهمية وجود مجلس نواب مصري. لكي يقوم لسن القوانين والتشريعات

٢٠.زيادة متوسط عدد أفراد الأسرة في الريف عن الحضر. بسبب الزواج المبكر وكثرة الإنجاب

٢١.أهمية الجهاز المركزي للتعبئة العامة والإحصاء. لأنه هو المسئول عن القيام بعملية التعداد السكاني.

٢٢. تعد محافظة جنوب سيناء أقل محافظات مصر سكاناً. بسبب صعوبة مظاهر سطحها وندرة موارد المياه

٢٣.انخفاض نسبة الأمية بين سكان الحضر. بسبب ارتفاع مستوى المعيشة انتشار المدارس.

٢٤.تعد القاهرة أعلى المحافظات سكاناً . لأنها عاصمة البلاد

٢٥.أهمية التراث الثقافي المصري . لأنه يساعد على زيادة الدخل القومي والسياحة وتوفير فرص عمل.

٢٦.تسمية عيد الحصاد في واحة سيوة بعيد السياحة. لأنه يجذب العديد من السياح

٢٧.تنوع التراث الثقافي المصري. لأنه يضم الأماكن التاريخية والأثرية والفنون الشعبية والصناعات الحرفية والعادات والتقاليد الاجتماعية

٢٨.منع التقاط الصور بالقرب من القطع الأثرية. لتأثيره السلبي على القطع الأثرية.

٢٩.إصدار الدولة القوانين الخاصة بالآثار. بهدف الحفاظ على الآثار

٣٠.أهمية السياحة لمصر لأنها تساعد على زيادة الدخل القومي وتوفير فرص عمل للشباب وتوفير العملات الأجنبية

٣١.ضرورة زيارتك لمحافظة جنوب سيناء . لأنها تضم مناطق أثرية مثل دير سانت كاترين ومناطق للسياحة العلاجية مثل العيون الكبريتية

٣٢.تشييد صلاح الدين الأيوبي سور مجرى العيون قديماً. بهدف توصيل المياه من النيل إلى قلعته الموجودة في القاهرة.

٣٣.أهمية قائمة التراث العالمي. تساعد على زيادة معرفة المواطنين بالتراث وتعميق الشعور بالانتماء وتشجيع دول العالم على حماية مواقعها التراثية والأثرية.

٣٤.تعتبر محمية الغابة المتحجرة منطقة تراث طبيعي. لأنها من صنع الله وليس للإنسان دخل في وجودها

٣٥.حفاظ سكان الفيوم على محمية وادي الريان. لأنها مصدر دخل لسكان منخفض الفيوم

٣٦.تتعرض منطقة أبو مينا للخطر. حيث تتعرض تآكل التربة المباني

٣٧.إدراج منطقة وادي الحيتان على قائمة التراث العالمي. لأنها تضم عظام وبقايا حيتان وأسماك عاشت منذ ٤٠ مليون سنة.

٣٨.تعرض معبد أبو سمبل الكبير للغرق. بسبب بناء السد العالي

٣٩.تعد مدينة القاهرة التاريخية من أهم وأكبر المدن التراثية في العالم. وذلك لأنها تضم العديد من الآثار والمباني التاريخية

٤٠.أهمية دير سانت كاترين والمنطقة المحيطة به في سيناء لأنه أحد أقدم الأديرة في مصر حيث يجذب السياح لمحافظة جنوب سيناء

٤١.قدوم السياح لزيارة بلدنا. بسبب تعدد المناطق السياحية في مصر سواء كانت مناطق تراث ثقافي أو تراث طبيعي

٤٢.زيارة السائحين لأماكن العيون الكبريتية والرمال الساخنة. بهدف العلاج والاستجمام

٤٣.اهتمام الدولة بتطوير المنشآت السياحية. بهدف تنمية السياحة

٤٤.اهتمام الدولة بتطوير منطقة الأهرامات. بهدف استرجاع الصورة التاريخية للمنطقة وتعظيم قيمتها الأثرية

٤٥.اهتمام الدولة بالمناطق الأثرية. بسبب أهميتها التاريخية والتراثية وذلك بهدف تنمية السياحة

٤٦.اهتمام منظمة اليونسكو بالتراث العالمي بهدف دعم السياحة مما يساعد على زيادة الدخل القومي

٤٧.أهمية محمية رأس محمد. لأنها تتميز بوجود الشعاب المرجانية والأسماك الملونة والسلاحف البحرية المهددة بالانقراض

٤٨.بناء صلاح الدين قلعته في طابا. بهدف تأمين الطرق البرية والبحرية وتأمين خليج العقبة والبحر الأحمر من الاعداء

٤٩.أهمية السكك الحديدية. لأنها تربط بين محافظات الوجهين القبلي والبحري

٥٠.أهمية وسائل النقل في حياة الشعوب. توفير الوقت والجهد في نقل الأفراد والسلع من مكان لآخر وزيادة التبادل التجاري والتواصل الحضاري بين الدول .

٥١.أهمية الدواب عند المصريين القدماء. استخدمها المصريون في التنقل وحمل الاشياء

٥٢.اهتمام مصر بإنشاء الكباري والطرق. بهدف تخفيف الضغط المروري وتقليل الحوادث وتقليل المسافات.

٥٣.يعد النقل المائي من أهم وسائل النقل. حيث أنه ارخص وسائل النقل لذلك يستخدم في نقل البضائع كبيرة الحجم وثقيلة الوزن

٥٤.تهتم مصر بتطوير الموانئ البحرية. بهدف تقليل زمن انتظار السفن خارج الميناء وزيادة كمية البضائع المتداولة وزيادة مساحات التخزين داخل الميناء

٥٥.إصدار الدولة قانون المرور. بهدف تنظيم حركة

٥٦.ضرورة الالتزام بقواعد وآداب المرور. بهدف الحفاظ على أرواح الناس وتقليل الحوادث.

٥٧.إرسال الملكة حتشبسوت رحلات تجارية خارج مصر. بهدف جلب أخشاب الأبنوس والبخور والعاج والجلود والأحجار الكريمة

٥٨.وضع كاميرات مراقبة على الطرق . بهدف معرفة مدى الالتزام بقواعد المرور وحصر أماكن الكثافات المرورية

٥٩.أهمية النقل الجوي. حيث يستخدم في نقل البضائع سريعة ويستخدم في نقل الركاب

٥- دلل على صحة العبارات التالية

1 - تقوم الدولة بجهد كبير لتطوير الريف المصري. حيث أطلقت الدولة مبادرة حياة كريمة ومشروعات تنظيم الأسرة.

2 - تتعدد مهام الحكومة في مصر حالياً. حيث تشترك مع رئيس الجمهورية في وضع الخطة العامة للدولة وتقوم بإعداد الموازنة العامة للدولة .

3 - يتشابه منصب الملك في مصر القديمة مع رئيس الجمهورية حالياً. حيث كان الملك قديماً يدير شئون البلاد وأيضاً رئيس الجمهورية.

4 - اهتمام اليونسكو بالمناطق التراثية حول العالم. حيث تشجع دول العالم على تحديد مواقع التراث الطبيعي والثقافي فيها ثم تختار الأماكن الفريدة والمميزة ، كما تقدم المساعدات للدول للحفاظ على الأماكن التراثية المهددة بالخطر مثل ترميم مدينة صنعاء باليمن .

5 - جهود اليونسكو بهدف إنقاذ بعض المناطق الأثرية المصرية. حيث قامت اليونسكو بإنقاذ معبدا أبو سمبل ومعبد إيزيس بعد تعرضها للغرق بعد بناء السد العالي.

6 - تقوم الحكومة المصرية بجهود مختلفة لتنمية السياحة. حيث تقوم بترميم وصيانة المناطق الأثرية ، ودعم السياحة المستدامة ، إنشاء وتطوير المنشآت السياحية ، تطوير وسائل النقل.

7 - تبذل الدولة جهوداً بهدف الحفاظ على المواقع الأثرية والأماكن السياحية. حيث قامت بتطوير مدينة القاهرة التاريخية ، وتطوير منطقة الأهرامات وسور مجرى العيون.

8 - لمترو الانفاق أهمية كبيرة. حيث يربط بين ثلاث مدن مصرية هي القاهرة والجيزة وشبرا الخيمة

9 - تنوع وسائل النقل في مصر . حيث يوجد في مصر النقل البري مثل مترو الانفاق والنقل المائي مثل النقل النهري والبحري والنقل الجوي عن طريق المطارات

10 - للنقل المائي والجوي العديد من العيوب . عيوب النقل المائي أنه بطيء الحركة ، عيوب النقل الجوي ارتفاع تكلفته بالمقارنة بوسائل النقل الاخرى

11 - تهتم الدولة بتنظيم حركة المرور وتقليل حوادث الطرق. حيث قامت بوضع قوانين تنظم المرور وإنشاء المحاور والكباري.

٦- صوب ما تحته خط :-

1 - تم تحديد عدد الأفراد المؤهلين للجيش لأول مرة في عهد الملك رمسيس الثاني (أمنحتب الثالث)

2 - تؤثر وعورة السطح على توزيع السكان في محافظة دمياط (جنوب سيناء)

3 - تعد محافظة بورسعيد محافظة ريفية (محافظة حضرية)

4 - يشتهر أهل سيناء بإقامة سباقات الدراجات (سباقات الهجن)

5 - واحدة من أشهر الآلات الموسيقية في منطقة القناة العود (السمسمية)

6 - ينتشر بين سكان الصعيد فن الأوبرا (فن التحطيب)

7 - الحكومة المصرية هي جزء من السلطة التشريعية (التنفيذية)

8 - تم إنشاء متحف السيرة الهلالية بمحافظة الأقصر (قنا)

9 - اللغة التي استخدمت كشفرة أثناء حرب أكتوبر ١٩٧٣م هي الأمازيغية (النوبية)

10 - تقليل عدد أفراد الأسرة يطلق عليه التعداد السكاني (تنظيم الأسرة)

11 - يعتبر الجهاز المركزي للمحاسبات هو المسئول عن التعداد السكاني. (الجهاز المركزي للتعبئة العامة والإحصاء)

12 - يمثل مجلسا الشيوخ والنواب السلطة التنفيذية (السلطة التشريعية)

13 - السلطة المستقلة التي تمثلها المحاكم هي السلطة التشريعية (السلطة القضائية)

14 - المجلس المسئول عن مساعدة المحافظ لإدارة شئون المحافظة هو مجلس النواب. (المجلس المحلي)

15 - توجد السلاحف البحرية في محمية الغابة المتحجرة (رأس محمد)

16 - تقع محمية الغابة المتحجرة في حي المنتزه شرق القاهرة . (المعادي)

17 - شيد صلاح الدين قلعته بجنوب سيناء على جزيرة شدوان (فرعون)

18 - تستطيع الاستمتاع بالشلالات والمناظر الطبيعية عندما تزور محافظة الوادي الجديد (الفيوم)

19 - يقع دير الأنبا بيشوي في جنوب سيناء. (دير سانت كاترين)

20 - اختيرت مدينة الإسكندرية ضمن قائمة التراث العالمي بصفتها عاصمة سياسية عريقة. (القاهرة)

21 - تم إنقاذ معبدا الأقصر والكرنك بعد بناء السد العالي. (أبو سمبل وإيزيس)

22 - عدم الكتابة على الآثار من مسئوليات الدولة (الفرد)

23 - تحرص الدولة على تطوير مناطق عديدة في القاهرة منها مسجد سيدي أحمد البدوي (احمد بن طولون)

24 - عملية التنقيب والبحث عن الآثار هي مسئولية تجار الآثار . (الدولة)

25 - أول سيارة دخلت مصر كانت تعمل بطاقة الشمس . (طاقة البخار)

26 - عرف المصريون العربات الحربية مع غزو الرومان . (الهكسوس)

27 - إحدى أهم مؤسسات النقل الجوي في مصر هيئة السكك الحديدية . (مصر للطيران)

28 - تم اختراع الماكينات بعد الثورة العرابية) . الثورة الصناعية)

29 - تحتل مصر المركز الثاني عالمياً في إنشاء السكك الحديدية بعد سويسرا (المملكة المتحدة

30 - تم نقل مركب الملك خوفو إلى متحف اللوفر (المتحف القومي للحضارة)

31 - تعد البواخر وناقلات النفط من وسائل النقل البري . (النقل المائي)

٧-أجب عن الأسئلة التالية :

1 - استبعد المكان الذي لا ينتمي للمجموعة مع ذكر السبب :-(ا)_ (الغابة المتحجرة – وادي الحيتان – برج القاهرة – محمية نبق) لأن برج القاهرة منطقة تراث ثقافي (ب) _(معبد الأقصر – أهرامات الجيزة – محمية الصحراء البيضاء – قلعة صلاح الدين) لأن محمية الصحراء البيضاء منطقة تراث طبيعي

2 - إذا كنت من سكان الفيوم :- فما دورك نحو محمية وادي الريان للمحافظة عليها. عدم الصيد فيها ، وعدم تلويثها

3 - اكتب مقترحاً لتنمية السياحة في محافظتك. ترميم المناطق الأثرية ، تطوير وسائل النقل ، الاهتمام بالتسويق السياحي

4 - تكلم عن أحد جهود الدولة لدعم التنمية السياحية في مصر. إنشاء وتطوير المنشآت السياحية ودعم السياحة المستدامة

5 - تكلم عن دورك كمواطن للحفاظ على الآثار. عدم تناول الطعام والشراب بجانب الآثار ، عدم لمس القطع الأثرية ، عدم استخدام ضوء فلاش الكاميرا أثناء التصوير ، اتباع قواعد النظافة داخل المواقع الأثرية.

6 - ماذا تقول في الموقف التالي:-١- (أثناء مشاركتك في رحلة مدرسية لمعبد الأقصر شاهدت زميلك يحاول كتابة اسمه على أحد القطع الأثرية). اقول له لا تكتب على الآثار ولا تخدشها لأنها مصدر لجذب السياح يجب الحفاظ عليه ٢-(شخص يلقي بقايا الطعام في أرض المتحف) اقول له لا تلوث المتحف لأن ذلك مظهر غير حضاري

7 - صنف المناطق التالية إلى تراث طبيعي وتراث ثقافي:-(محمية وادي الحيتان (طبيعي) – معبد الأقصر (ثقافي)– مسجد عمرو بن العاص (ثقافي) – محمية سالوجا وغزال (طبيعي)– تمثال أبو الهول (ثقافي)

8 - ماذا يحدث إذا :- ارتفعت درجات الحرارة وزاد منسوب المياه في المناطق الأثرية بمصر. سوف تتعرض المناطق الأثرية للغرق ومع الوقت سوف تختفي هذه الآثار .

٨- ما النتائج المترتبة على ؟

1 - دعم اليونسكو لمناطق التراث العالمي . دعم السياحة في تلك المناطق مما يساعد على زيادة الدخل القومي

2 - بناء السد العالي شمال النوبة. غرق آثار النوبة مثل معبدا أبو سمبل ومعبد إيزيس في فيلة .

3 - تعدد أنواع السياحة في مصر. بسبب تعدد مناطق الجذب السياحي وتنوع التراث سواء كان تراثاً ثقافياً أو طبيعياً.

4 - استضافة مصر الكثير من المؤتمرات. جذب العديد من السياح إلى مصر

5 - قيام الدولة بتطوير مدينة القاهرة . أدى ذلك إلى حماية وصيانة المباني الأثرية والتاريخية فيها .

6 - تمثيل المرأة والشباب في مجلس النواب. تحقيق اها وتقدم الوطن

7 - الزواج المبكر بين سكان الريف. زيادة متوسط عدد أفراد الأسرة في الريف عن الحضر.

8 - تنوع أنماط السكان داخل مصر. تحقيق التكامل بين السكان وتبادل المنتجات وتحقيق التنمية في جميع المجالات الاقتصادية.

9 - اهتمام الدولة بالتراث الثقافي أدى ذلك إلى جذب المزيد من السياح.

10 - انتشار الأمية . أدى إلى انتشار الجهل والخرافات والتقليل من فرص الحصول على عمل والتأثير السلبي على برامج التنمية المستدامة.

11 - اختراع المصريون القدماء للكتابة الهيروغليفية . ساعدت على معرفة الحضارة المصرية القديمة.

12 - هجرة السكان من الريف إلى الحضر. ظهور العشوائيات

13 - قيام الدولة بعد سكانها كل عدة سنوات. بهدف تحديد الخدمات التي يحتاجها السكان في الحاضر والمستقبل

14 - اختراع الماكينات بعد الثورة الصناعية. أدى إلى تطور صناعة السيارات عبر الزمن.

15 - استخدام وسائل النقل المستدام. أدى إلى خفض معدلات تلوث الهواء وتوفير استخدام الوقود.

٩- صل من العمود [أ] ما يناسبه من العمود [ب]

(١)

1 - نستخدمه عند نقل البضائع سريعة التلف.	• فرعون (٤)
2 - ينشدها سكان الصعيد على الربابة	• النقل الجوي (١)
3 - أرخص وسائل النقل.	• البمبوطية (٥)
4 - قلعة صلاح الدين فوق جزيرة.	• السيرة الهلالية (٢)
5 - يرقصها سكان مدن القناة.	• النقل المائي (٣)

(٢).

(أ).	(ب)
1 - دخلت في حكمه السيارات لمصر.	• مصر للطيران (٥)
2 - يقابله منصب المحافظ حالياً.	• رأس محمد (٣)
3 - منطقة تراث طبيعي.	• العجلات الحربية (٤)
4 - عرفها المصريين عن الهكسوس.	• حاكم الإقليم (٢)
5 - إحدى مؤسسات بنك مصر	• الخديوي توفيق (١)

(٣)

(أ).	(ب)
٢- أرسل رحلات لبلاد فينيقيا.	• عباس بن فرناس (٣)
٣- تشير إلى اتجاه السير الاجباري	• العلامات التحذيرية (٤)
٤- قام بأول محاولة طيران	• الملك سنفرو (١)
٥- تحذر من المخاطر المحتملة على الطريق	• العلامات الإلزامية (٢)

١٠ اكتب ما تشير إليه كل عبارة من العبارات الآتية :-

1 - اجمالي الدخل الذي تحققه الدولة من الأنشطة الاقتصادية { الدخل القومي }
2 - عدم قدرة الفرد على تشغيل الأجهزة التكنولوجية { الأمية التكنولوجية }
3 - الأفكار والمشروعات التي تسعى الدولة لتحقيقها { الخطة العامة للدولة}
4 - تحديد الأموال اللازمة لتنفيذ الخطة العامة. { الموازنة العامة }
5 - تمثل السلطة القضائية. { المحاكم }
6 - خطر تتعرض له منطقة أو مينا. { تملح ، تآكل التربة}
7 - دير يقع عند سفح جبل سيناء. { دير سانت كاترين }
8 - يجب عدم استخدامه عند تصوير الآثار. { فلاش الكاميرا }
9 - منطقة تهدف الدولة لتحويلها لمتحف مفتوح. { أهرامات الجيزة}
10 - ثورة نتج عنها اختراع الماكينات. { الثورة الصناعية }
11 - أول وسيلة نقل مائي صنعها المصري القديم. { القوارب }
12 - أول دوله في العالم تنشئ السكك الحديدية. { المملكة المتحدة }
13 - مشروع يهدف لربط العين السخنة بمدينة العلمين الجديدة مروراً بالعاصمة الإدارية { القطار السريع }
14 - علامات دائرية لتنظيم المرور أو على شكل إنسان لتنظيم عبور المشاة { العلامات الضوئية }
15 - تولى عرش مصر بعد الملك سنفرو وصاحب الهرم الأكبر { الملك خوفو }

١١- اجب عما يلى :-

(أ) ما رأيك في اتجاه بعض الأسر لكثرة الإنجاب اعتقاداً منهم أن كثرة الأبناء سند للأسرة. من رأيي هذا اعتقاد خاطئ بل بالعكس لأن هؤلاء الأطفال بحاجة لرعاية وتعليم مما يحمل الأسرة تكاليف كبيرة كما أنه يؤدي إلى زيادة السكان بشكل كبير

(ب) حدد أهم أهداف المشروع القومي لتنمية الريف (٢٠١٤- ٢٠٣٠). ضبط الزيادة السكانية وتحسين حياة المواطنين.

(ت) وضح أهمية التراث في دعم الاقتصاد الوطني. لأن التراث يساعد على جذب السياح مما يساعد على زيادة الدخل القومي وبالتالي دعم الاقتصاد الوطني.

(ث) اذكر أحد جهود الدولة التي تهدف إلى الترويج للتراث المصري. ترميم المناطق الأثرية ودعم السياحة المستدامة واستخدام التكنولوجيا الحديثة في التسويق السياحي.

(ج) اذكر أهمية الكتابة الهيروغليفية قديماً وحديثاً. قديماً استخدمها المصريون القدماء في الأحداث والأخبار واهم إنجازاتهم بينما حديثاً ساعدت على معرفة الحضارة المصرية القديمة.

(ح) وضح كيف تؤثر الأمية على اقتصاد بلدنا. كلما زادت نسبة الأمية انتشر البطالة والفقر وانخفض اقتصاد بلدنا

(خ) في رأيك (اي المشكلات التالية أشد خطراً على المجتمع ؟ ولماذا؟ (الأمية – الفقر –البطالة)
من رأيي أن أكثر المشكلات خطراً هي الأمية لأن الأمية هي سبباً في حدوث مشكلة البطالة والفقر

(د) في رأيك ما أهمية وجود حكومة داخل الدولة. لأنها تقوم بوضع الخطة العامة للدولة مع رئيس الجمهورية كما تقوم بإعداد الموازنة العامة للدولة.

(ذ) ماذا كان سيحدث لو كان التراث الثقافي في مصر متشابهاً. لما أدى ذلك إلى تعدد أنواع السياحة في مصر وبالتالي قلة أعداد السياح.

(ر) حدد إلى أي نمط ينتمي سكان محافظتك. (على حسب محافظتك)

(ز) لو كنت من سكان جنوب سيناء مادورك تجاه محمية رأس محمد. (عدم تلويثها أو صيد الطيور أو الحيوانات منها والعمل على الدعاية للمحمية من خلال وسائل التواصل الاجتماعي

(س) ماذا يحدث لو ارتفعت درجات الحرارة وزاد منسوب المياه في المناطق الأثرية. سوف تتعرض لخطر الغرق وتآكل التربة والمباني.

(ش) ما العلاقة بين السياحة والدخل القومي . حيث أن السياحة تساعد على زيادة الدخل القومي

(ص) ماذا تقول في المواقف التالية

- شخص يلقي بقايا الطعام في المتحف المصري. لا تلقي الطعام في المتحف لأنه سلوك غير حضاري ويضر بالسياحة
- شخص يساعد رجل كبير السن في عبور الطريق. أقول له بأنه شخص مهذب ومتعاون
- اطفال يقذفون سائق القطار بالحجارة. اقول لهم بأن ذلك سلوك سيئ لأنه يؤذي قائد القطار والركاب.
- طفل يعبر الطريق وإشارة المرور حمراء. . أقول له احسنت لأنه يلتزم بآداب المرور فهو بذلك يحافظ على حياته وحياة الآخرين.

ما رأيك في مشروع المونوريل المعلق. مشروع رائع لأنه سوف يساعد على سهولة انتقال الأفراد وتخفيف الازدحام

١٢- الخرائط والصور:- أمامك خرائط صماء لمصر وضح مدلول الأرقام عليها:-

(أ)

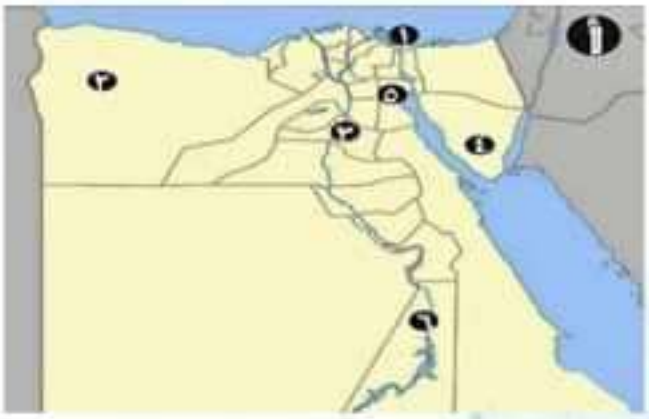

1 - محافظة حضرية بورسعيد
2 - محافظة صحراوية مرسى مطروح
3 - ثاني محافظة من حيث نسبة الأمية بني سويف
4 - أحد أهم الأديرة في مصر دير سانت كاترين
5 - محافظة تشتهر برقصة البمبوطية السويس
6 - محافظة بها متحف النوبة أسوان

(ب)

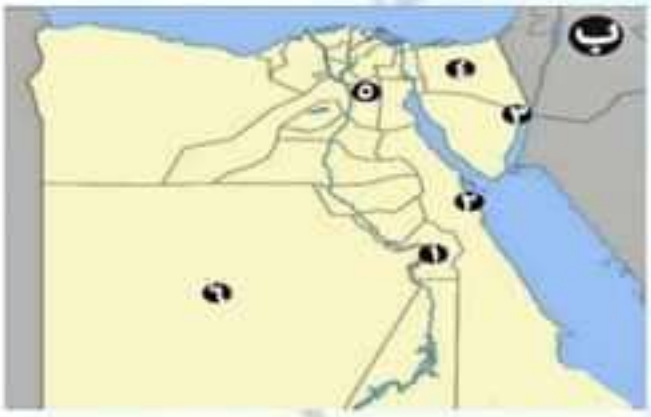

1 - محافظة بها متحف السيرة الهلالية قنا
2 - مدينة تشتهر بالسياحة الترفيهية الغردقة
3 - مدينة على خليج العقبة طابا
4 - محافظة مشهورة بسباقات الهجن شمال سيناء
5 - محافظة بها محمية الغابة المتحجرة القاهرة
6 - أحد أنماط السكان في مصر البدو

(ج)

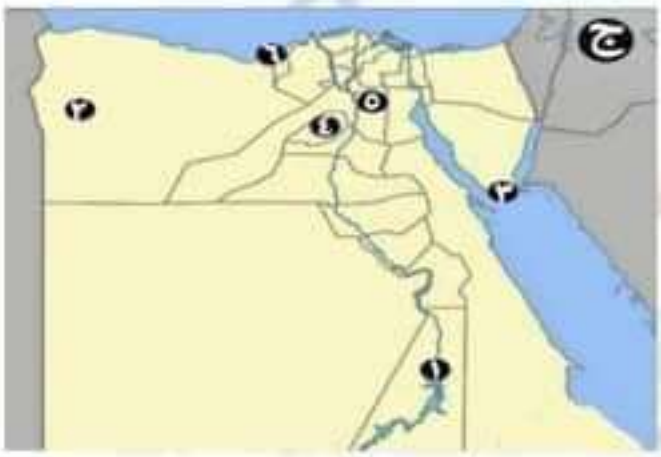

1 - معابد أنقذها اليونسكو من الغرق ابو سمبل وايزيس
2 - واحة تشتهر بعيد التمور والزيتون واحة سيوة
3 - محمية تراث طبيعي رأس محمد
4 - محافظة بها هياكل حيتان وأسماك الفيوم
5 - اكبر المحافظات سكاناً القاهرة
6 - مدينة تشتهر بالسياحة الترفيهية الإسكندرية

(د)

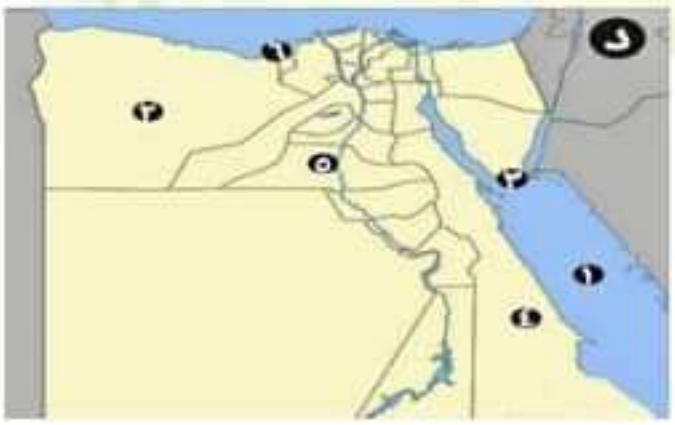

1 - مسطح مائي البحر الأحمر
2 - محافظة صحراوية مرسى مطروح
3 - مدينة يطلق عليها مدينة السلام شرم الشيخ
4 - محافظة تنخفض بها نسبة الأمية البحر الأحمر
5 - أعلى محافظات مصر من حيث نسبة الأمية المنيا
6 - مدينة بها مكتبة تحتوي على كتب نادرة الإسكندرية

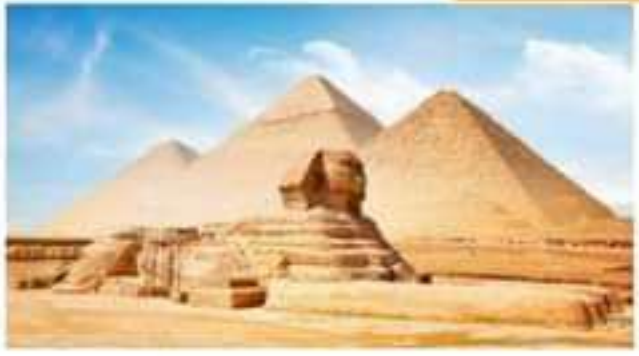

(هـ) أمامك صورة توضح أهرامات الجيزة

1 -زيارتك لهذا الأثر يعتبر سياحة ثقافية

2 -تسعى الدولة لجعلها متحفاً مفتوحاً

3 -الهدف من هذا المشروع استرجاع الصورة التاريخية للمنطقة

(و)

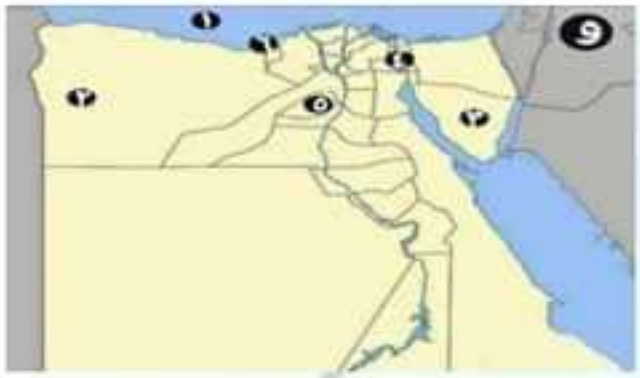

1 - مسطح مائي البحر المتوسط

2 - واحة تشتهر باللغة الأمازيغية

3 - محافظة تتميز بسطحها الجبلي جنوب سيناء

4 - أهم ممر ملاحي قناة السويس

5 - محافظة بها محمية وادي الريان الفيوم

6 - محافظة حضرية الإسكندرية

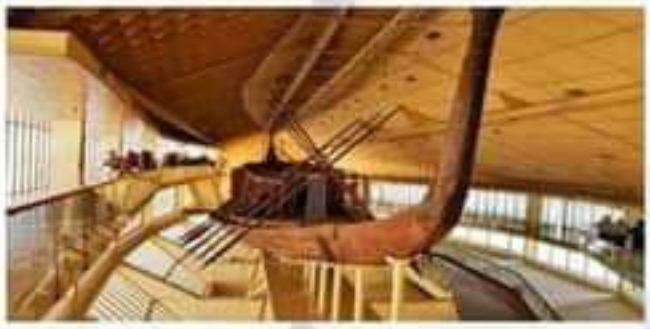

1 - (ل) أمامك صورة لمركب الشمس

١. صاحب هذا المركب هو الملك خوفو

٢. تم نقل هذا المركب إلى المتحف المصري الكبير.

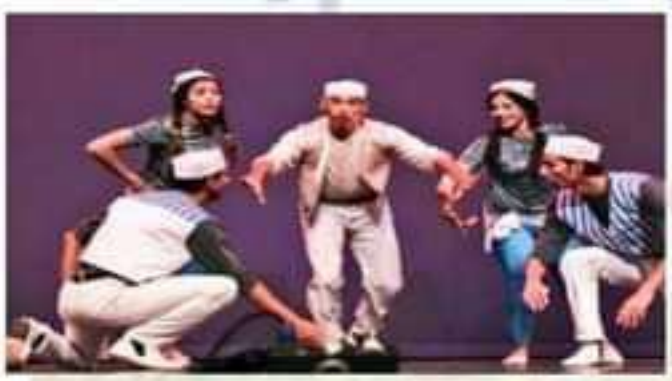

(م) أمامك صورة لرقصة مشهورة وهي رقصة البمبوطية وتشتهر بها محافظة بورسعيد و الإسماعيلية و السويس التي تسمى مدن القناة ويرقصون هذه الرقصة على أنغام آلة السمسمية

انتهت الأسئلة

اللهم اجعل هذا العمل خالصا لوجهك الكريم

برجاء الدعوة لصاحب العمل

أ/ أماني السيد حامد حسونة

باحثة ماجستير في التاريخ الإسلامي

إعداد
أماني السيد حسونة